Escribe el valor en centavos de cada conjunto.

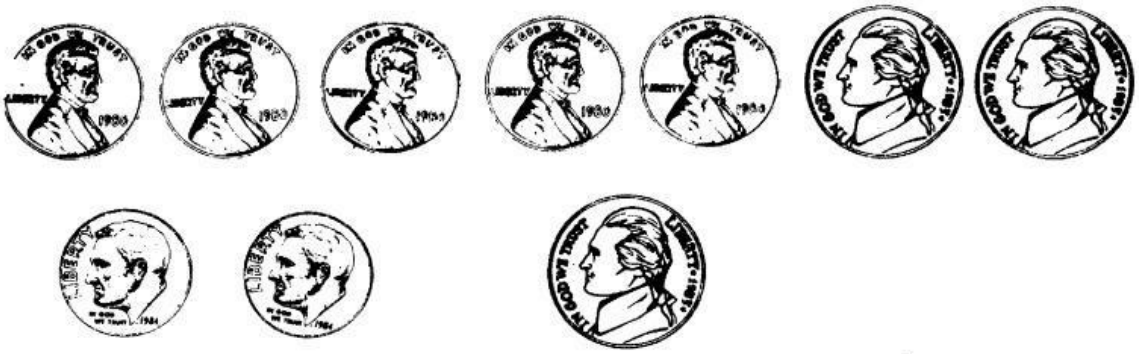

_____ centavos

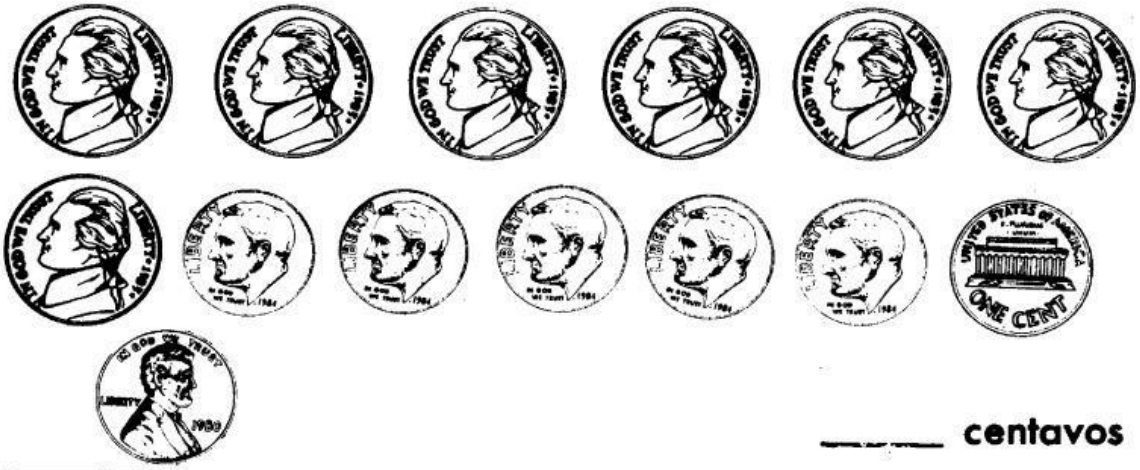

_____ centavos

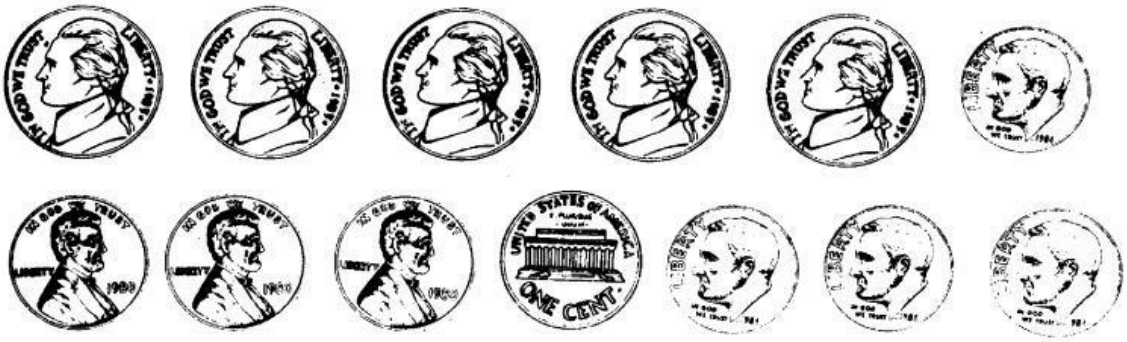

_____ centavos

LIVEWORKSHEETS

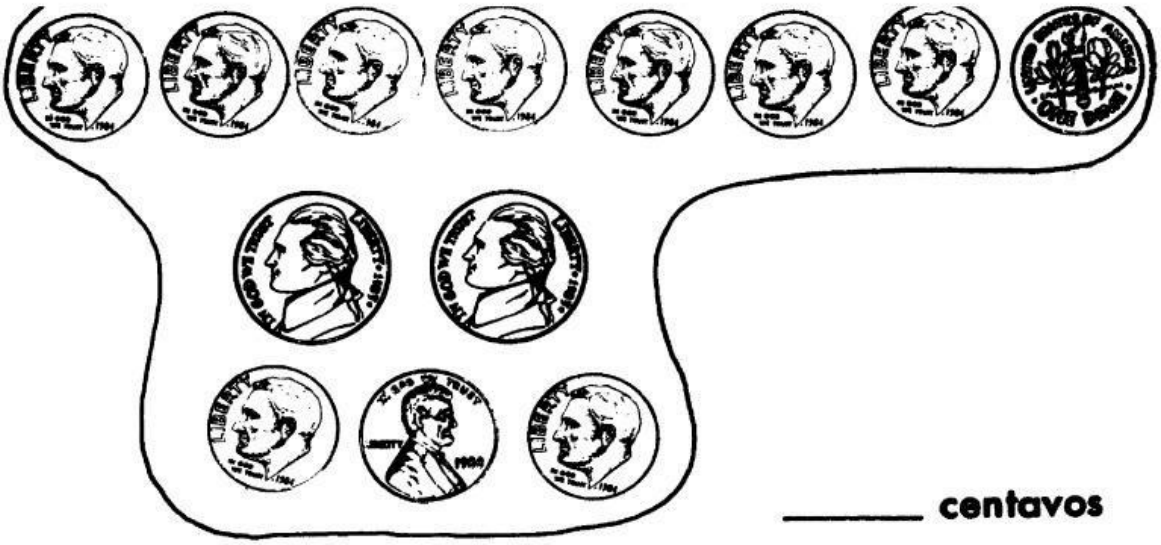

_____ centavos

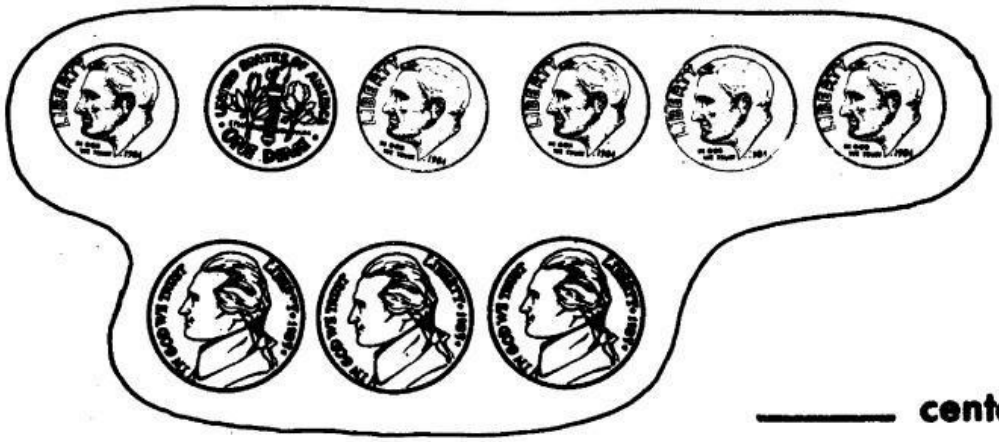

_____ centavos

LIVEWORKSHEETS

Haz un cerco al conjunto de monedas que representa la moneda de la izquierda.

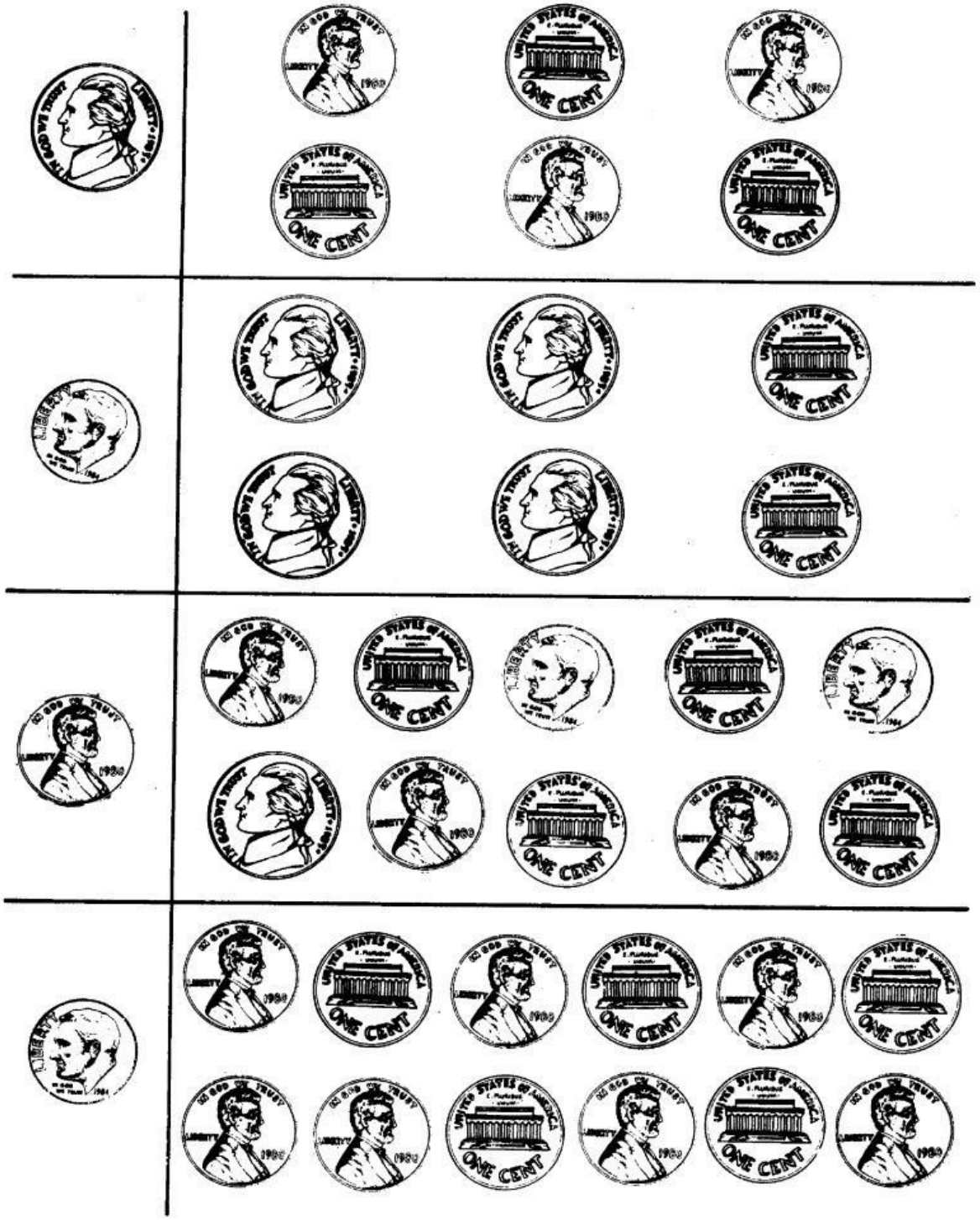

LIVEWORKSHEETS

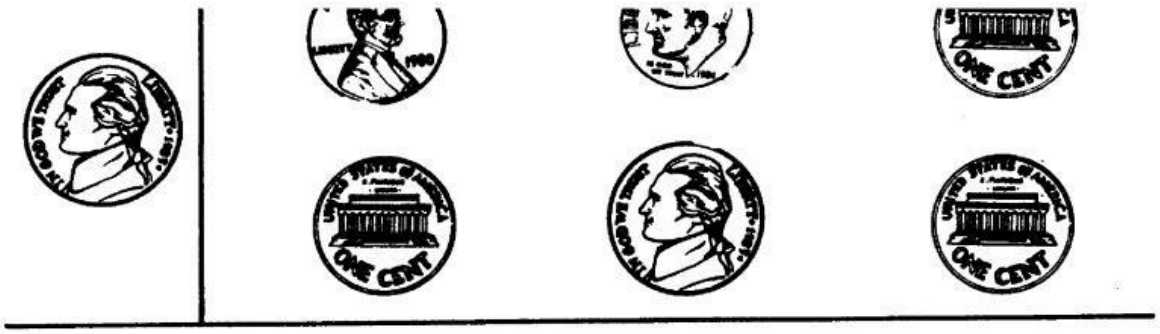

Créditos a quien corresponda: Departamento de Educación de Puerto RIco

LIVEWORKSHEETS