VAMOS FAZER AS DIVISÕES

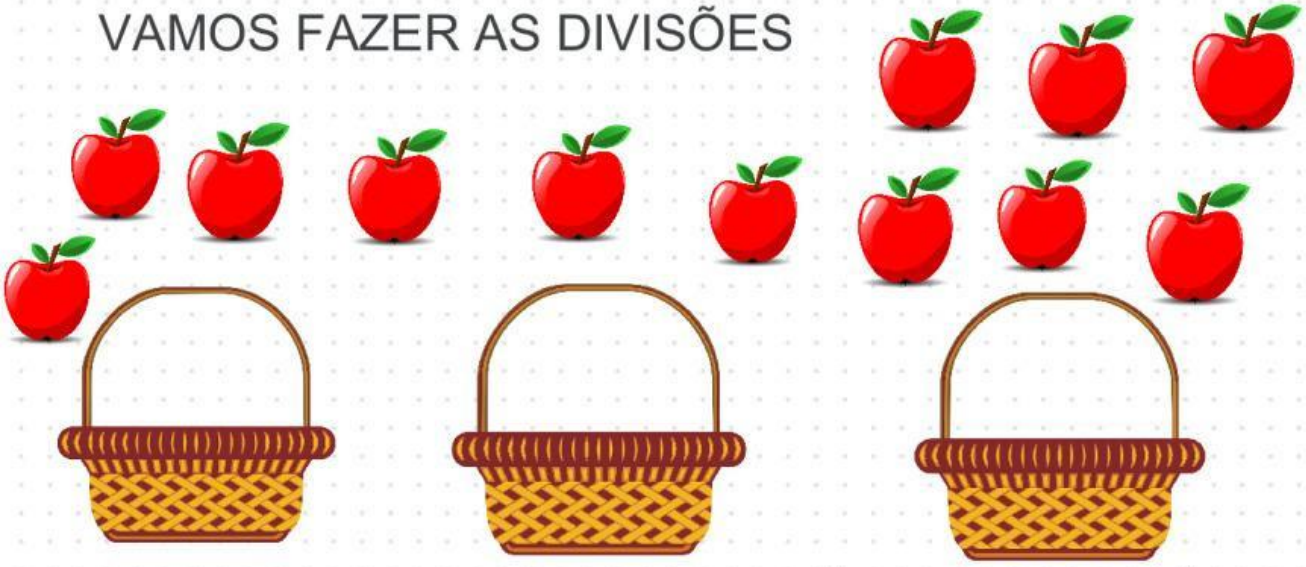

12 MAÇÃS DIVIDIDAS EM 4 CESTAS É:

SE NÃO SOBRARAM MAÇÃS ESSA DIVISÃO É EXATA OU NÃO EXATA?

LIVEWORKSHEETS

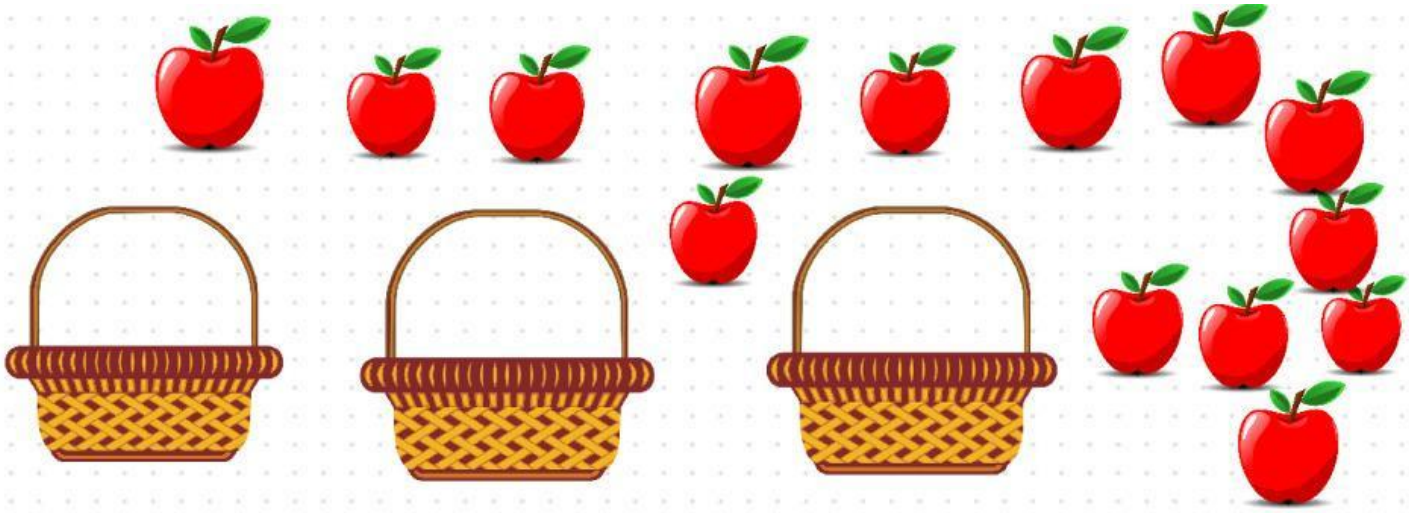

14 DIVIDIDO POR 3 É IGUAL A

14 : 3 =

O RESTO DESSA DIVISÃO É

ESSA DIVISÃO É EXATA OU NÃO EXATA?

LIVEWORKSHEETS

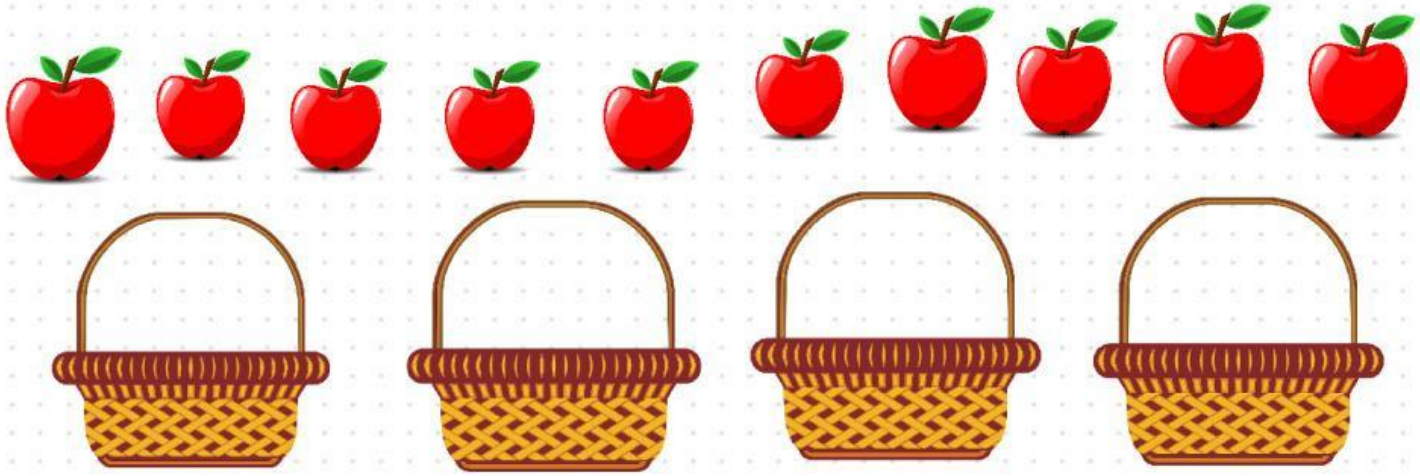

QUANTAS MAÇÃS FICARAM EM CADA CESTA?

QUANTAS MAÇÃS SOBRARAM?

10 : 4 =

ESSA DIVISÃO É EXATA OU NÃO EXATA?

LIVEWORKSHEETS

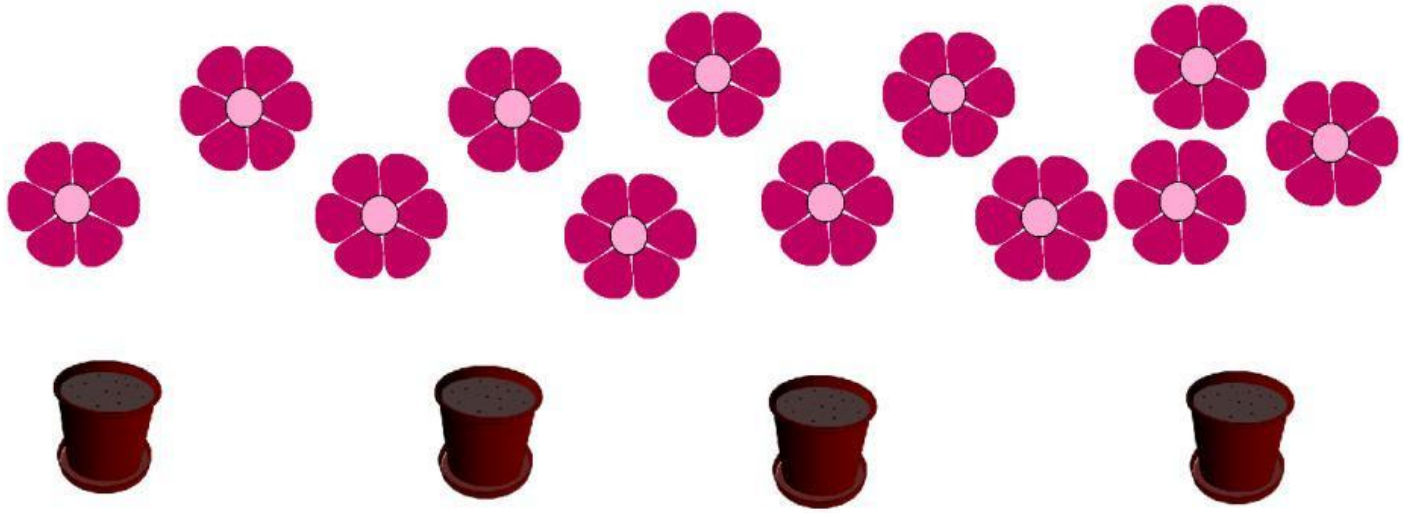

QUANTAS FLORES CADA VASO RECEBEU?

12 : 4 =

SOBRARAM FLORES?

ESSA DIVISÃO É EXATA OU NÃO EXATA?

LIVEWORKSHEETS

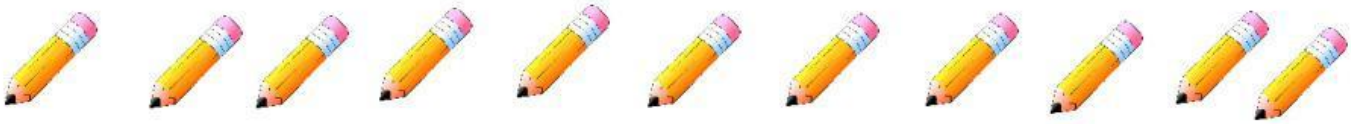

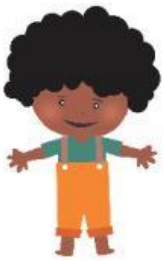

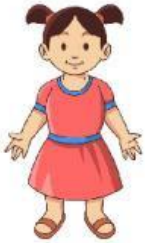

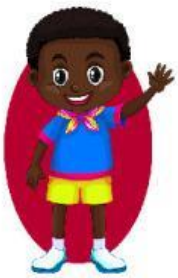

11 lápis divididos entre 3 crianças, quantos lápis cada uma recebeu?

Sobraram lápis? Quantos?

11 : 3 =

Essa divisão é exata ou não exata?

LIVEWORKSHEETS

LIVEWORKSHEETS