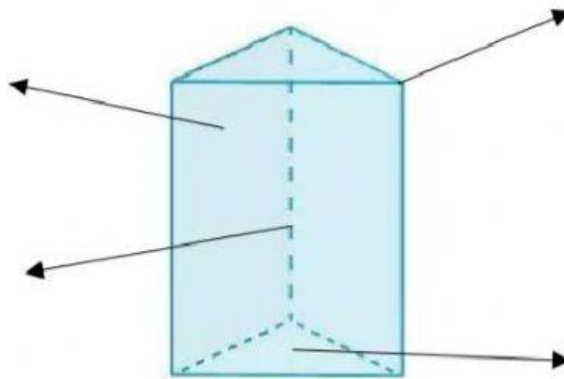
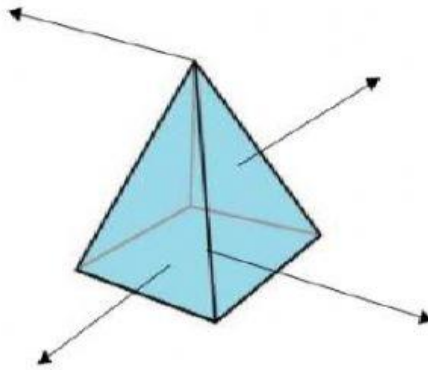
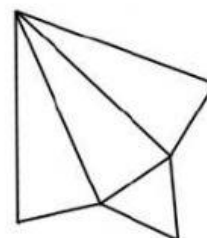
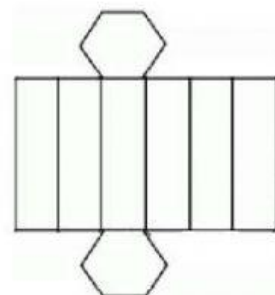
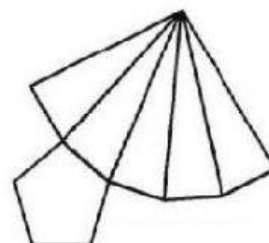
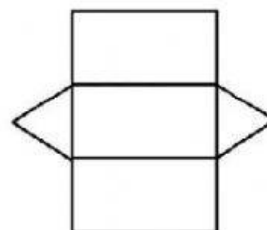
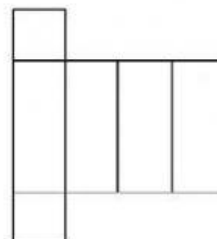
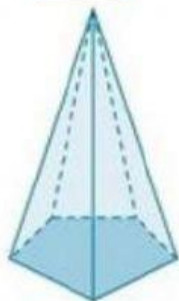

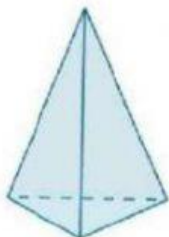


INDICACIONES: Identifica y escribe las partes que conforman los elementos de los prismas y pirámides.

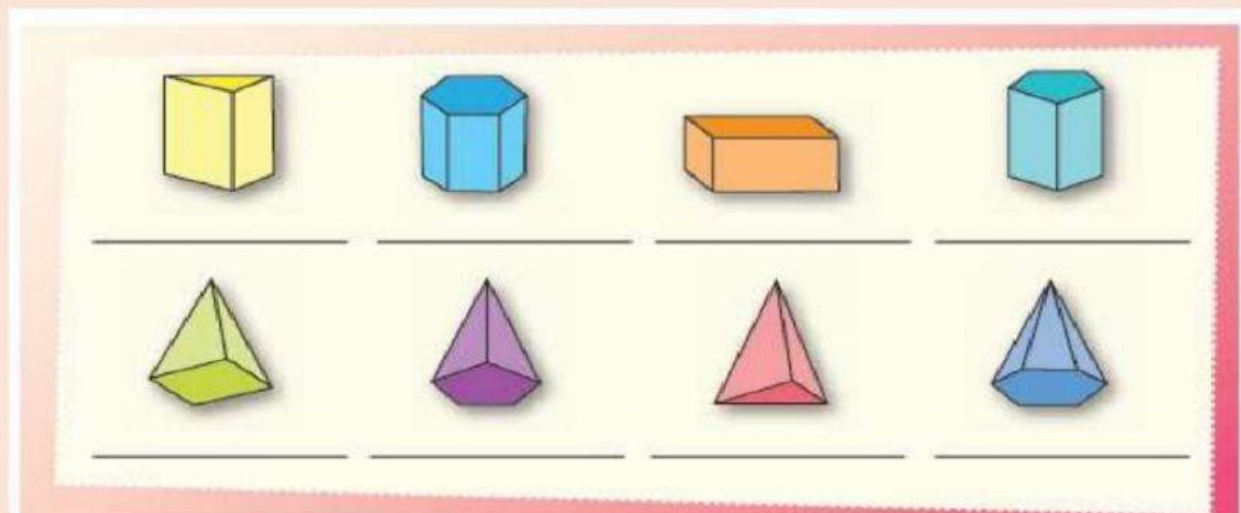


1. Une cada desarrollo con el poliedro que corresponde.



*Consigna*

1.- Escribe el nombre del cuerpo geométrico



2.- Anota los datos que hacen falta en la siguiente tabla.

Cuerpo geométrico	Polígono de la base	Número de caras laterales	Aristas	Vértices
Prisma triangular				6
Pirámide cuadrangular			8	
Prisma _____	Rectángulo			
Pirámide _____		6		
Prisma hexagonal				
Pirámide _____	Pentágono			
Prisma _____		5		
Pirámide _____			6	