5. Tariklah nama yang sesuai dengan gambar bangun datar dibawah ini?

GAMBAR BANGUN DATAR	NAMA BANGUN DATAR	
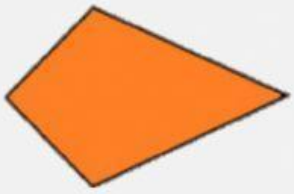		SEGITIGA
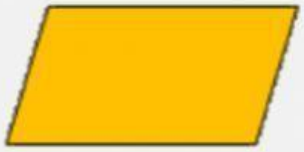		LAYANG-LAYANG
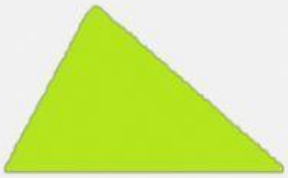		PERSEGI
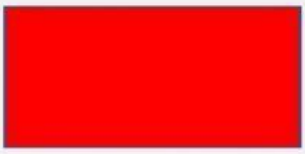		TRAPESIUM
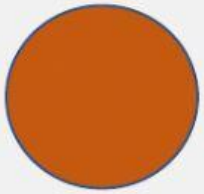		PERSEGI PANJANG
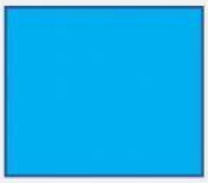		JAJAR GENJANG

LIVEWORKSHEETS