Nombre

Curso:

Resuelve las siguientes sumas:

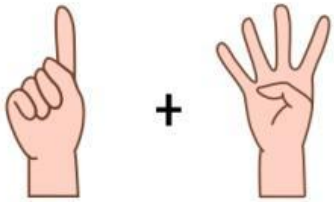

1 + 4 =

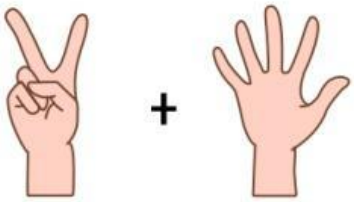

2 + 5 =

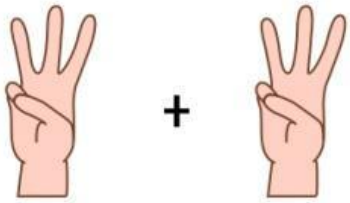

3 + 3 =

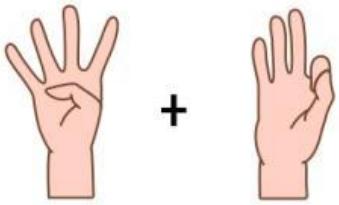

4 + 3 =

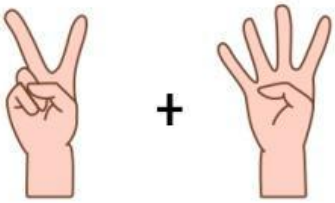

2 + 4 =

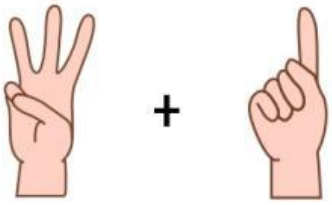

3 + 1 =

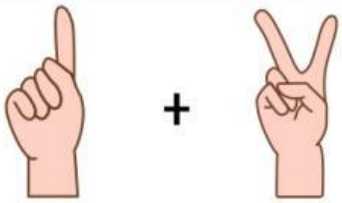

1 + 2 =

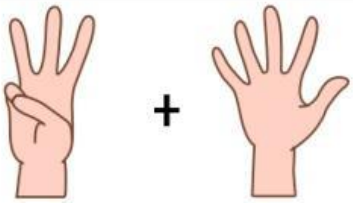

3 + 5 =

LIVEWORKSHEETS