LKPD

Tema : Panca Indra Manusia

Nama:

Kelas:

kelompok:

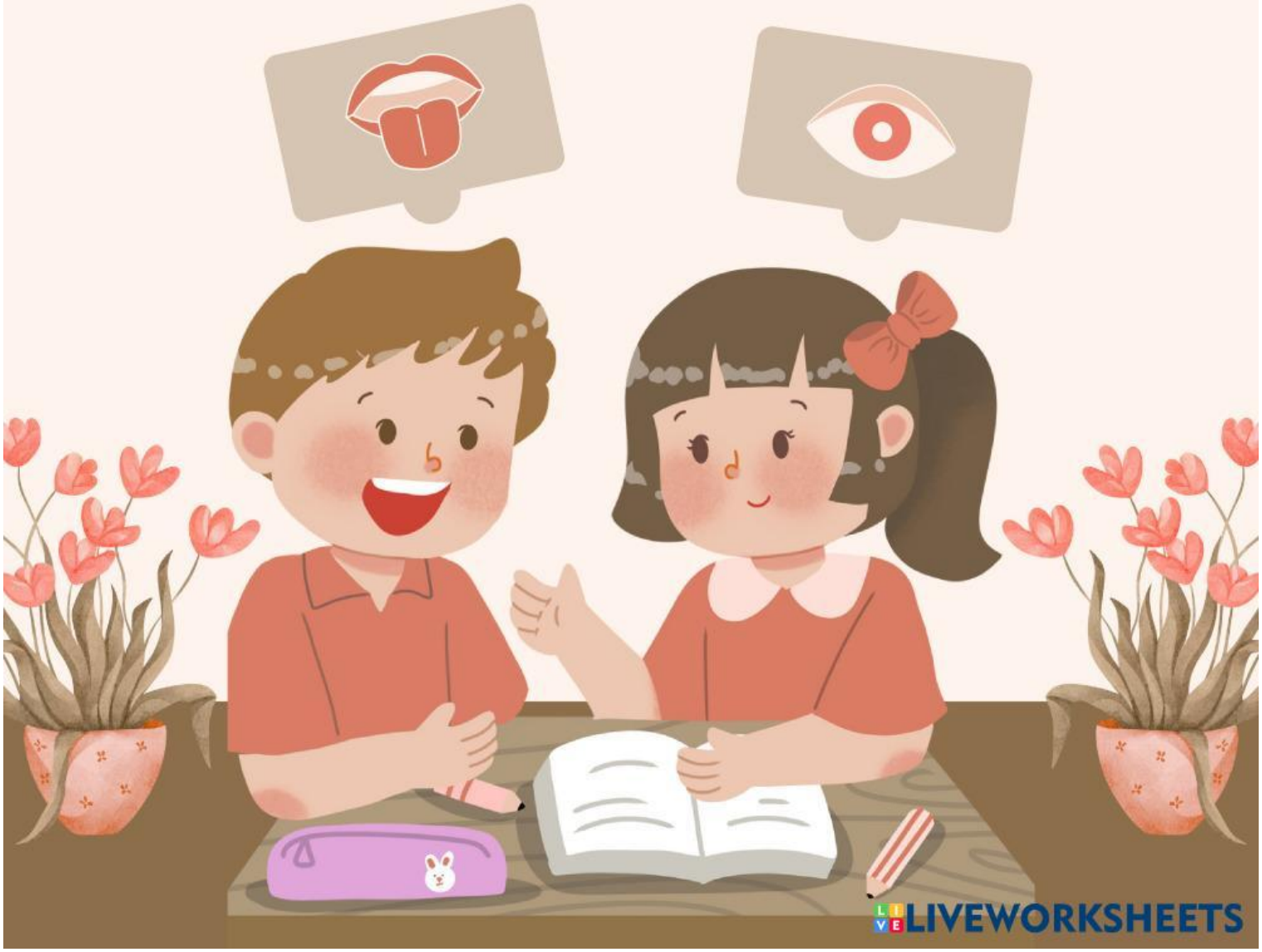

LIVEWORKSHEETS

Lihatlah Video Berikut!

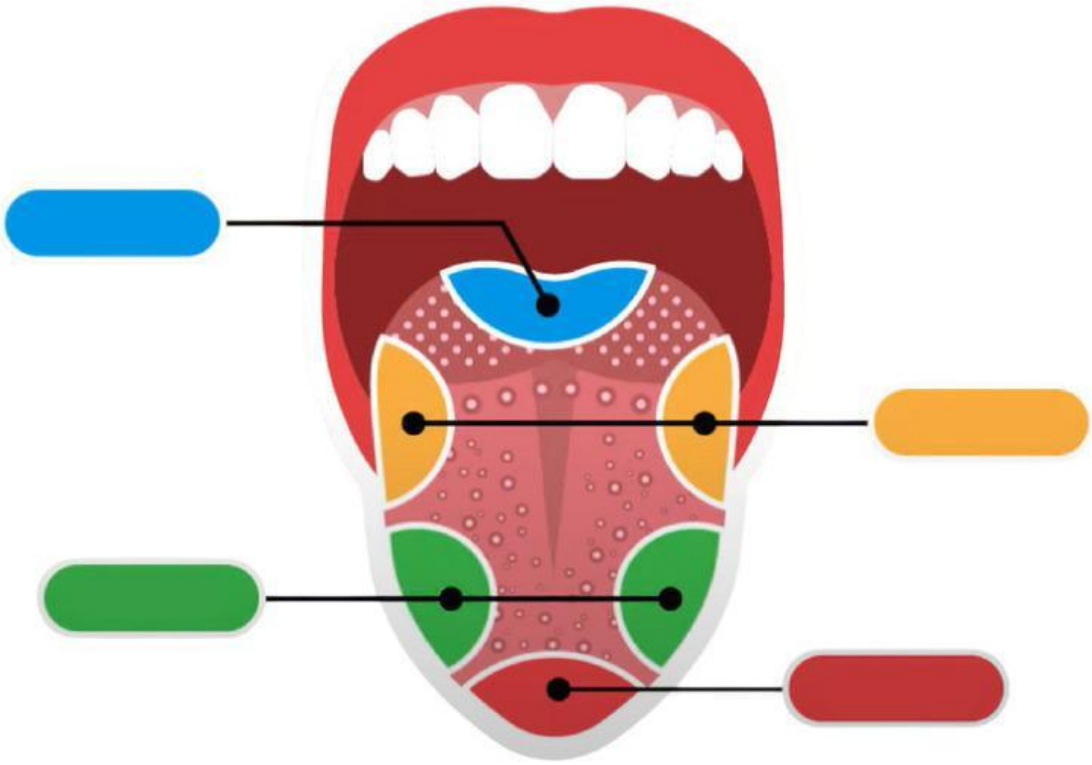

Memahami Fungsi Bagian Lidah

Jawablah pertanyaan berikut berdasarkan video yang telah kalian lihat!

LIVEWORKSHEETS

Memahami Fungsi Bagian Telinga

Jawablah pertanyaan berikut berdasarkan video yang telah kalian lihat!

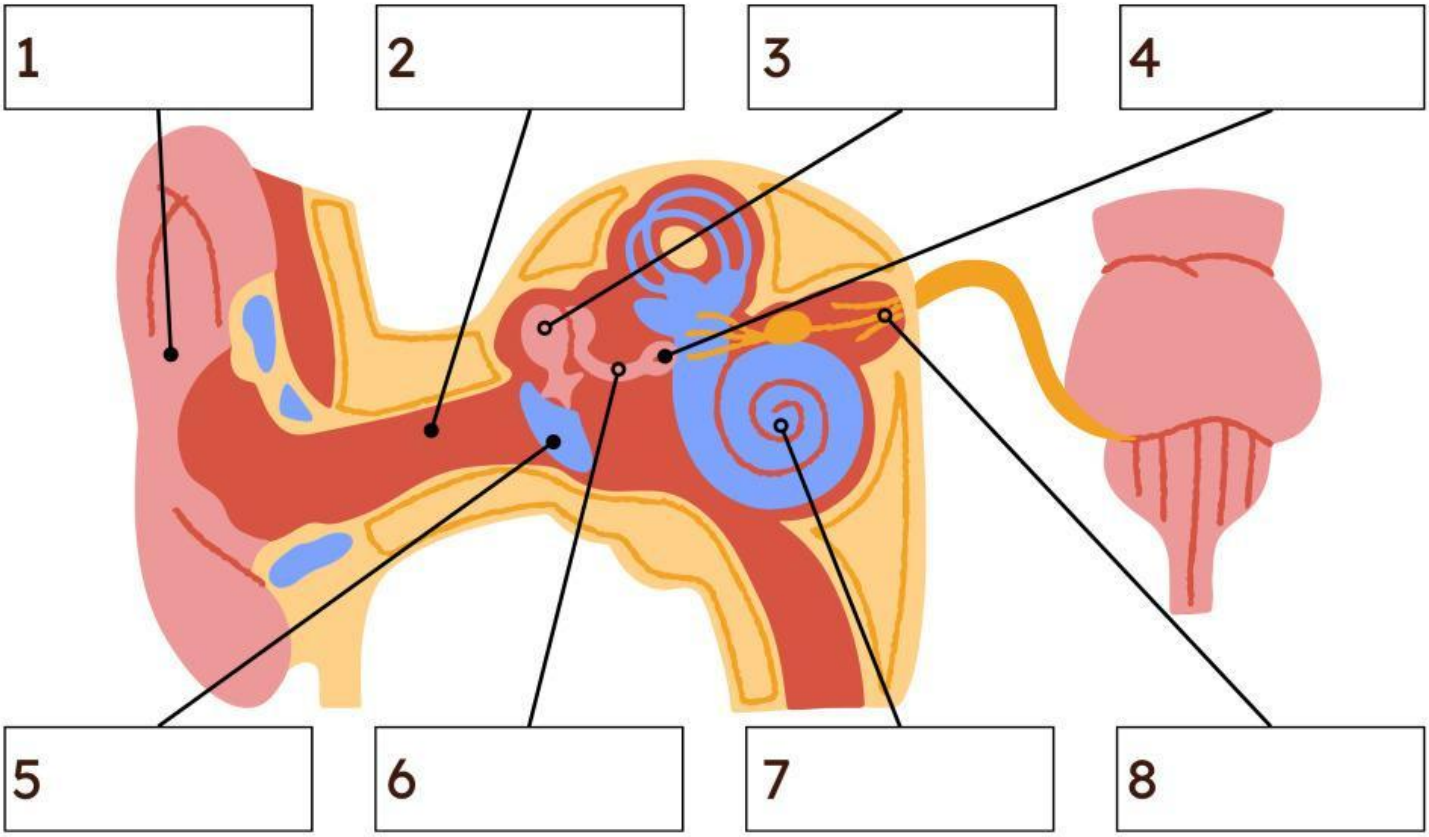

PASANGKANLAH FUNGSI-FUNGSI BAGIAN TELINGA BERIKUT BERDASARKAN GAMBAR DI ATAS!

- [ ] Membran tipis yang bergetar ketika mendengar suara
- [ ] Berfungsi mengirimkan sinyal pendengaran ke otak
- [ ] Organ yang berbentuk seperti rumah siput, dengan fungsi mengubah suara menjadi sinyal yang dikirim ke otak
- [ ] Saluran yang membawa gelombang suara dari daun telinga ke gendang telinga.
- [ ] Menangkap suara dari luar dan mengarahkannya ke saluran telinga

LIVEWORKSHEETS

Memahami Fungsi Bagian Mata

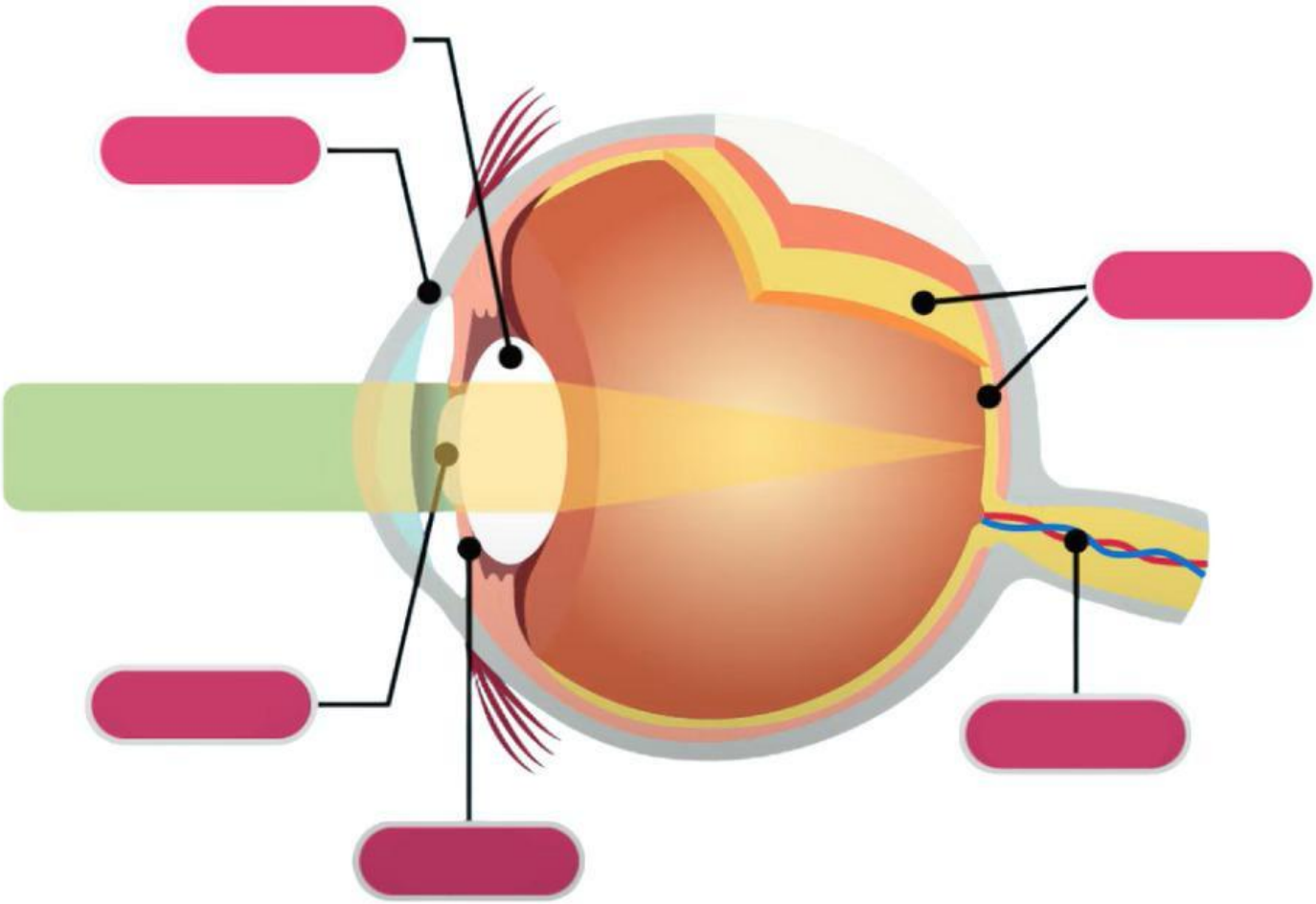

PASANGKANLAH FUNGSI DAN BAGIAN MATA BERIKUT

IRIS	Mencegah mata kering dan Iritasi
BULU MATA	Mengatur cahaya agar tepat jatuh di retina
KELENJAR AIR MATA	Melindungi mata dari debu
LENSA	Mengontrol cahaya yang masuk ke dalam mata

LIVEWORKSHEETS

Memahami Fungsi Bagian Hidung dan Kulit

URUTKANLAH PROSES PENCIUMAN BAU MELALUI HIDUNG!

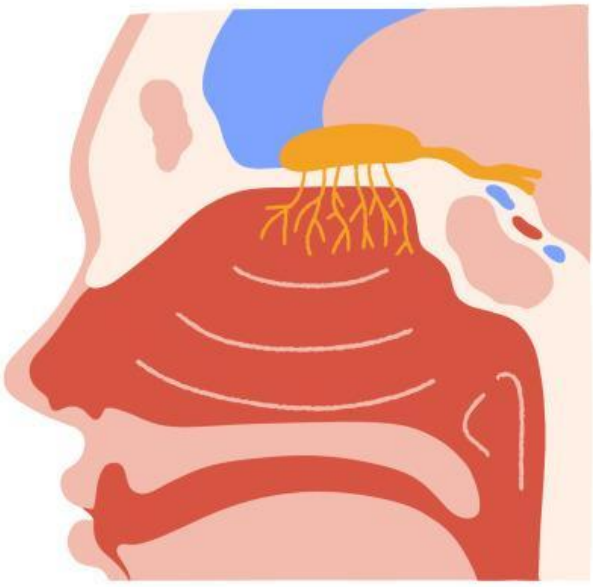

- [ ] Bau mengenai saraf yang berada di langit-langit hidung
- [ ] Rangsangan bau dikirim ke otak melalui saraf
- [ ] Bau masuk melalui lubang hidung

TENTUKANLAH BAGIAN-BAGIAN DARI KULIT BERDASARKAN VIDEO YANG TELAH KALIAN LIHAT

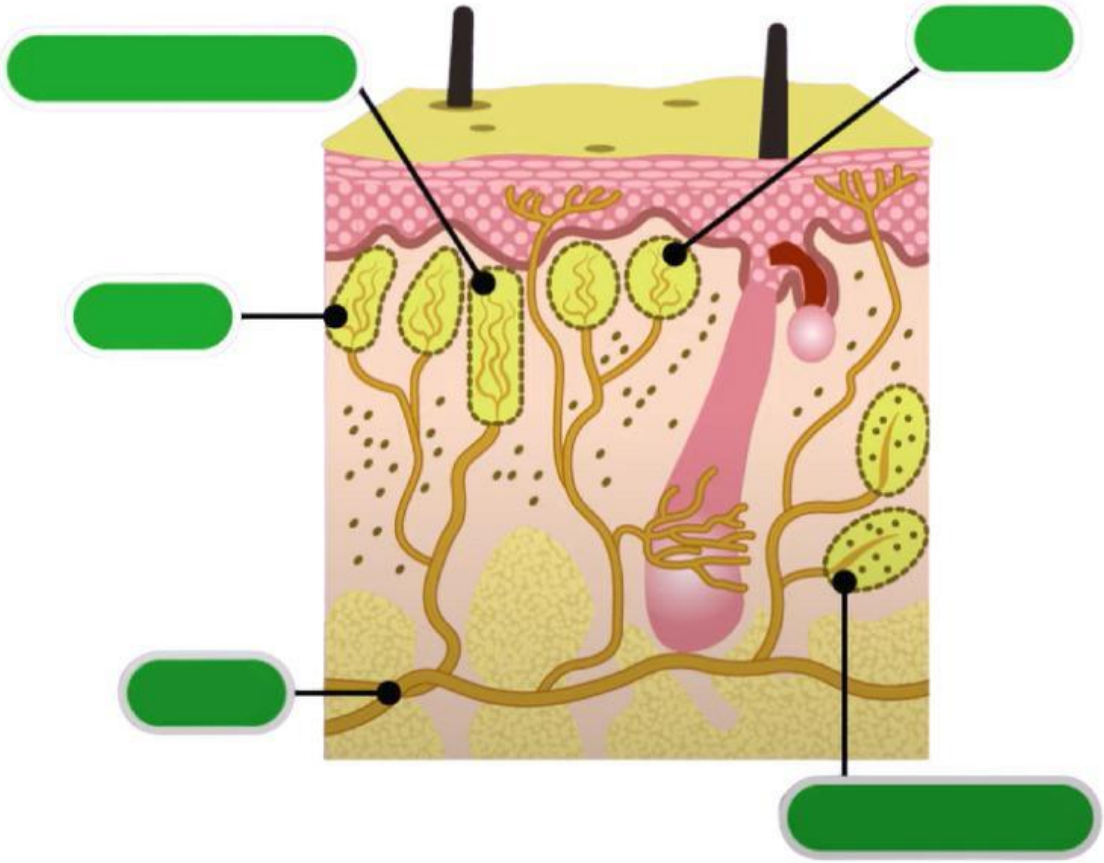

LIVEWORKSHEETS