Nama : Kelas :

MENGGAMBAR BANGUN BALOK

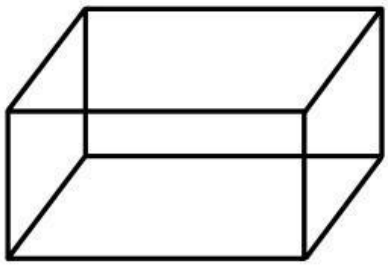

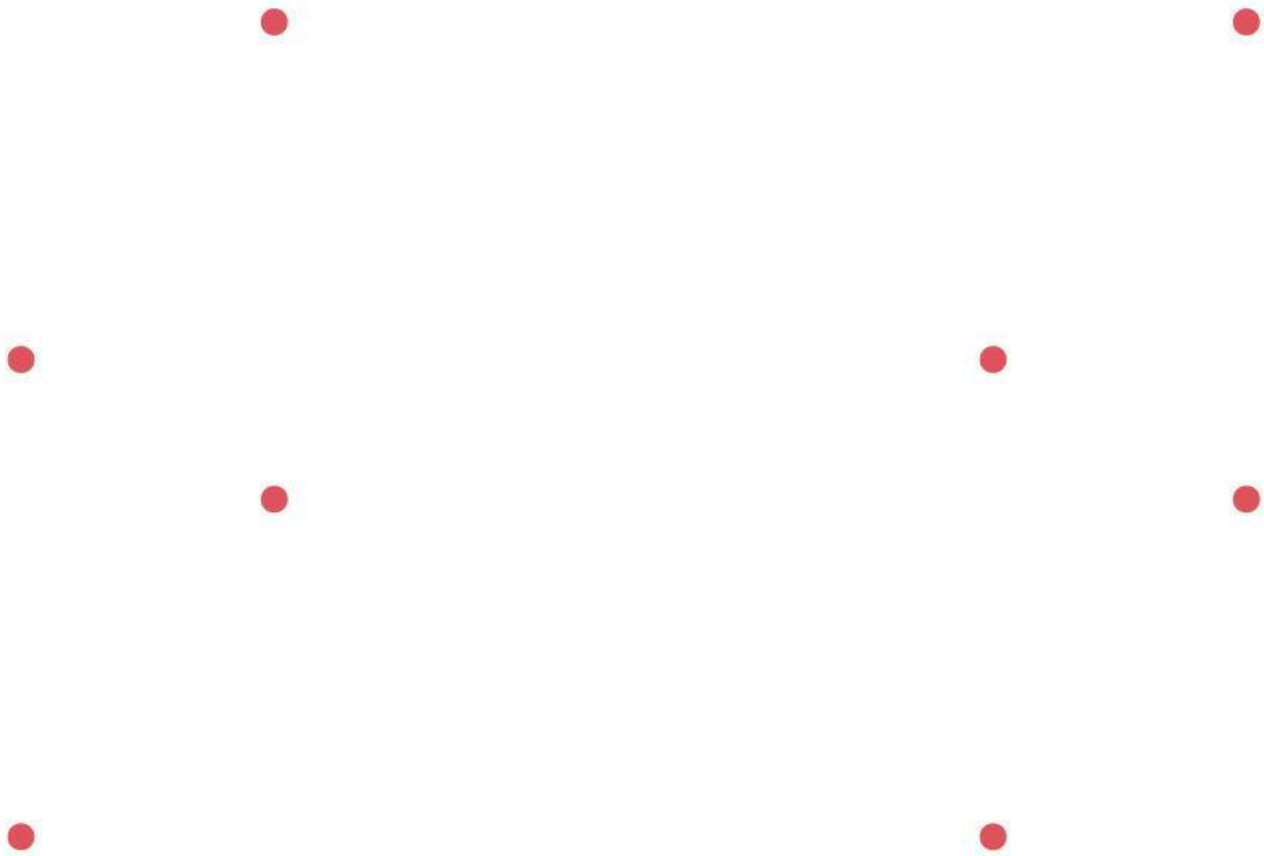

Sambungkanlah titik-titik di bawah ini menggunakan penggaris untuk membentuk sebuah bangun ruang balok!

Balok

LIVEWORKSHEETS

Nama : Kelas :

MENGENAL BALOK

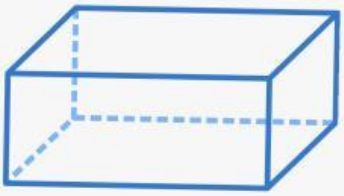

Perhatikan gambar berikut!

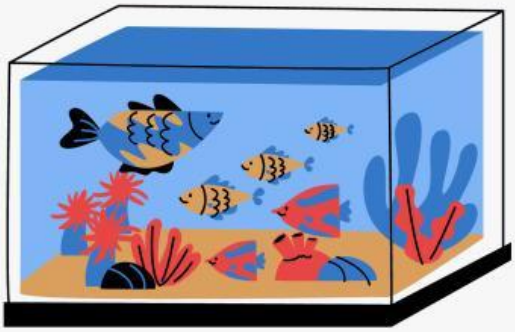

Apa bentuk dari gambar di samping?

- [ ] Kubus
- [ ] Balok
- [ ] Tabung

Tuliskan ciri-ciri balok yang kamu ketahui!

Tuliskan contoh-contoh benda berbentuk balok!

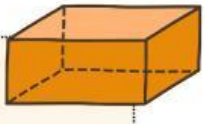

Gambarlah bentuk sebuah balok dengan rapi!

LIVEWORKSHEETS

Jaring–Jaring Balok

Nama : _____ Kelas : _____

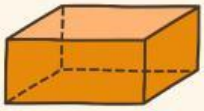

Balok adalah bangun ruang tiga dimensi yang memiliki enam sisi, dua belas rusuk, dan delapan titik sudut.

Gunting dan lipatlah jaring-jaring balok dengan baik !

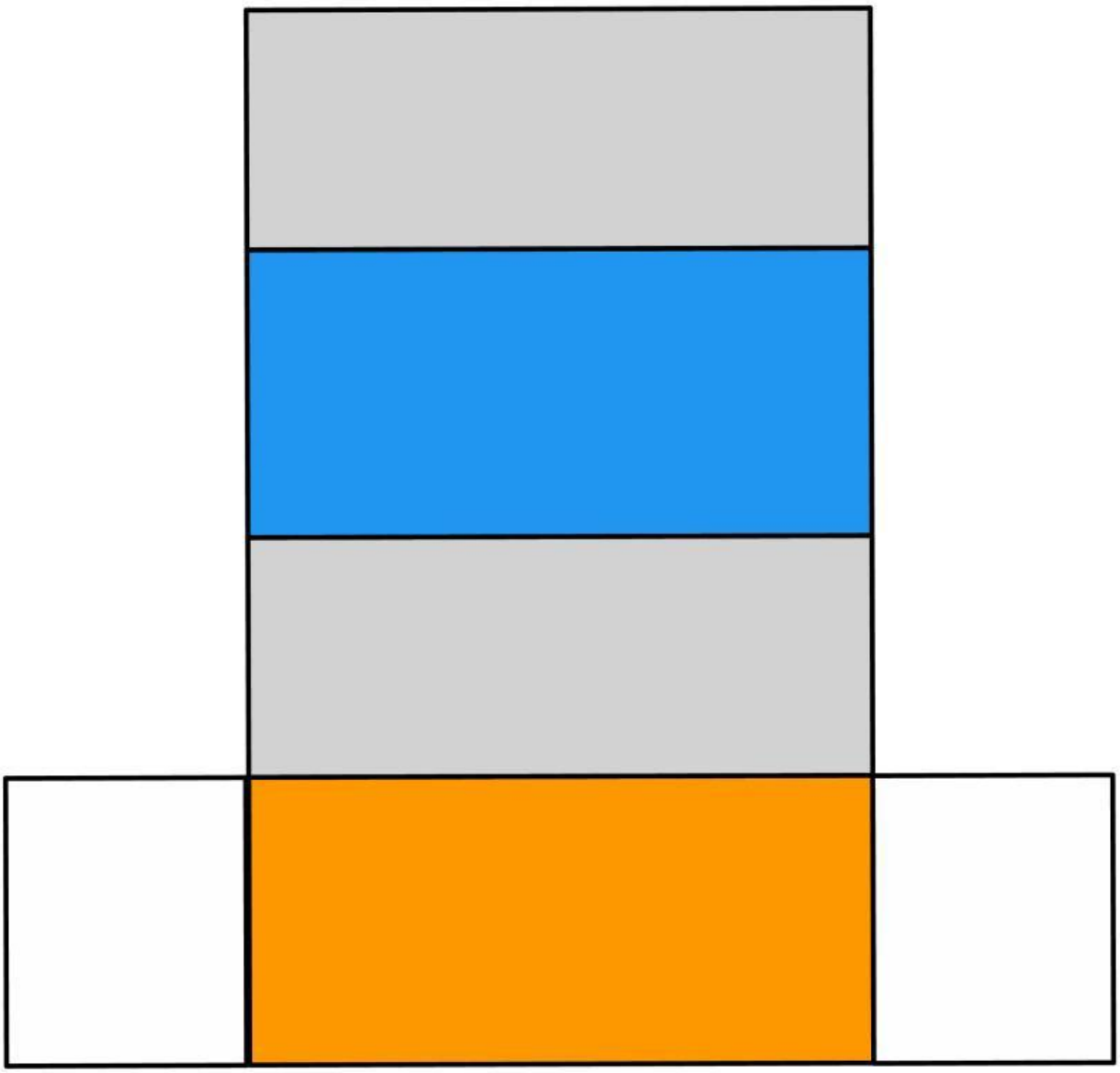

LIVEWORKSHEETS

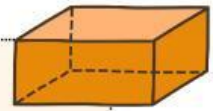

Jaring–Jaring Balok

Nama : _____ Kelas : _____

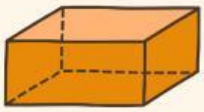

Balok adalah bangun ruang tiga dimensi yang memiliki enam sisi, dua belas rusuk, dan delapan titik sudut.

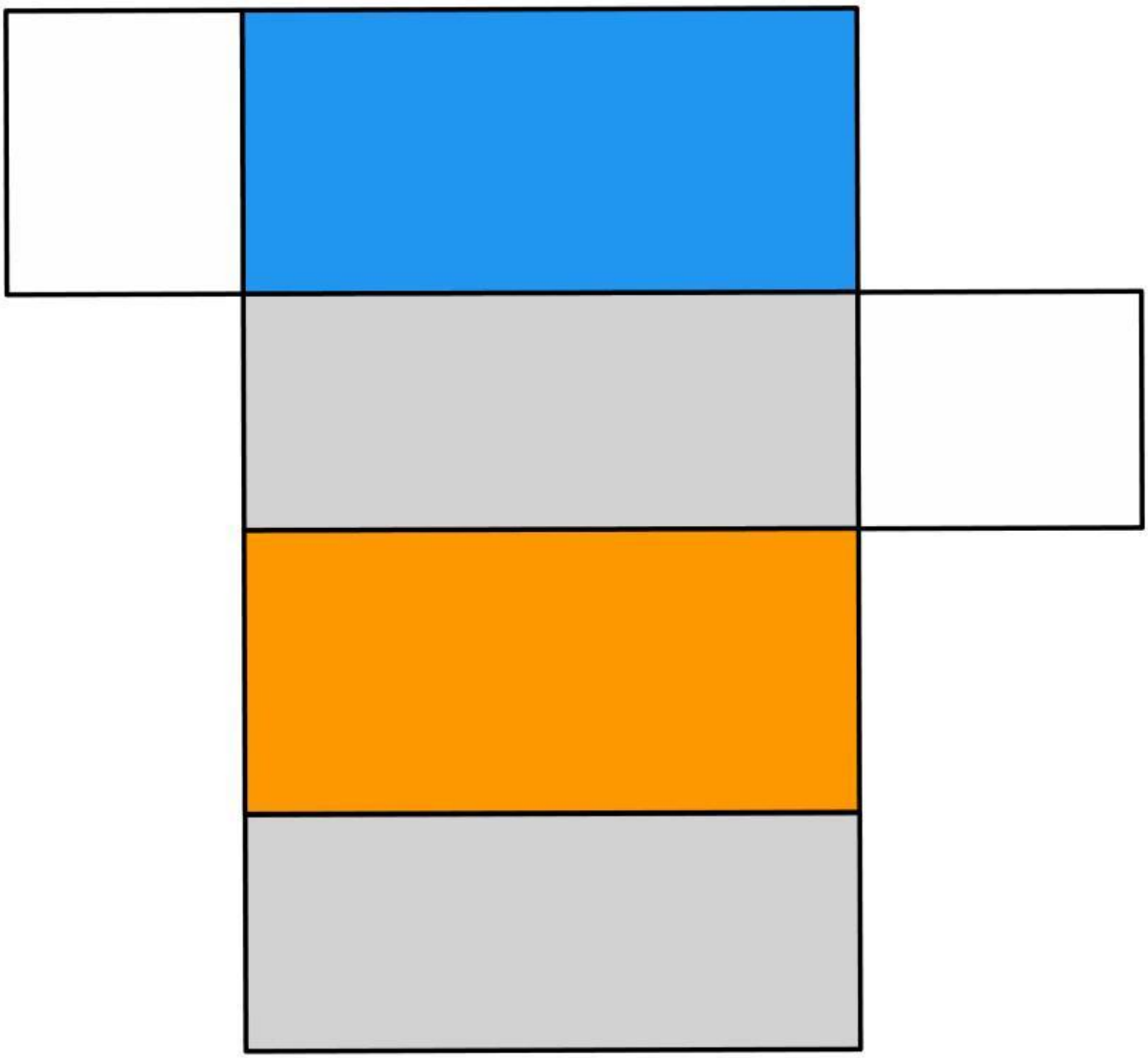

Gunting dan lipatlah jaring-jaring balok dengan baik !

LIVEWORKSHEETS