ACTIVIDAD EN CLASE

1.- Escribe la fracción correcta de cada imagen.

a.

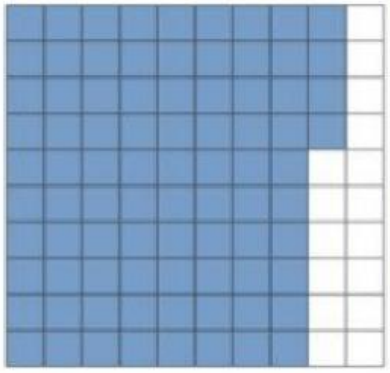

b.

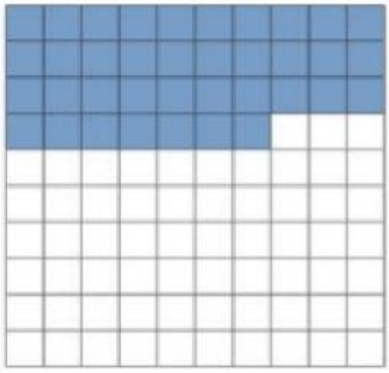

c.

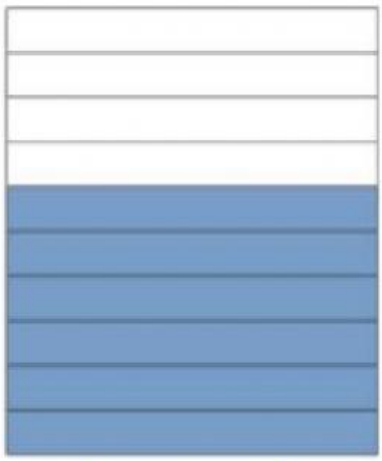

d.

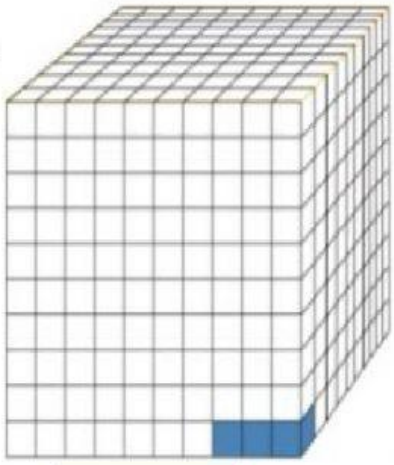

LIVEWORKSHEETS

2.- Escribe en números las fracciones de cada gráfico que están coloreadas.

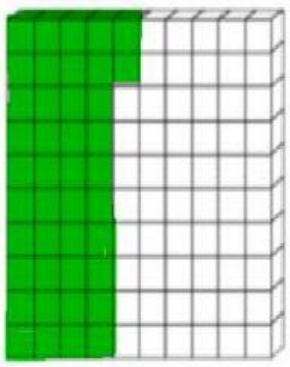

b.

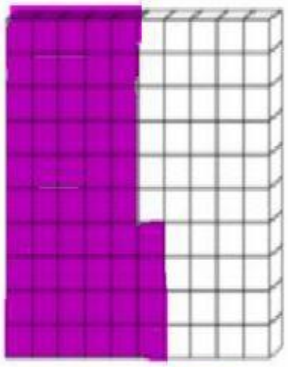

c.

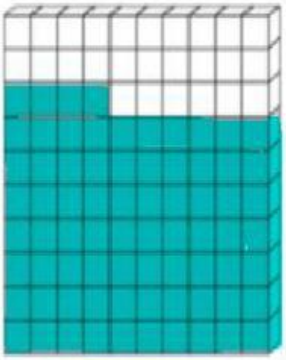

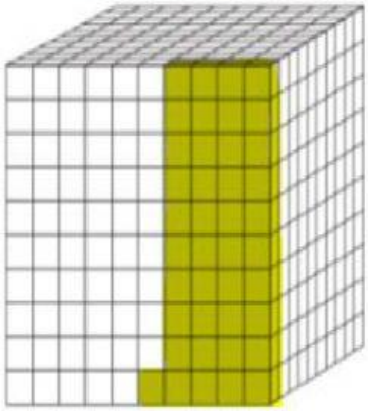

e.

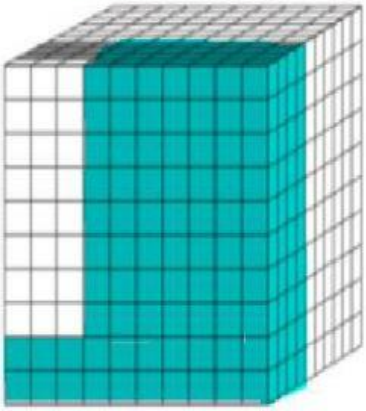

f.

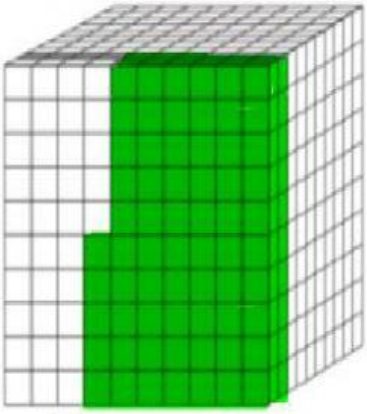

LIVEWORKSHEETS