Completa esta secuencia de 2 en 2

2	4	6	8	10

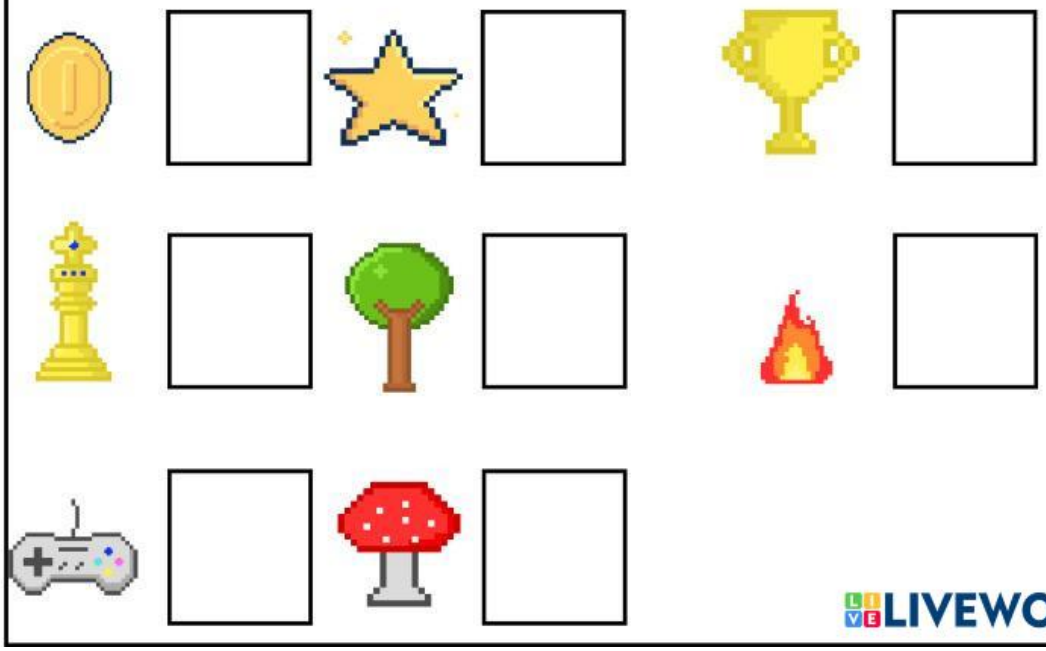

¿Qué números tapan los dibujos?

LIVEWORKSHEETS