Tên: _____ Lớp: 1.4

Phiếu bài tập tuần 8

Chọn số phù hợp với số lượng đồ vật:

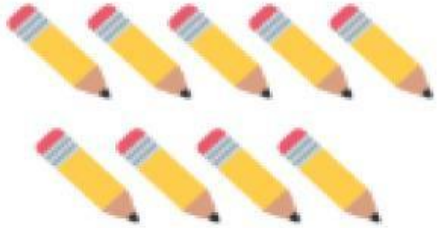

4 7 9

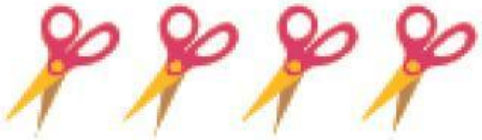

4 6 8

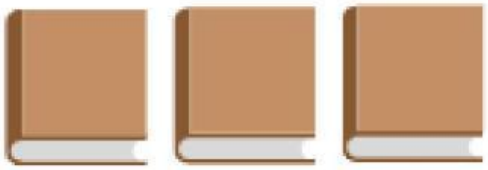

5 3 9

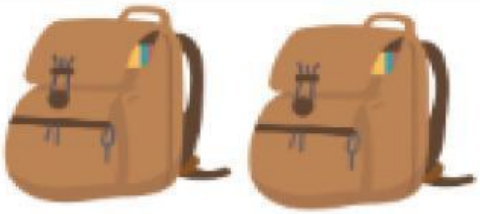

0 1 2

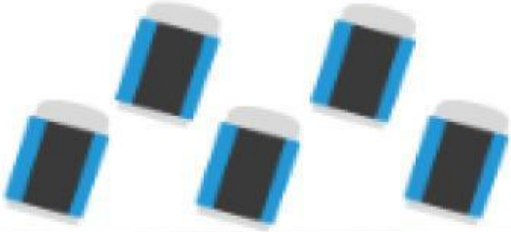

2 9 5

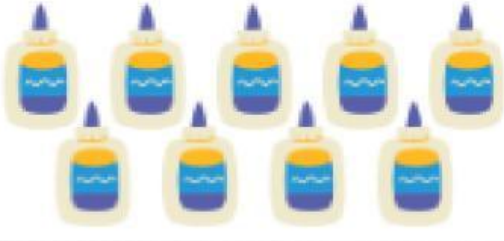

9 5 8

LIVEWORKSHEETS