Lembar Kerja Peserta Didik

LKPD

Topik : Diri Sendiri

Sub topik : Panca indera

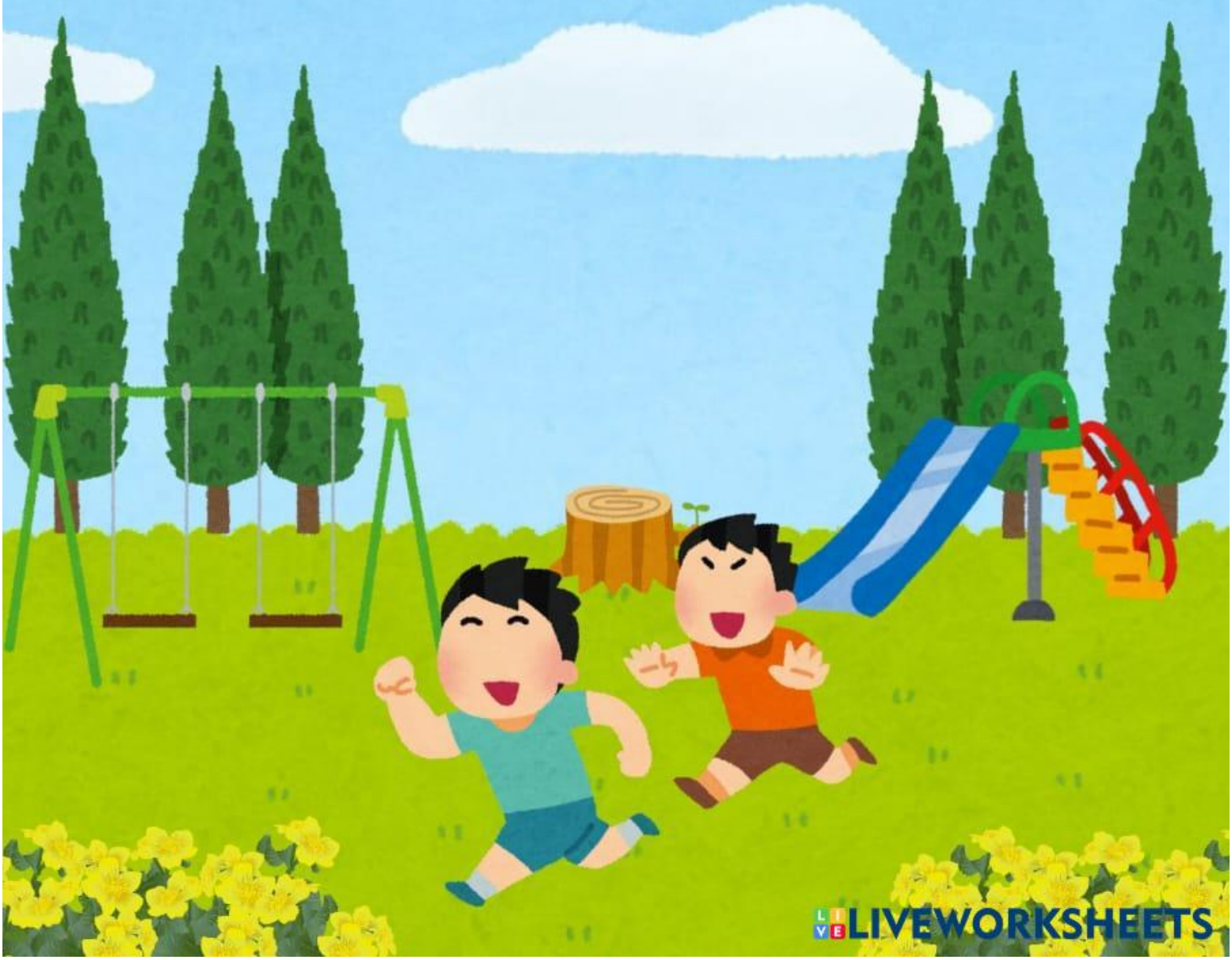

LIVEWORKSHEETS

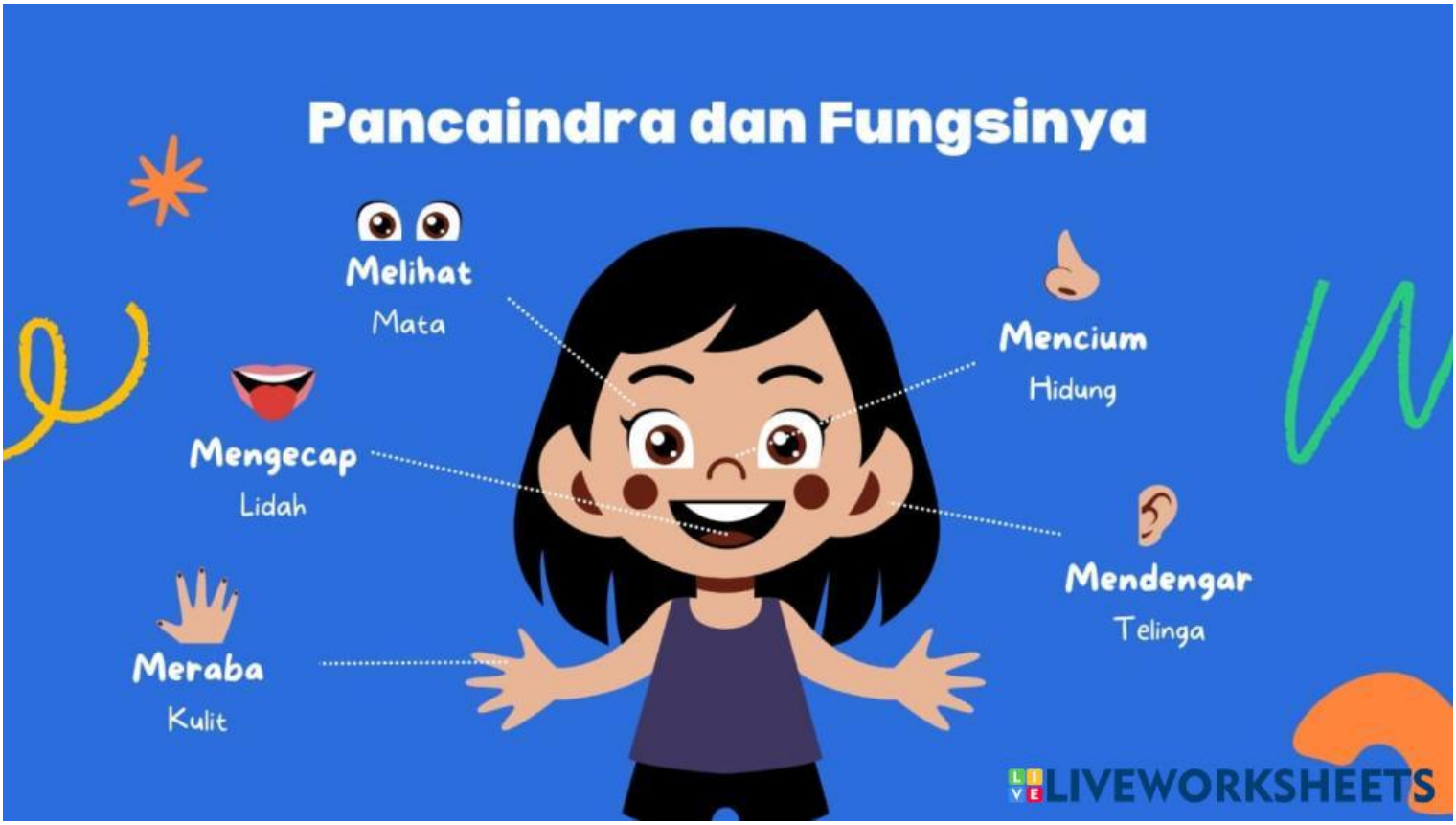
Pancaindra dan Fungsinya
Melihat
Mata
Mencium
Hidung
Mengecap
Lidah
Mendengar
Telinga
Meraba
Kulit
LIVEWORKSHEETS

Lembar kerja versi cetak

PANCA INDRA

Ayo pasangkan anggota tubuh dengan jenis panca indra yang tepat ya!
Gunting dan tempel anggota tubuh pada kotak yang sesuai.

Indra Penciuman

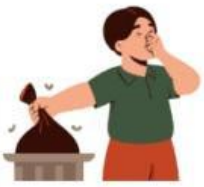

Indra Penglihatan

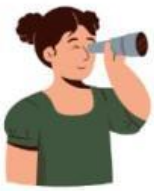

Indra Pendengaran

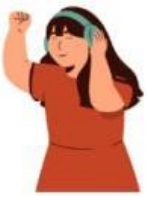

Indra Peraba

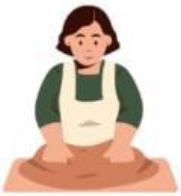

Indra Pengecap

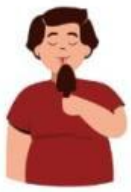

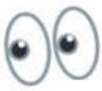

Mata

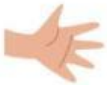

Kulit

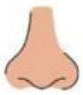

Hidung

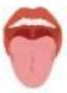

Lidah

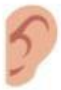

Telinga

LIVEWORKSHEETS

Nama: Kelas:

BELAJAR BERHITUNG

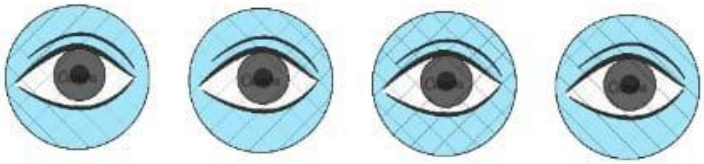

Lingkarilah angka yang sesuai dengan gambar berikut ini!

1 2
3 4 5

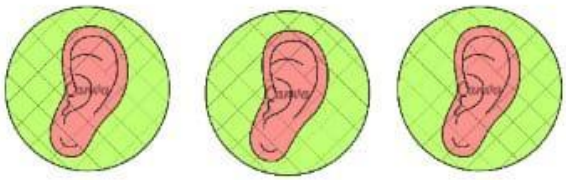

1 2
3 4 5

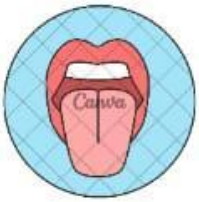

1 2
3 4 5

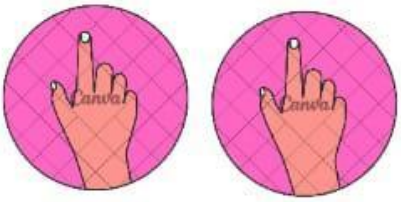

1 2
3 4 5

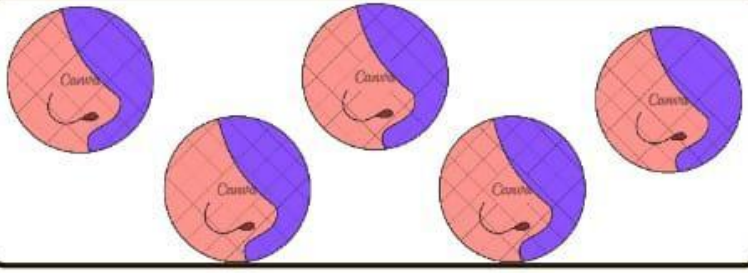

1 2
3 4 5

LIVEWORKSHEETS

ADA BERAPA PANCA INDERAMU?

Tulis pada kolom yang tersedia !

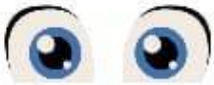

Mata

.....

.....

Telinga

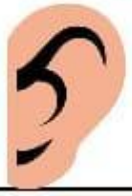

Hidung

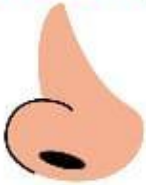

.....

.....

Lidah

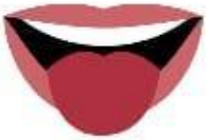

Kulit

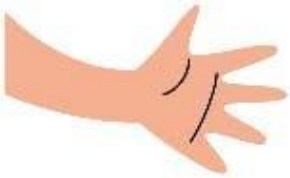

.....

LIVEWORKSHEETS

Nama: Tanggal:

PANCA INDERA

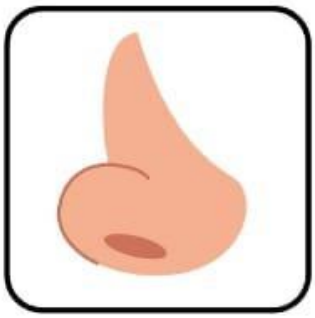

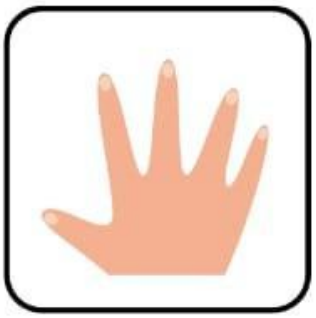

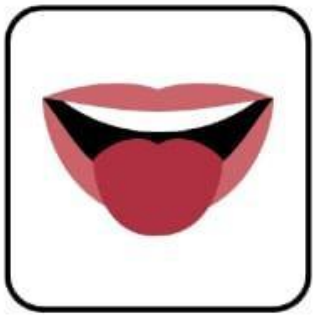

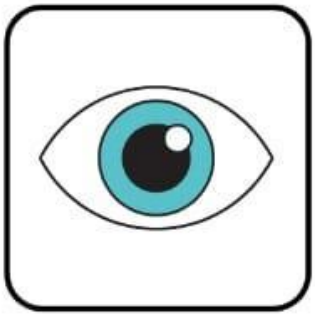

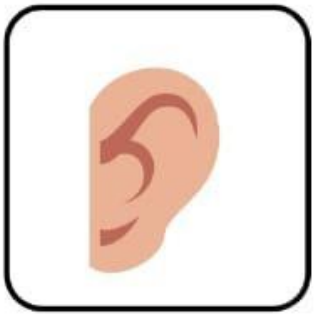

Tulislah nama panca indera dibawah ini !

LIVEWORKSHEETS

FUNGSI ANGGOTA TUBUH

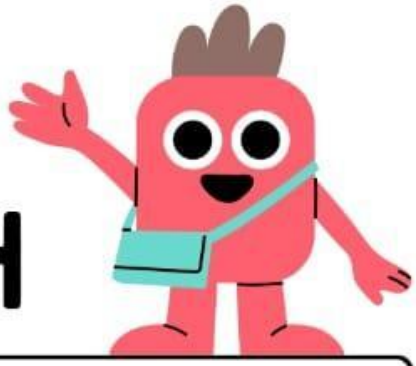

Nama: Kelas:

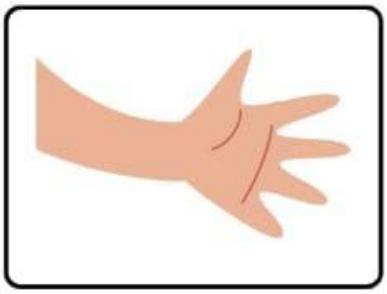

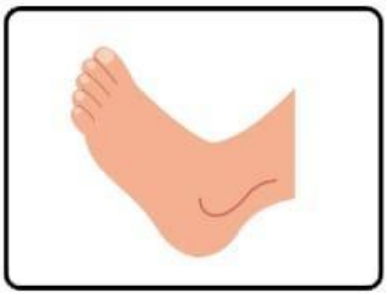

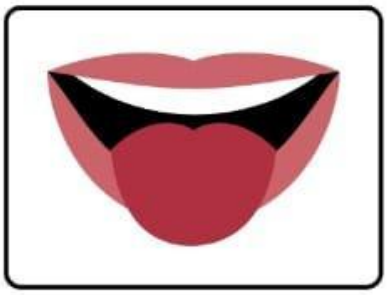

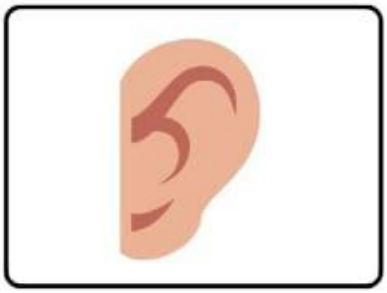

Ayo kita kenali bagian tubuh dan fungsinya! Tarik garis atau beri tanda untuk mencocokkan gambar dengan aktivitas yang sesuai.

- Aku makan es krim mengunakan?
- Aku mendengarkan ibu mengunakan?
- Aku menulis mengunakan?
- Aku berjalan menggunakan.

LIVEWORKSHEETS

Fungsi Bagian Tubuhku

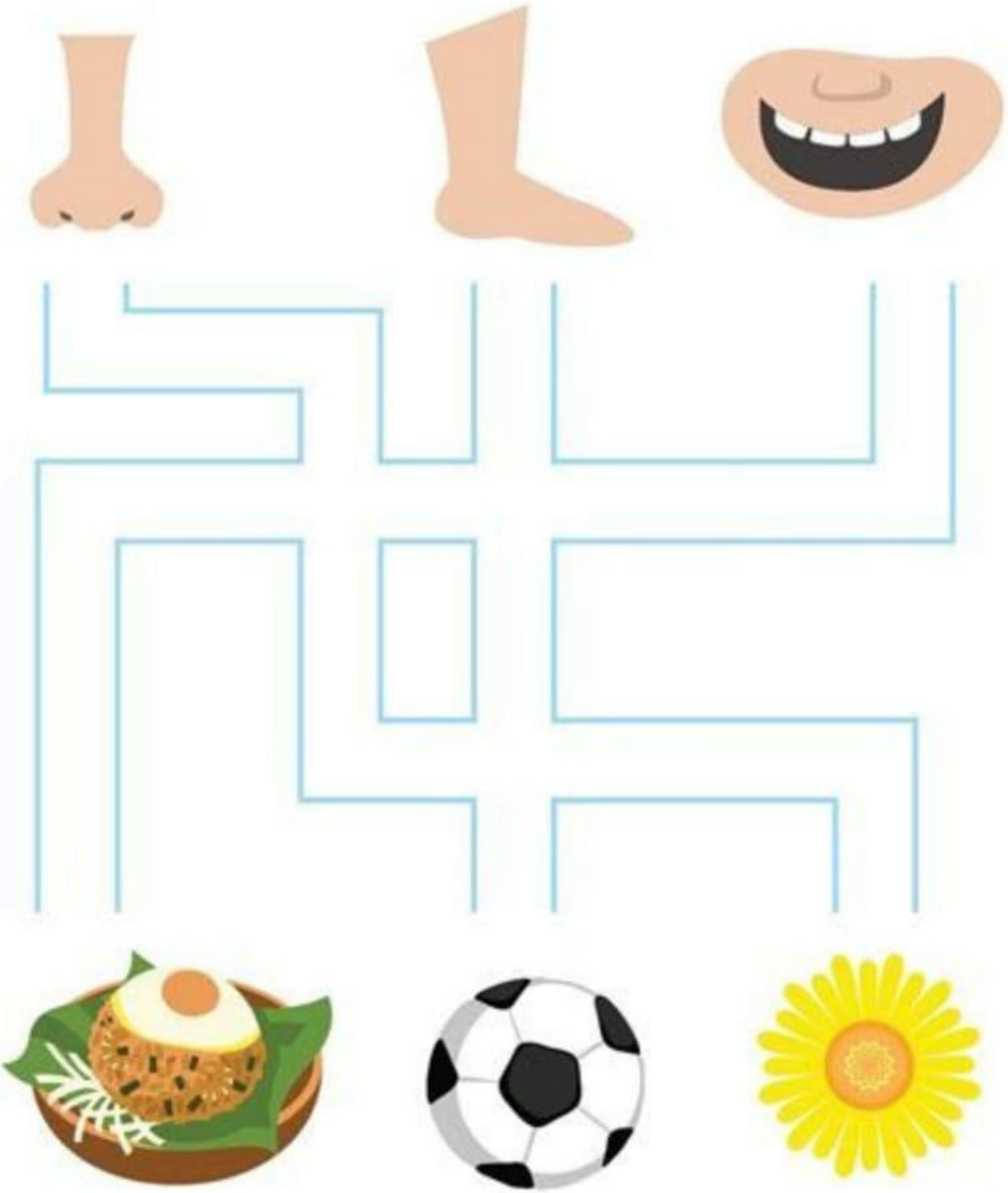

Menghubungkan gambar bagian tubuh luar dengan fungsinya.

GuruBumi.com

Copyright © 2018 Bumi Edukasi. All Rights Reserved.
More at www.gurubumi.com

LIVEWORKSHEETS

Diri Sendiri

Nama : Kelas :

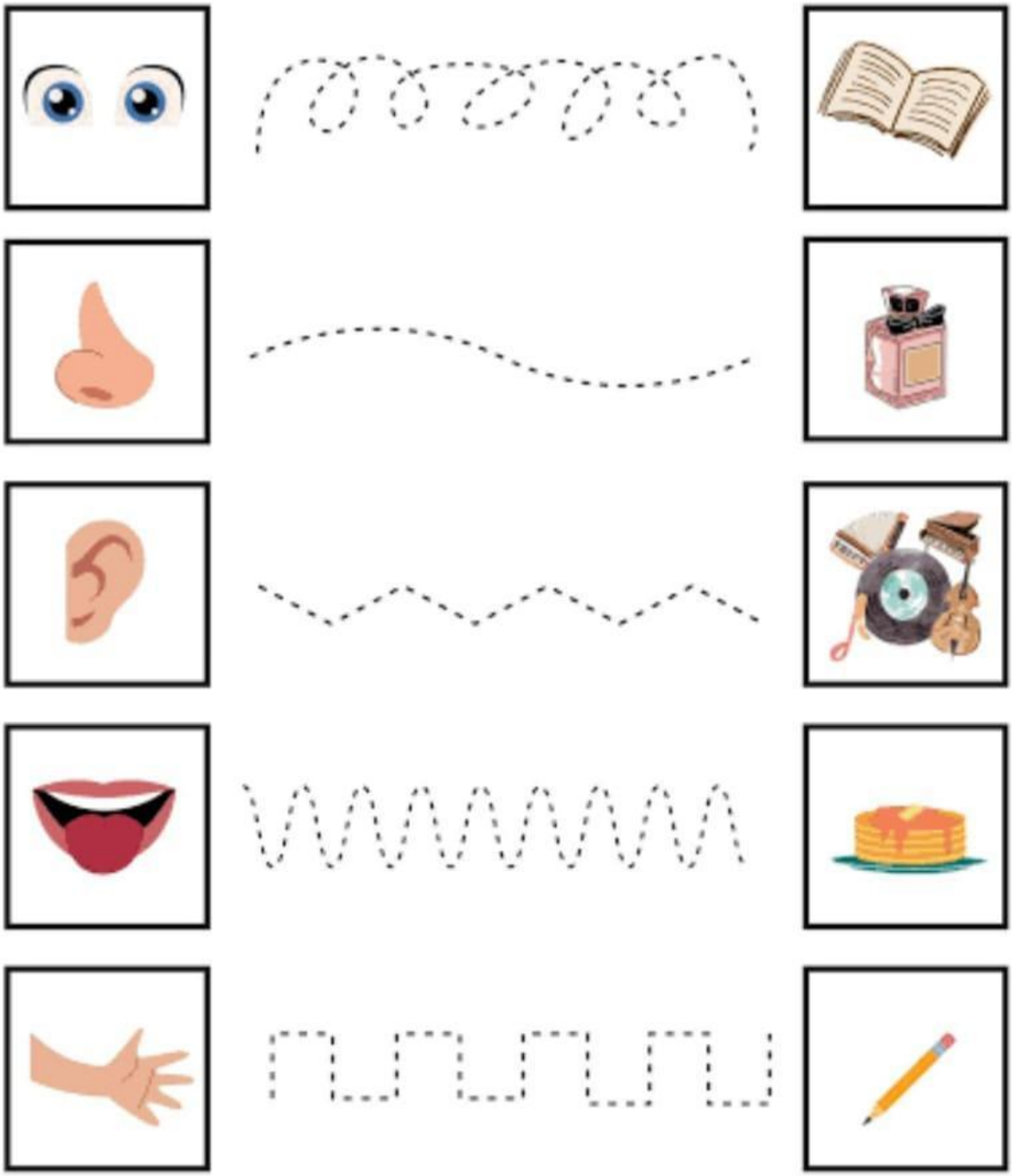

Tebalkan garis penghubung panca indra di bawah ini!

LIVEWORKSHEETS

Nama : _____ Date: _____

Kelas : 1 _____ Guru : _____

Ayo Berhitung !

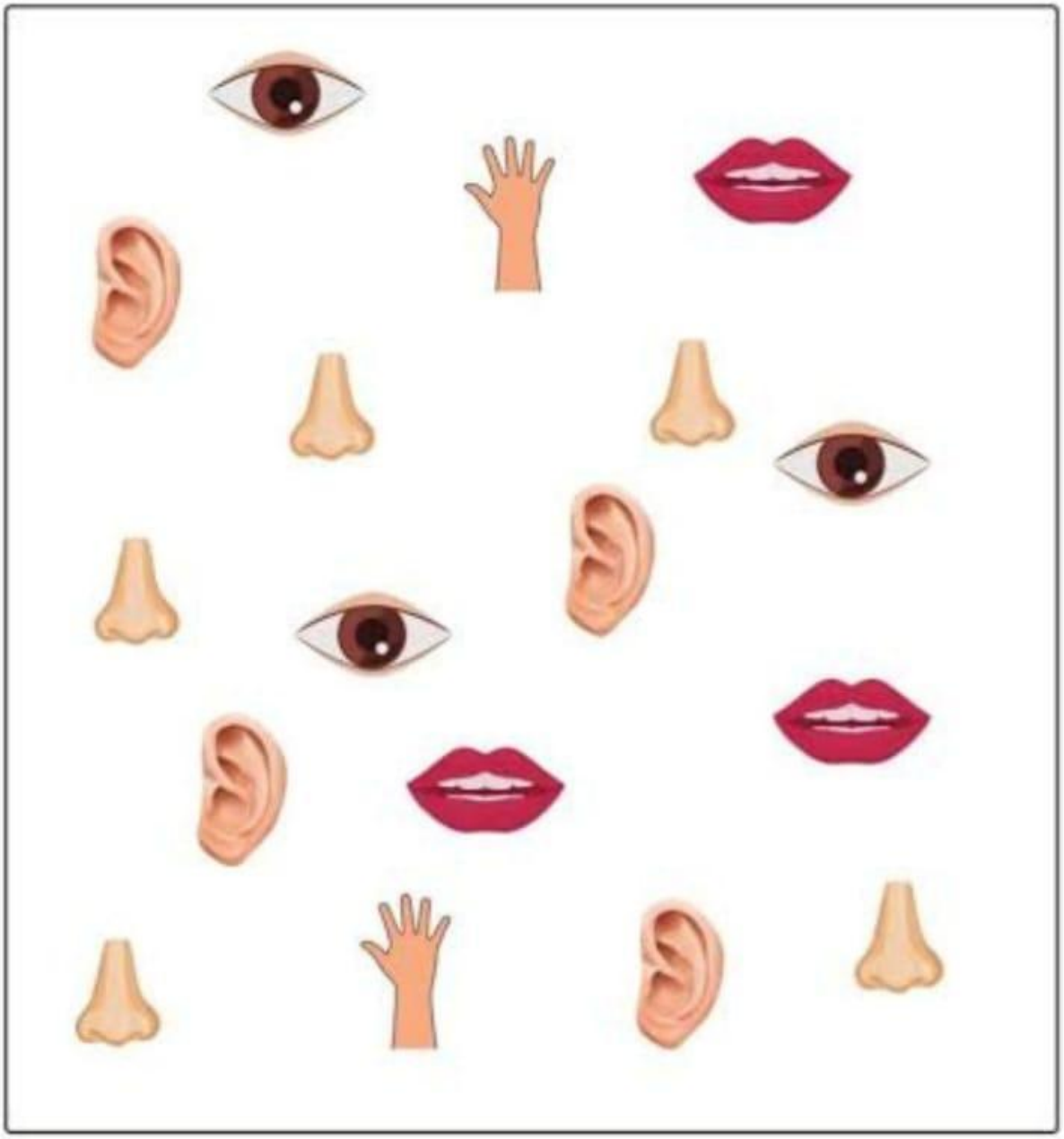

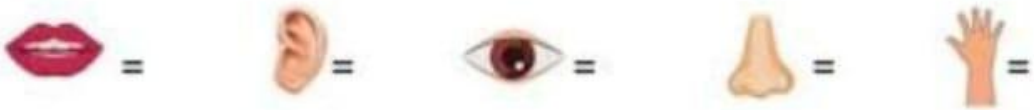

Tulis ada berapa masing-masing gambar ?

LIVEWORKSHEETS