Fracciones

Completa la tabla siguiendo el ejemplo

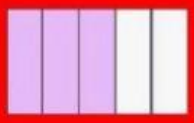	$\frac{3}{5}$	Tres quintos
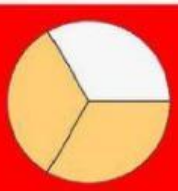	—	
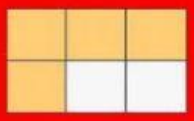	—	
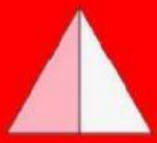	—	
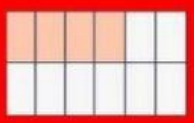	—	
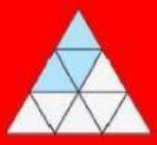	—	
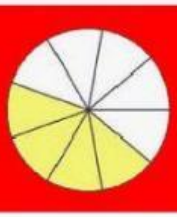	—	

LIVEWORKSHEETS

LIVEWORKSHEETS

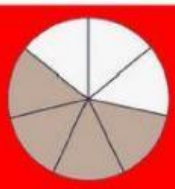	—	
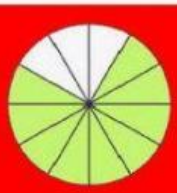	—	
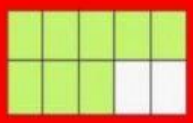	—	
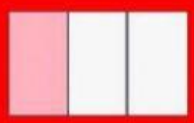	—	
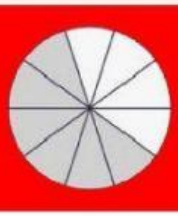	—	
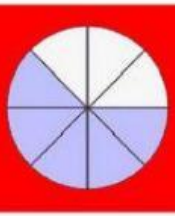	—	
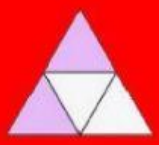	—	
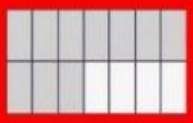	—	

LIVEWORKSHEETS

LIVEWORKSHEETS