Nama : .....

Tanggal : .....

Hitung dan Jumlahkanlah Bunga di bawah ini

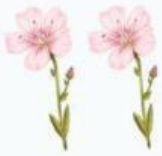

2 + 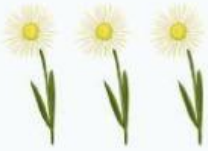

3 = ...

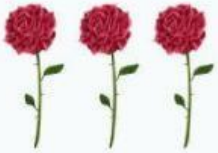

3 + 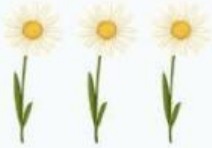

3 = ...

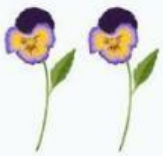

2 + 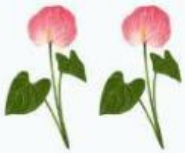

2 = ...

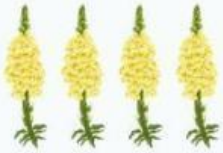

4 + 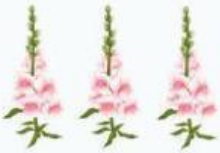

3 = ...

LIVEWORKSHEETS

LIVEWORKSHEETS

Nama: Kelas:

Berhitung 1 Sampai 10

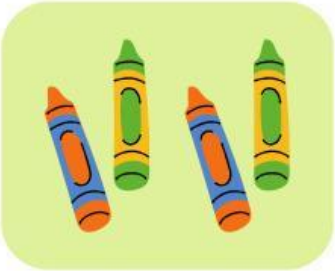

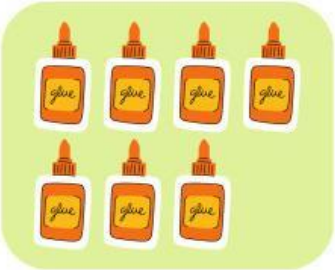

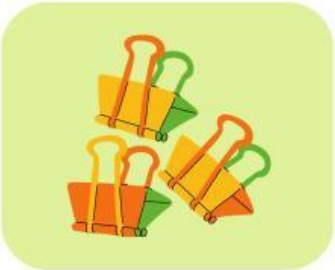

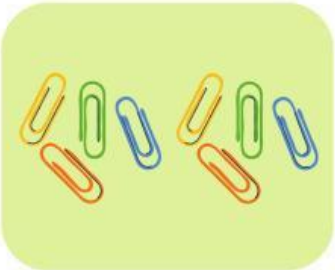

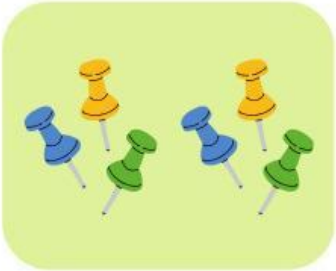

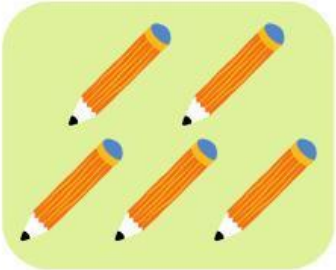

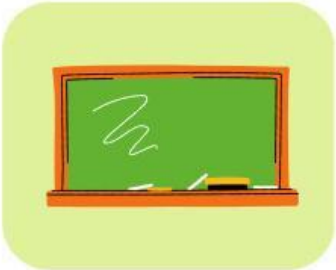

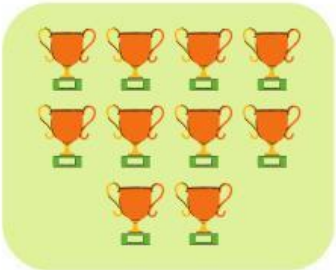

Ayo hitung dan pasangkan dengan bilangan yang tepat!

1

3

4

5

6

7

8

9

10

LIVEWORKSHEETS

Nama:

Kelas:

AYO BERHITUNG

Hitunglah hasil dari penjumlahan sayuran di bawah ini!
Kerjakan seperti pada contoh soal nomor 1!

1 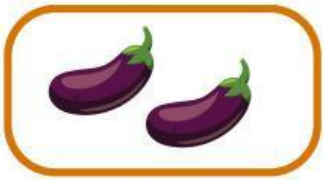 + 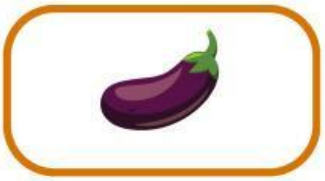 = 3

2 1

2 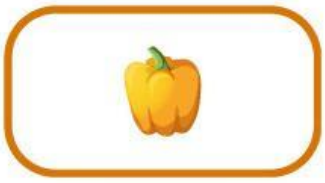 + 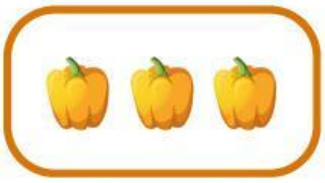 =

3 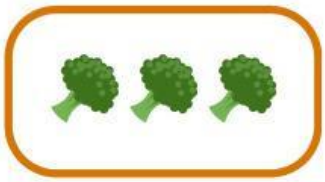 + 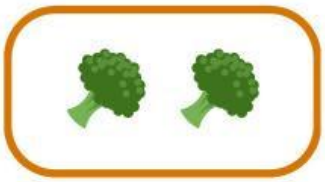 =

4 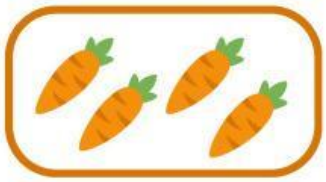 + 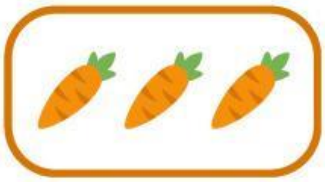 =

5 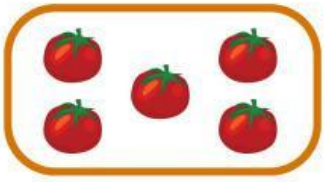 + 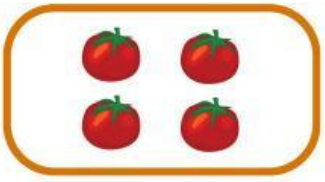 =

LIVEWORKSHEETS