Academia de Matemáticas

WIL – CAP

Educación de calidad

Nacimos para crecer

Nombre: _____ Grado: _____

1. Qué número muestra cada conjunto.

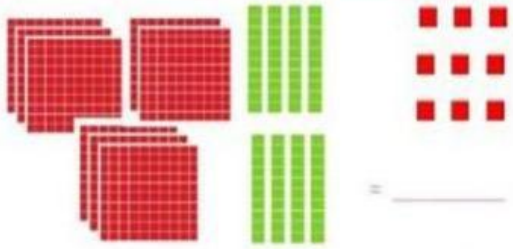

_____centenas_____decenas_____unidades

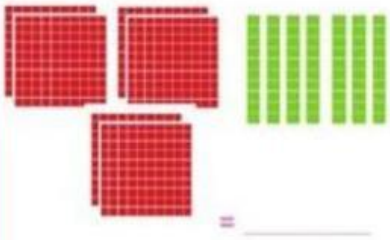

_____centenas____decenas____unidades

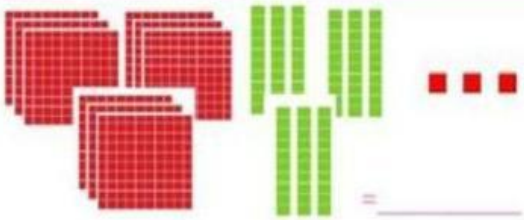

_____centenas_____decenas_____unidades

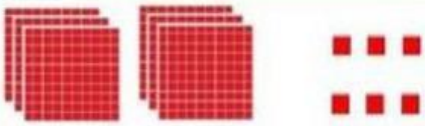

_____centenas_____decenas_____unidades

2. Escribe los números.

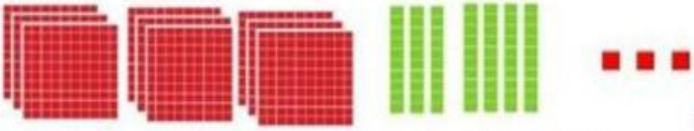

9 centenas + 7 decenas + 3 unidades =

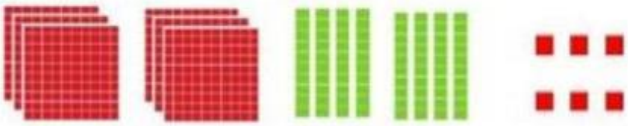

6 centenas + 8 decenas + 6 unidades =

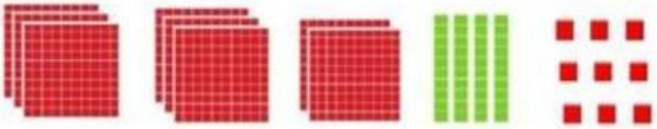

8 centenas + 4 decenas + 9 unidades=

LIVEWORKSHEETS