INSTITUCIÓN EDUCATIVA N°40525
SAN SANTIAGO
PUYCA – LA UNIÓN - AREQUIPA

FICHA INTERACTIVA MATEMÁTICA– 2°

Desplazamientos

Recuerda:

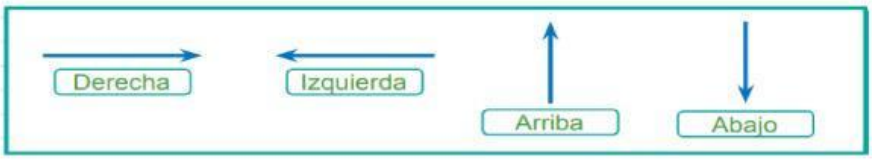

1.

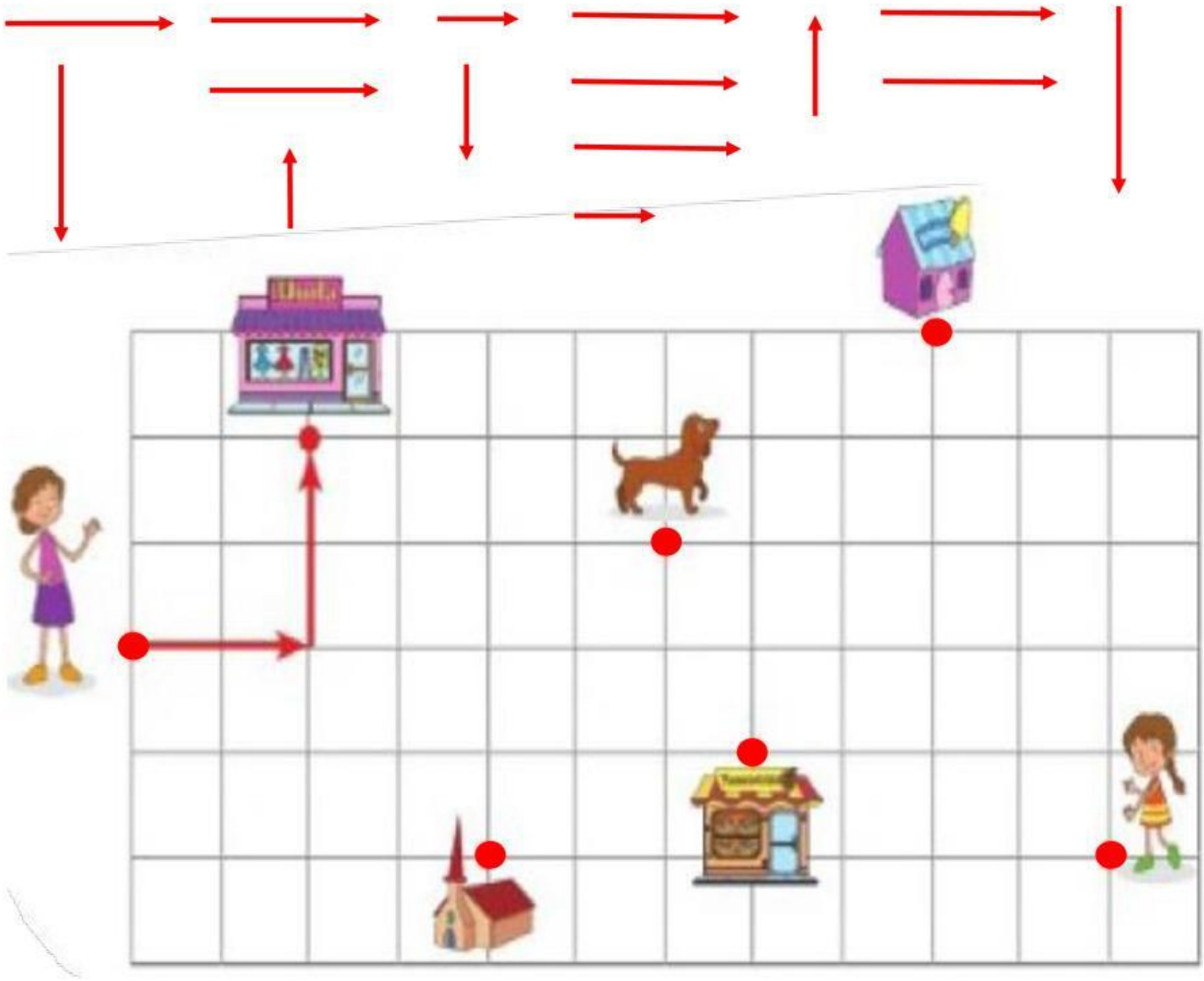

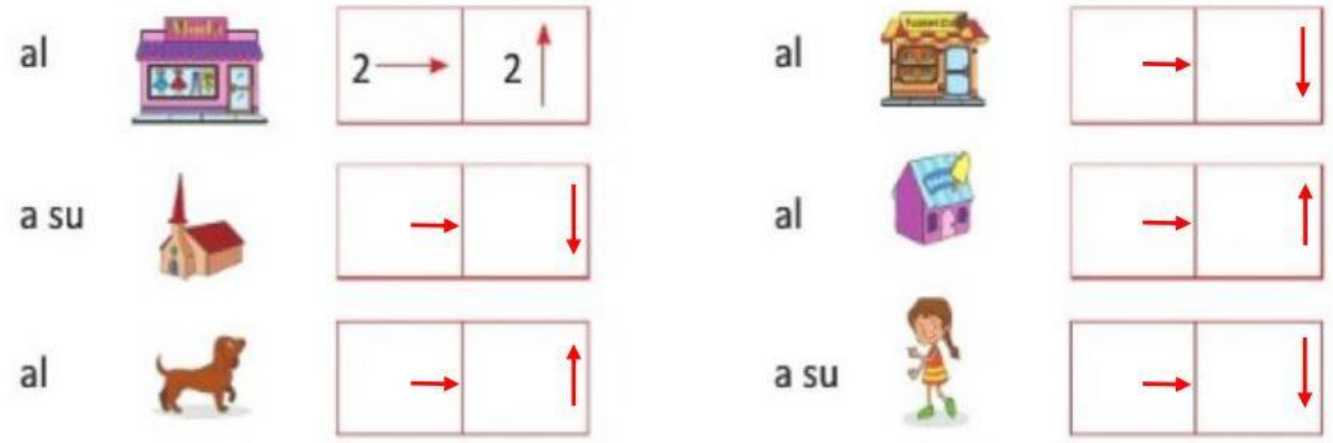

Observa a Liliana.

LIVEWORKSHEETS

Traza y selecciona con desplazamientos los caminos de Liliana para llegar a los distintos sitios a los que debe ir.

2.

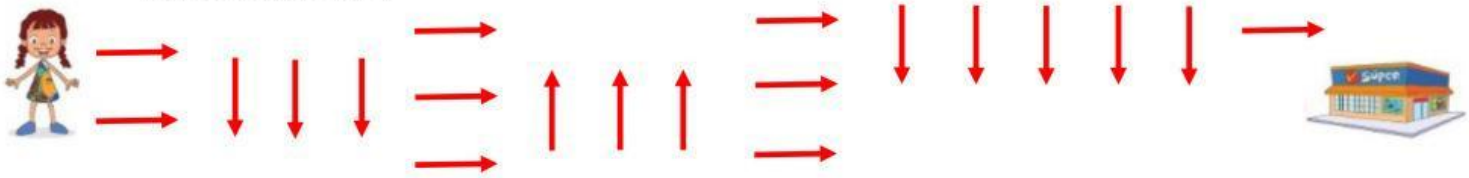

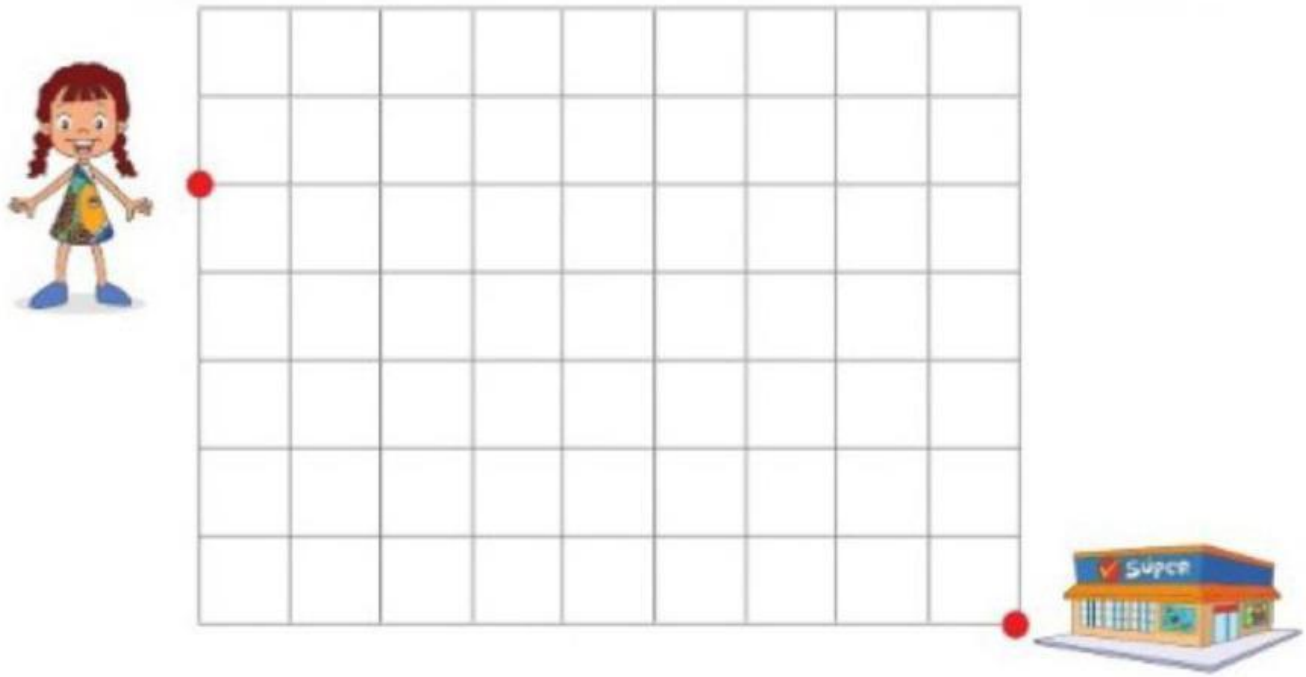

Para llegar a su casa, la niña ha tenido que realizar el siguiente recorrido grafícalo en la cuadricula.

LIVEWORKSHEETS

3.

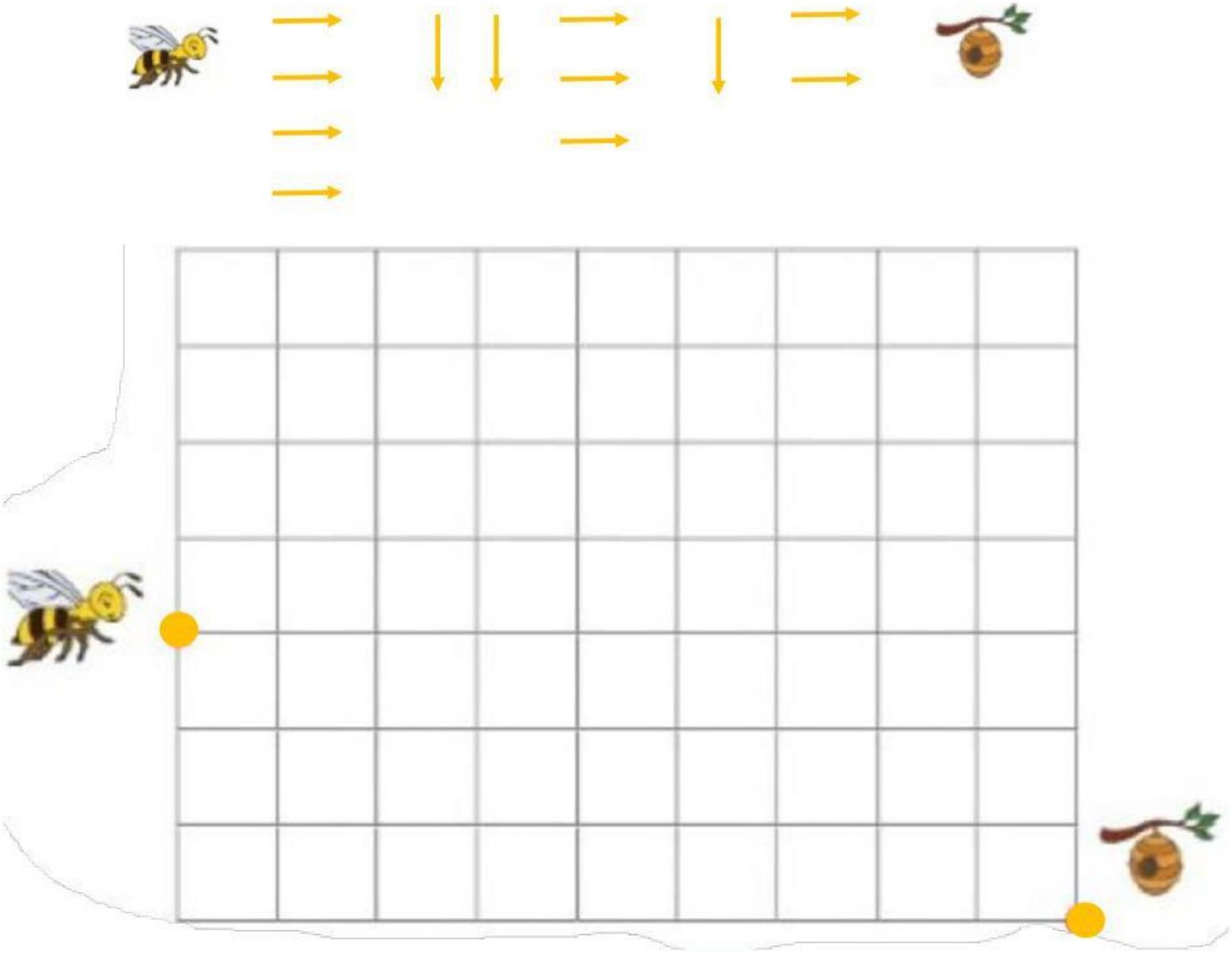

Para encontrar su panal la abeja ha tenido que realizar el siguiente recorrido, grafícalo en la cuadricula.

LIVEWORKSHEETS

4.

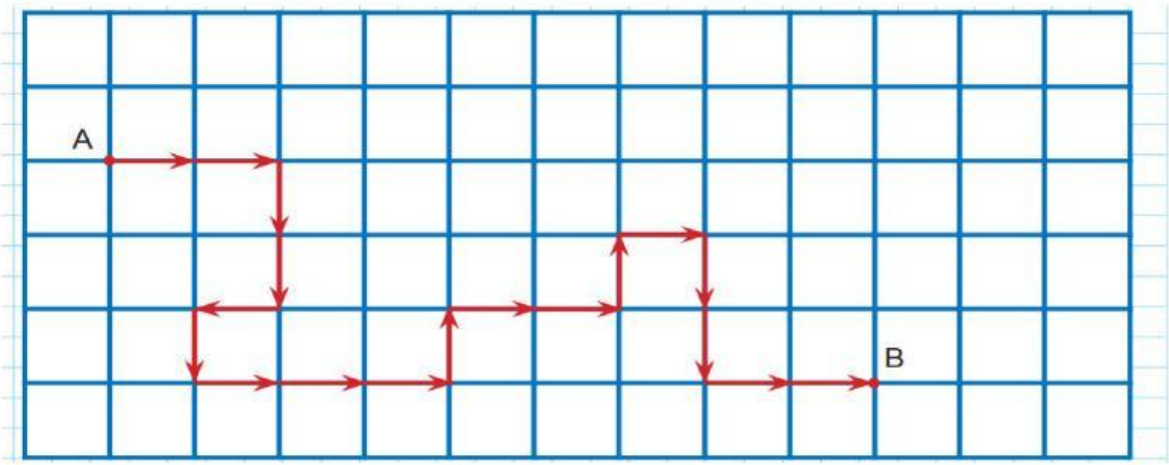

Escoge a respuesta correcta del código de flechas.

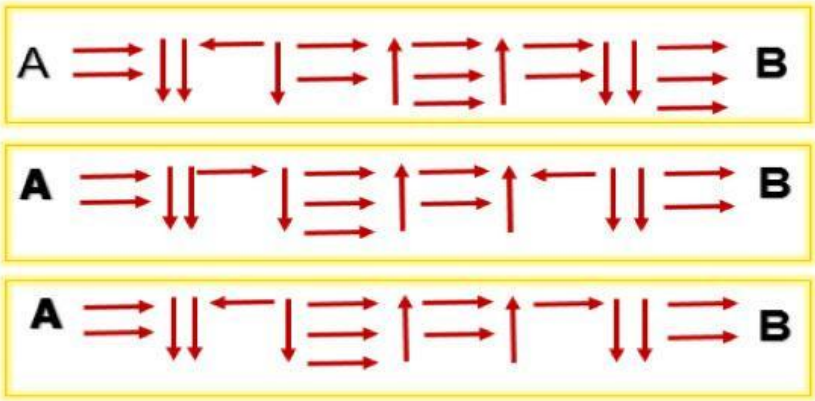

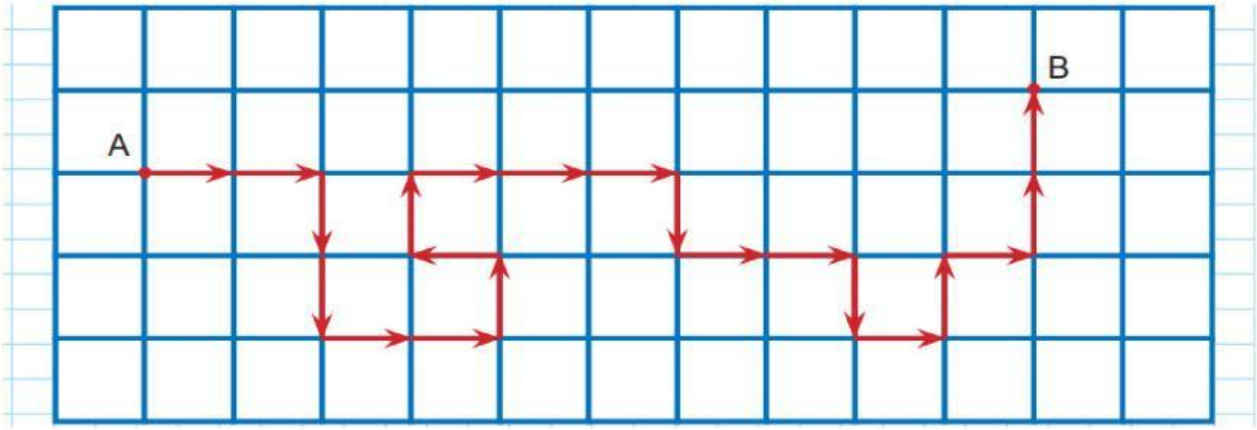

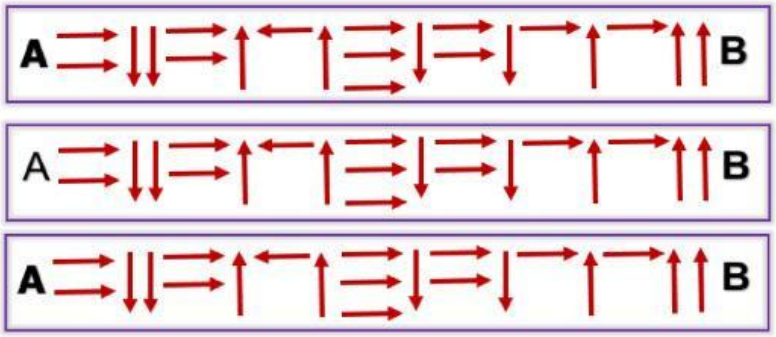

LIVEWORKSHEETS

5.

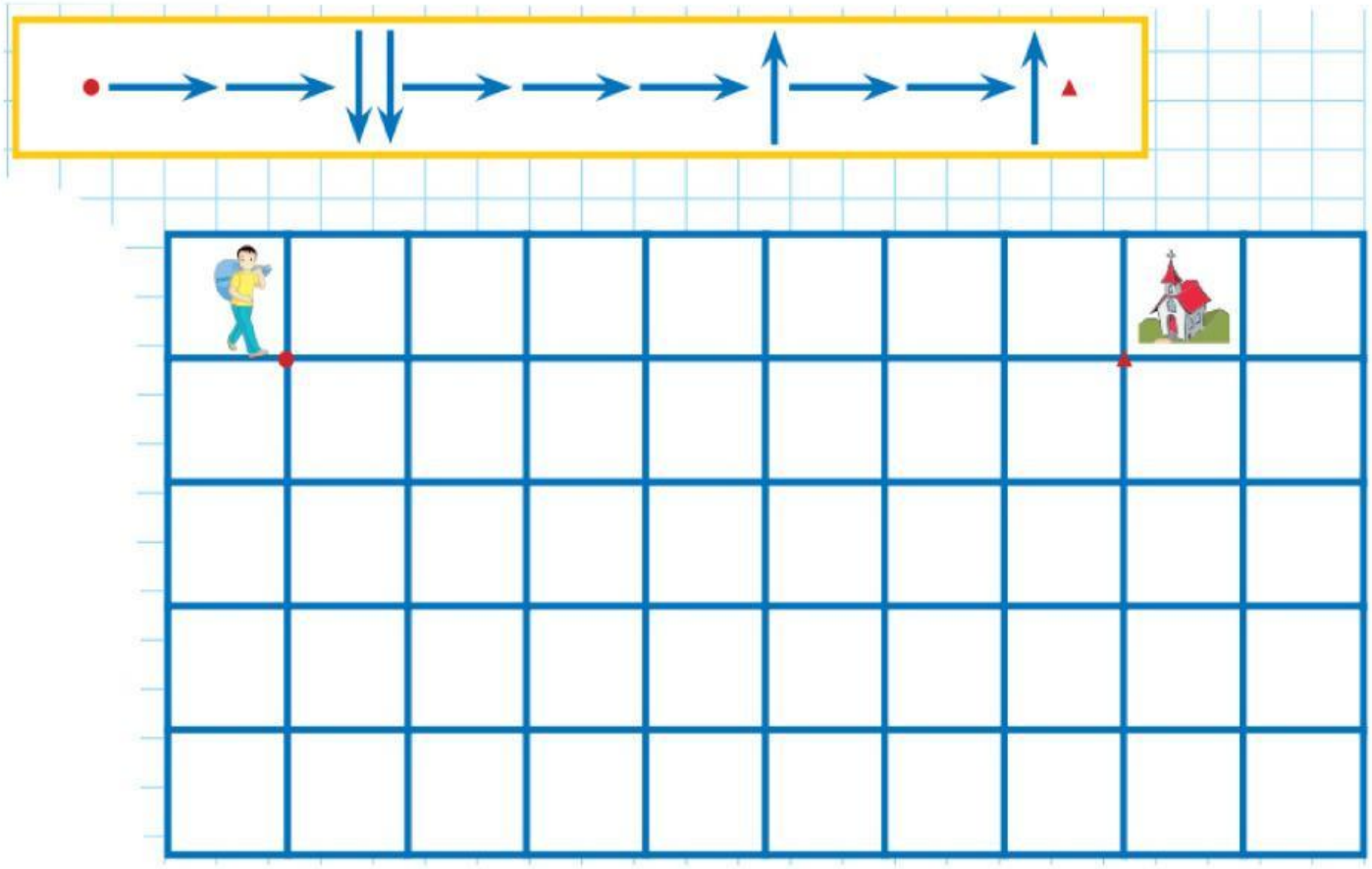

Traza el recorrido que indica las flechas.

LIVEWORKSHEETS