1. RELACIONA CADA NÚMERO CON LA IMÁGEN QUE CORRESPONDA.

3

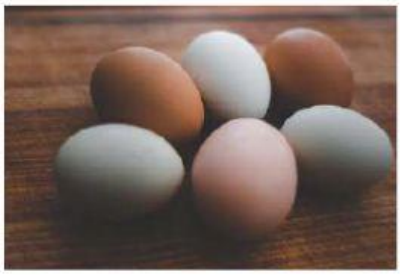

4

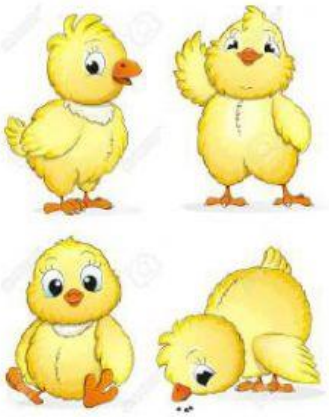

5

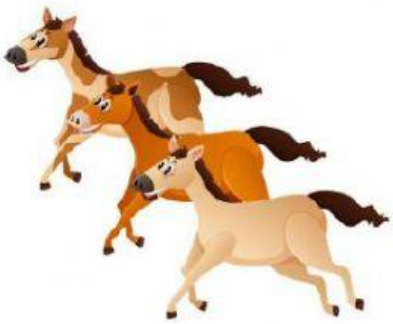

6

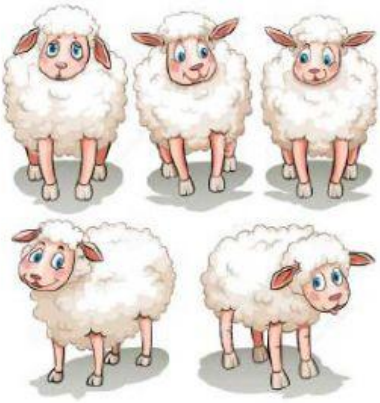

LIVEWORKSHEETS

2.

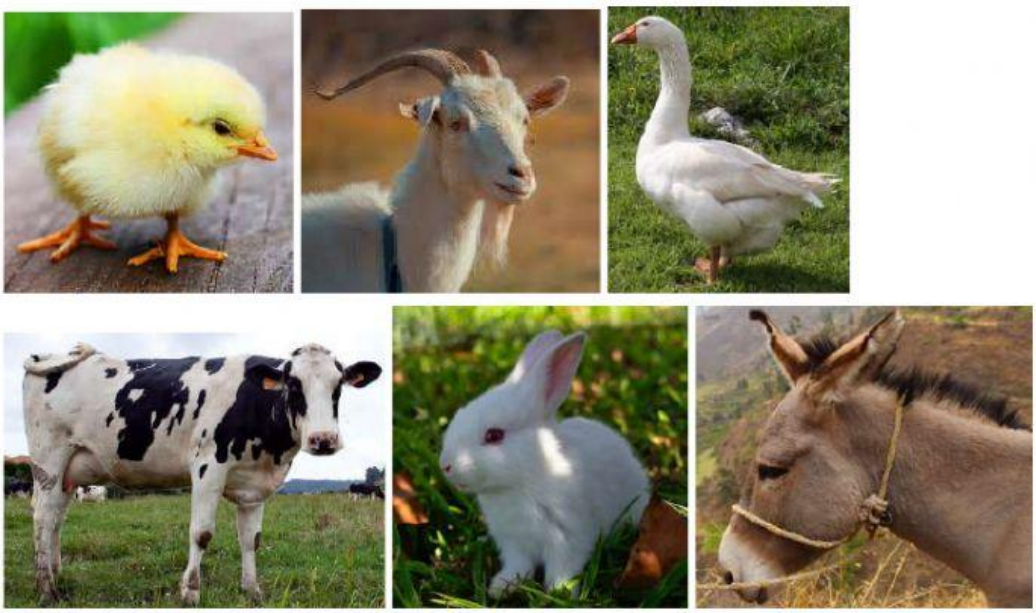

ORDENA LOS ANIMALES DE TAMAÑO MÁS PEQUEÑO A MÁS GRANDE..

MÁS PEQUEÑO	>	>
>	>	MÁS GRANDE

LIVEWORKSHEETS

3.

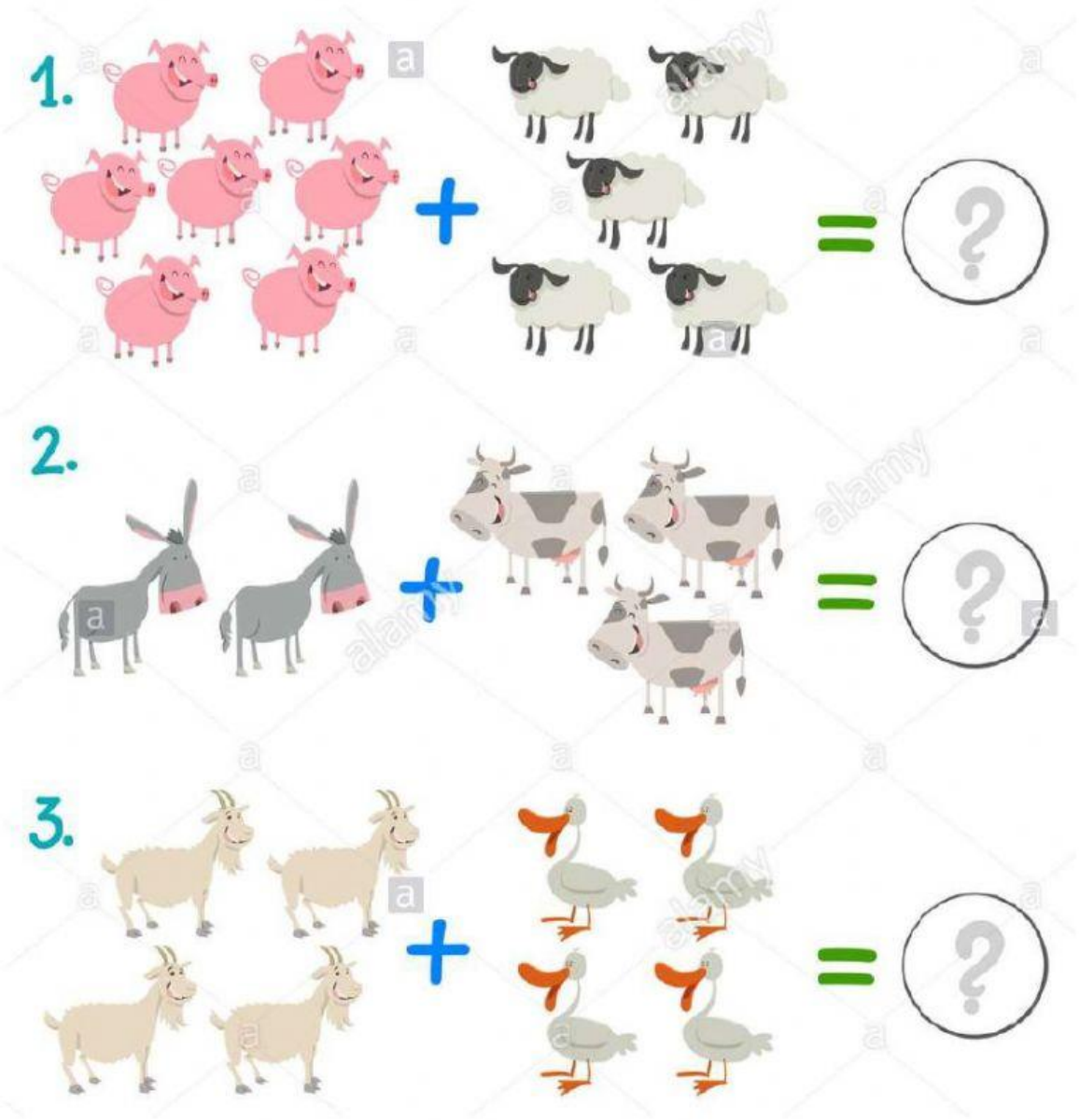

SUMA LOS OBJETOS Y ESCRIBE EL RESULTADO.

LIVEWORKSHEETS

4.

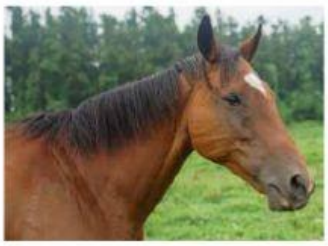

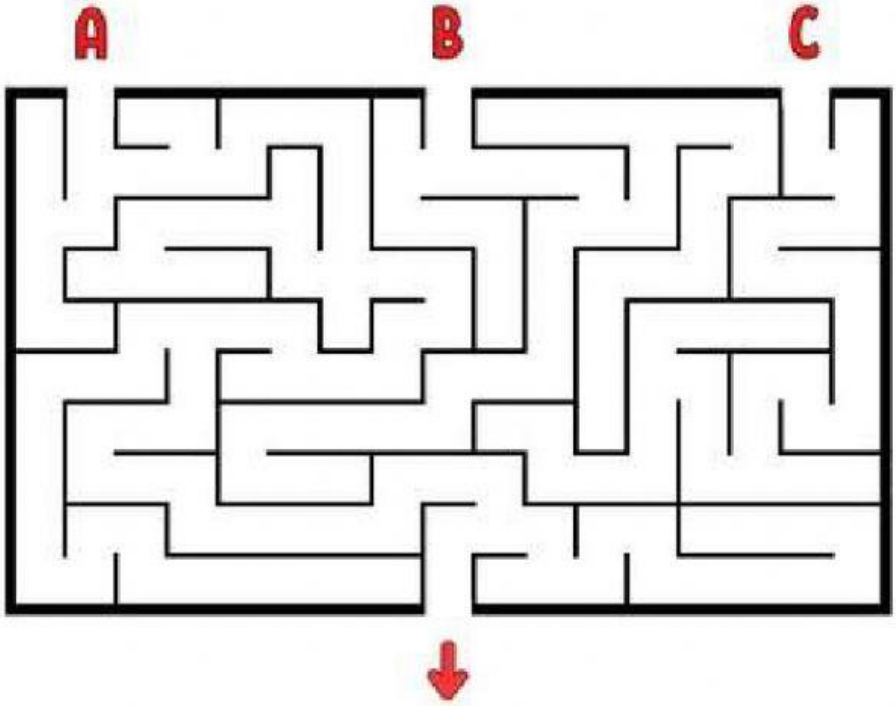

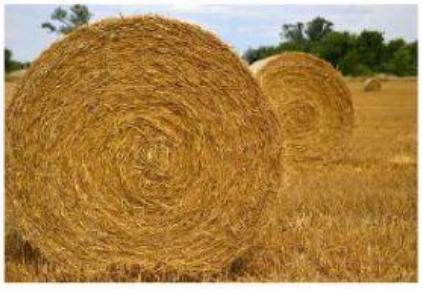

ELIGE UN CAMINO PARA QUE EL CABALLO TENGA SU COMIDA.

Tania Méndez Sastriques.

Proyecto de la granja.

LIVEWORKSHEETS