Observa con atención el número que aparece al lado izquierdo. Selecciona tantos elementos sean necesarios para representar cada número.

2

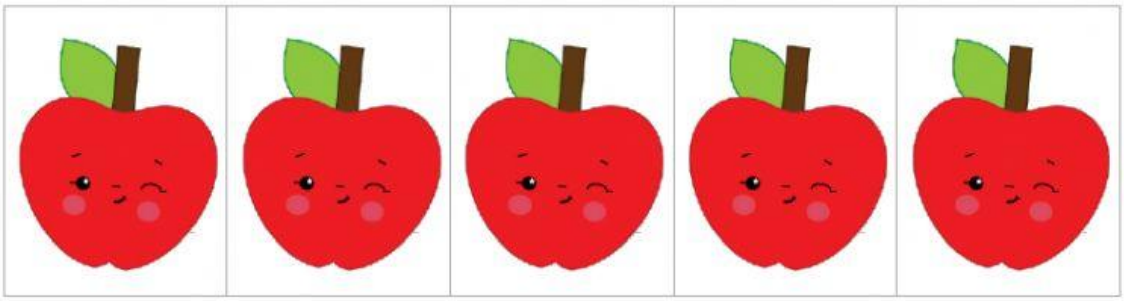

1

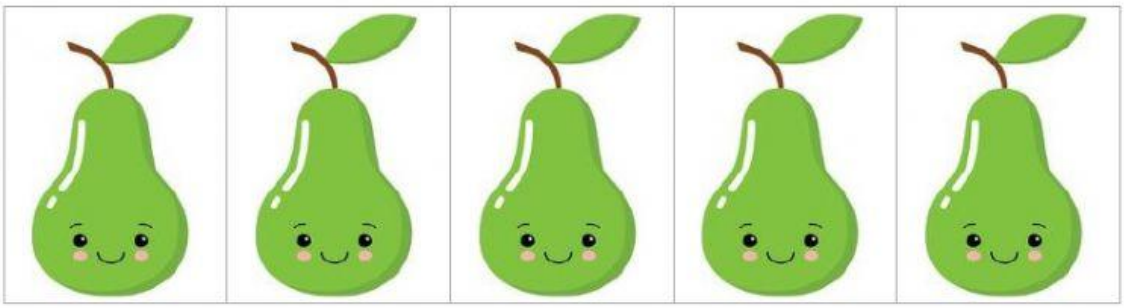

5

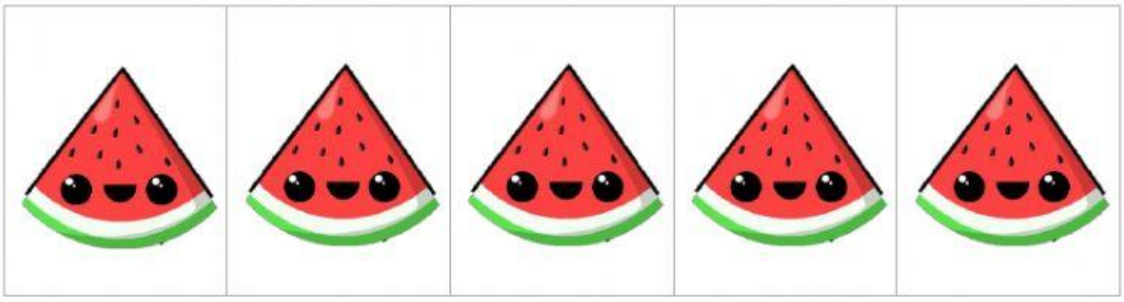

3

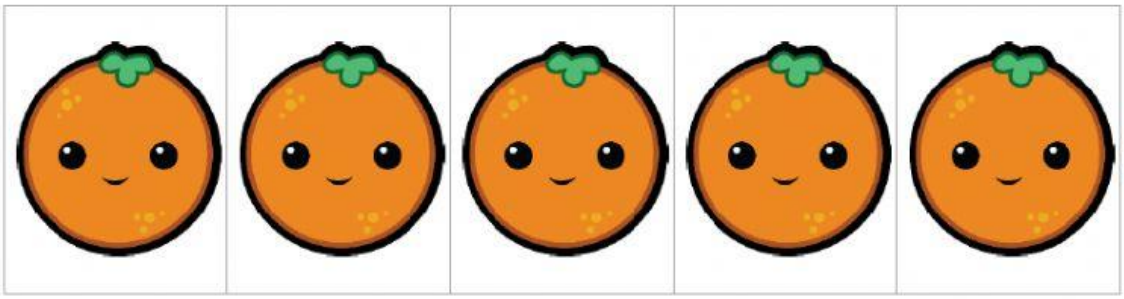

4

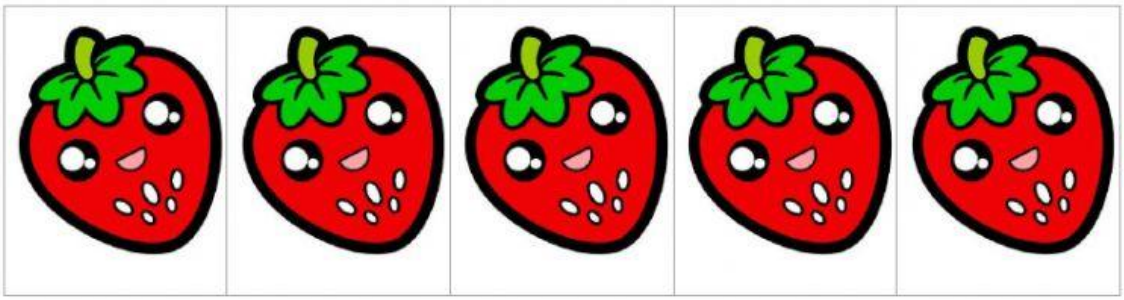

LIVEWORKSHEETS

Cuenta los elementos que aparecen en cada recuadro, señala el número que representa.

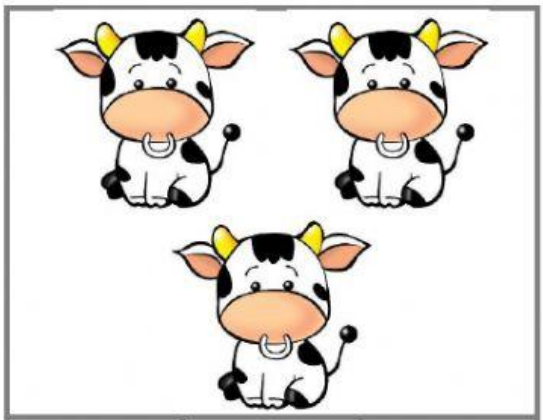

2	3	1

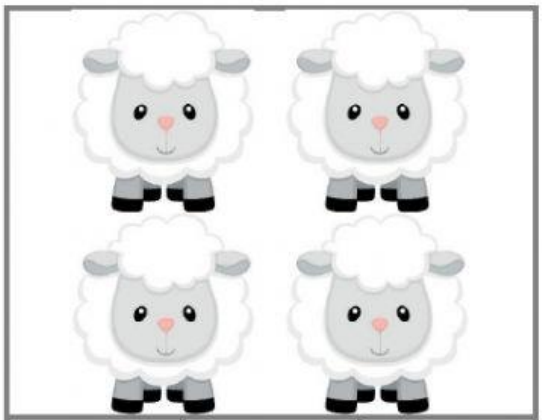

2	5	4

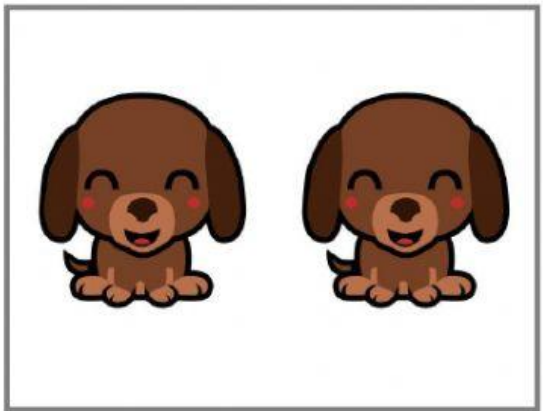

1	2	3

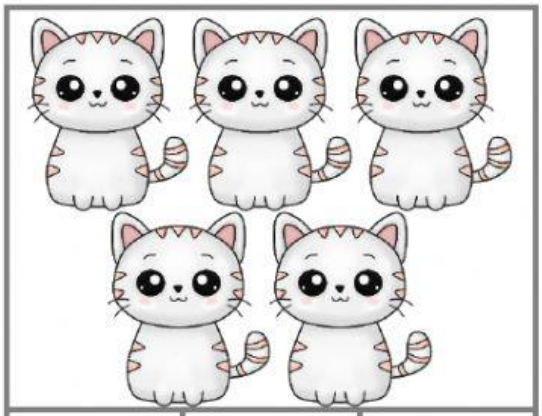

5	4	3

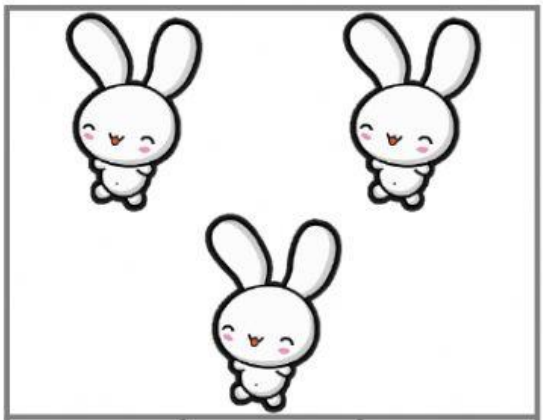

4	2	3

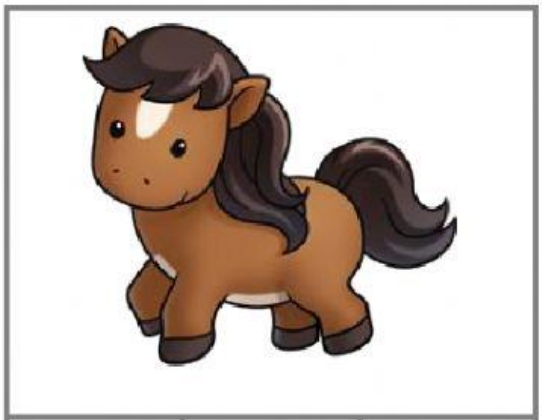

5	2	1

LIVEWORKSHEETS

Cuenta los elementos que aparecen en cada recuadro, señala el número que representa.

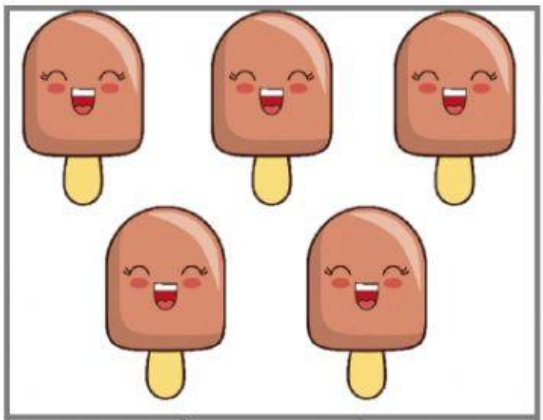

3	2	5

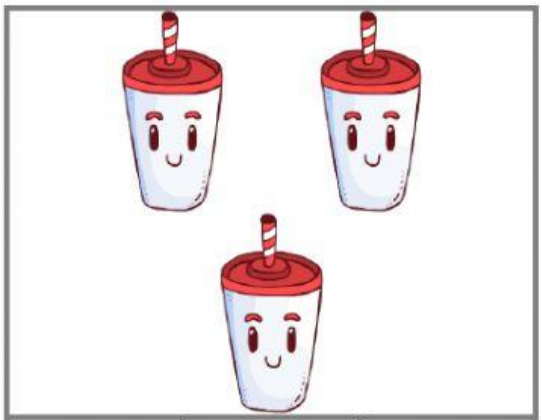

3	2	4

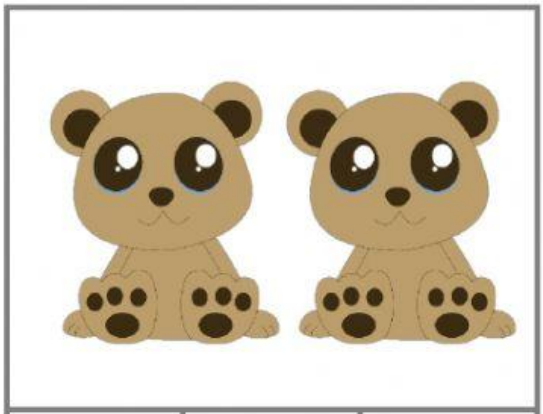

2	4	3

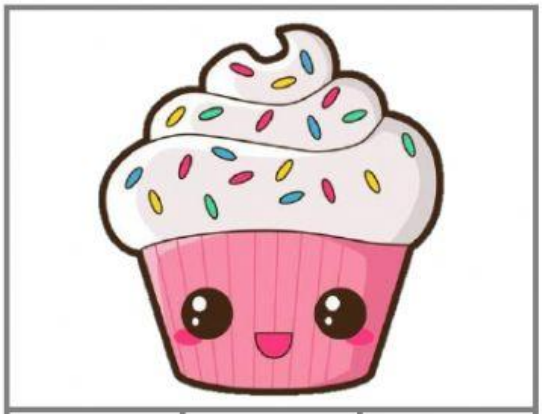

4	1	3

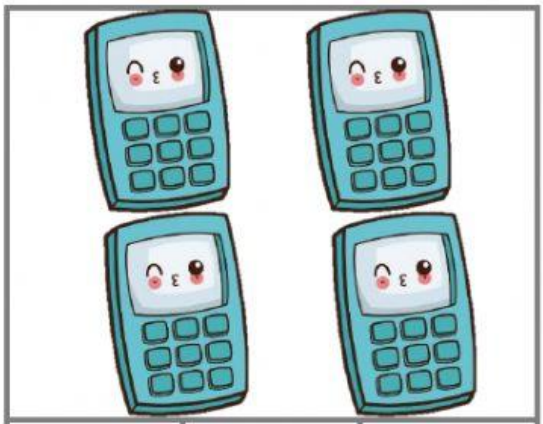

1	2	3

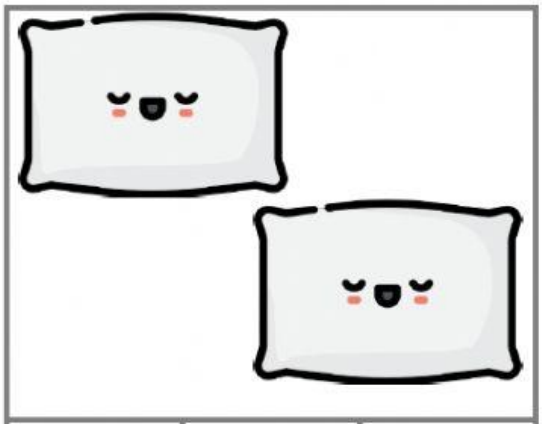

3	2	1

LIVEWORKSHEETS