3

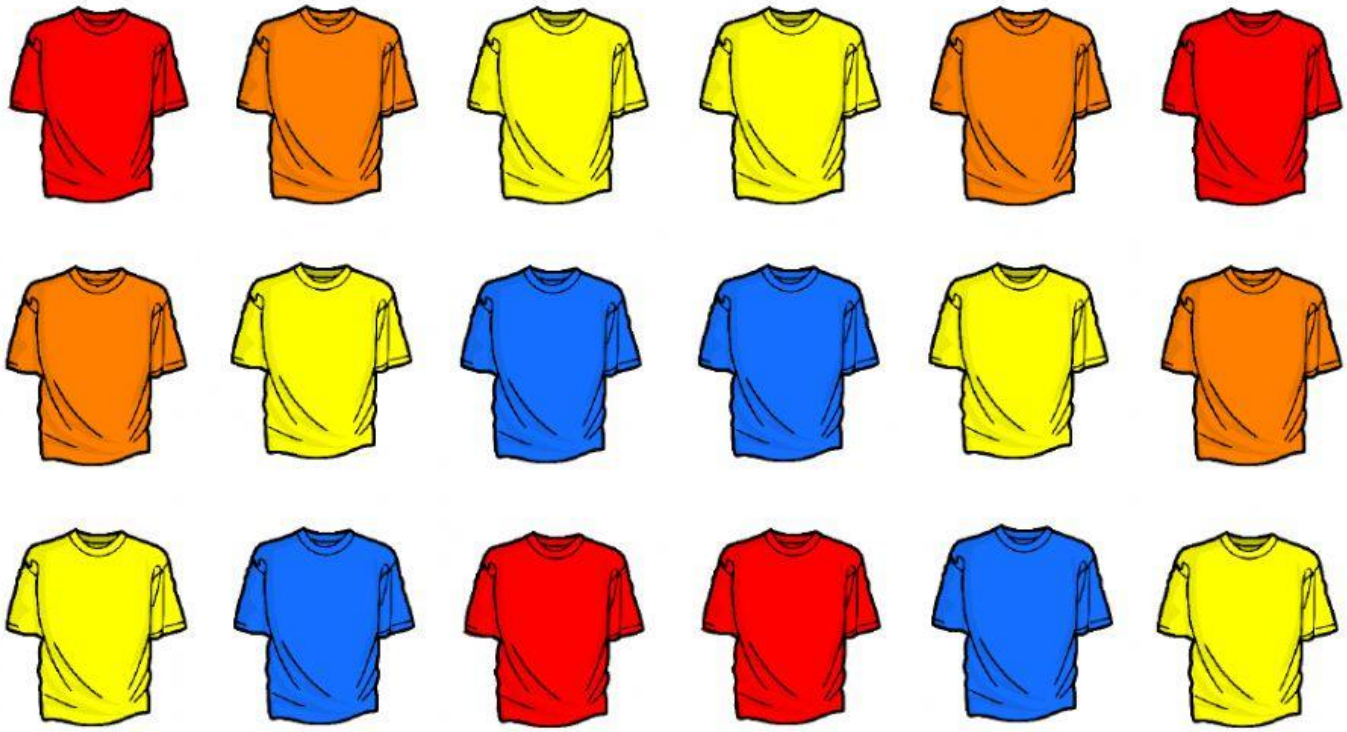

ORGANIZA LA INFORMACIÓN, ELIGE LA OPERACIÓN Y RESPONDE A LA PREGUNTA

Compré en rebajas camisetas para la peña por 4,75 € cada una. En total gasté 133 €

¿Puedes averiguar cuántas camisetas compré? *(más de las que hay aquí)*

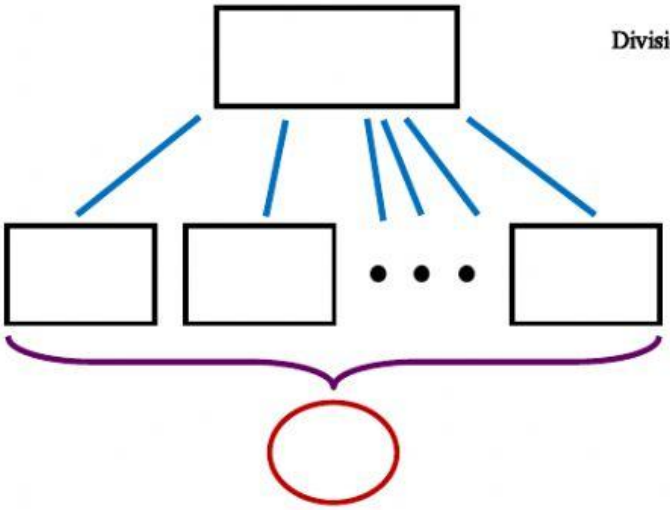

¿Qué tres cosas se relacionan en el problema?

¿Qué me dan y qué me piden?

- Número de partes ⟶ ⟶
- Valor de cada parte ⟶ ⟶
- Total ⟶ ⟶

Multiplicación ☐

División ☐

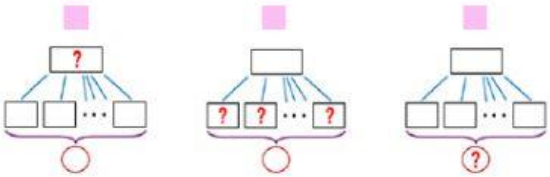

Elige _____

Respuesta:

LIVEWORKSHEETS