16.

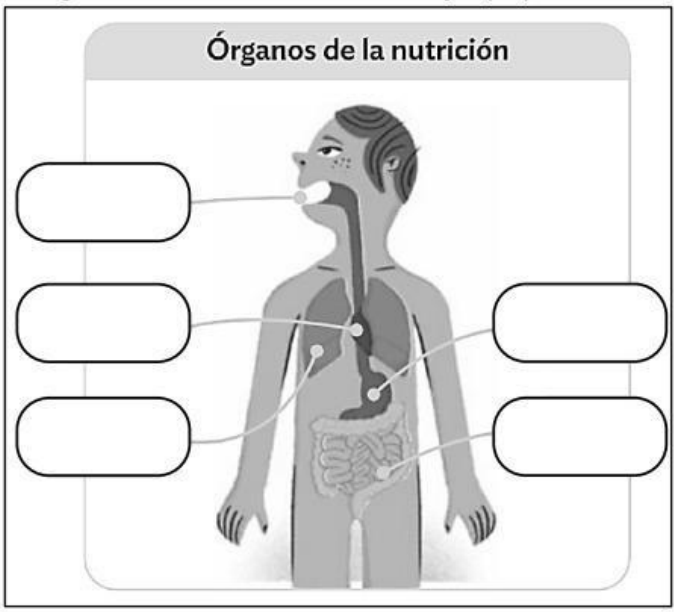

Escribe el nombre de los órganos de la nutrición en el dibujo. (13)

17.

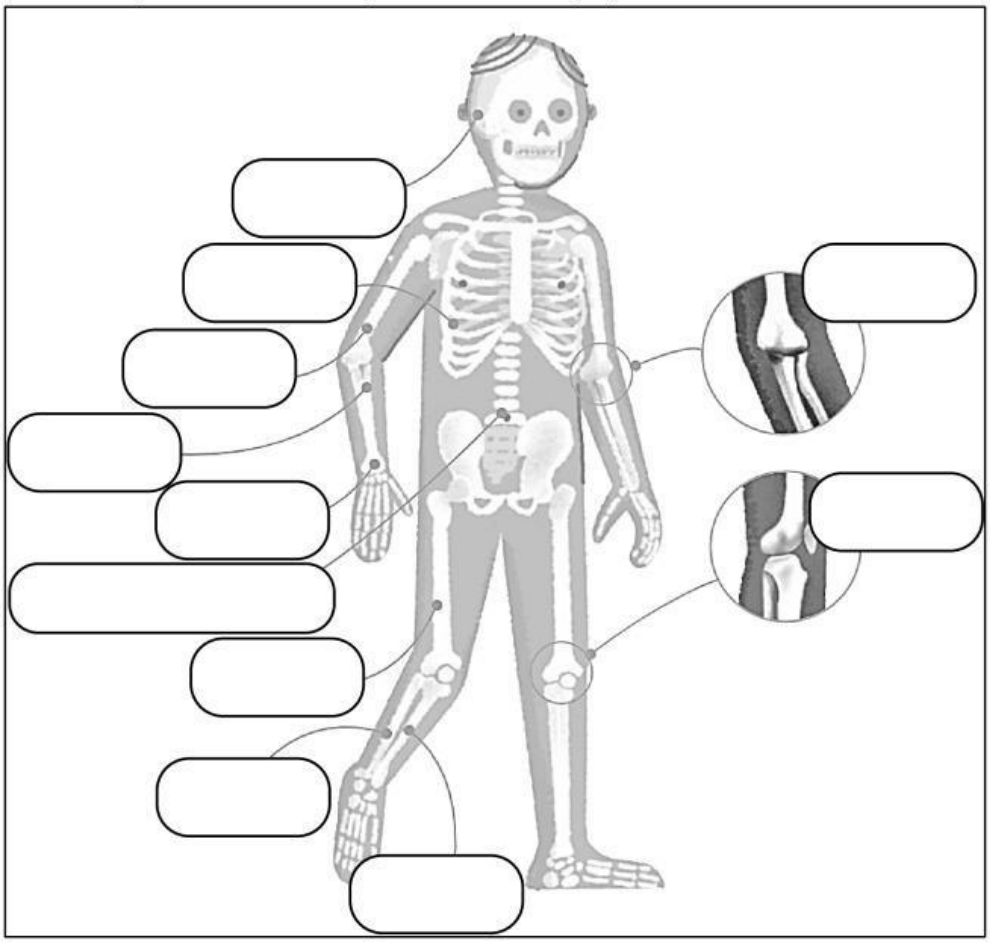

Escribe en el sitio que le corresponde los huesos y articulaciones. (14)

fémur

húmero

costillas

cúbito

rodilla

tibia

radio

codo

peroné

cráneo

columna vertebral

LIVEWORKSHEETS

18.

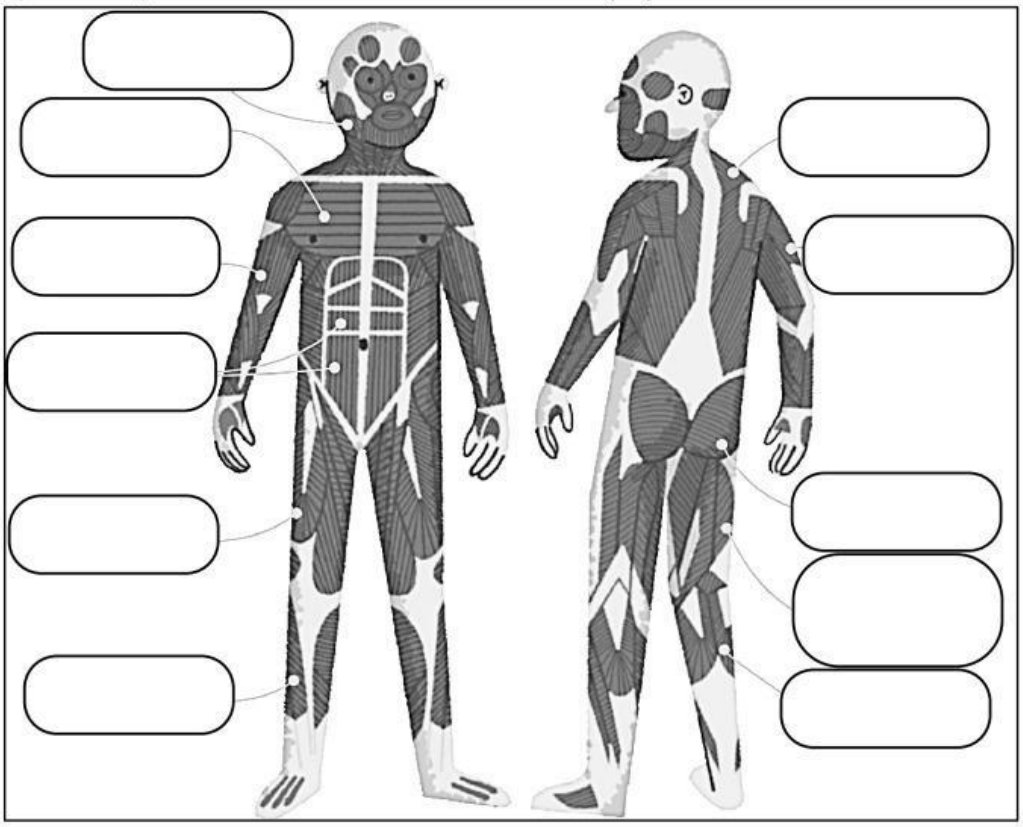

Escribe en el sitio que corresponda el nombre de estos músculos. (15)

cuádriceps

tríceps

trapecio

masetero

gemelo

bíceps femoral

abdominales

tibial

glúteo

pectoral

bíceps

19.

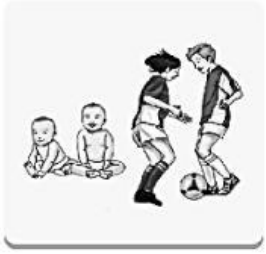

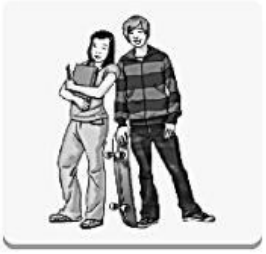

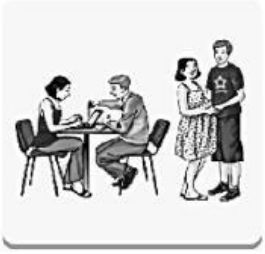

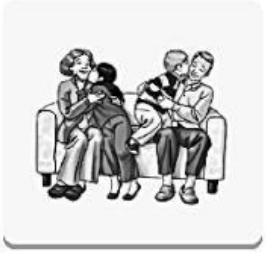

Escribe debajo de cada dibujo la etapa de la vida que le corresponde. (18-19)

LIVEWORKSHEETS