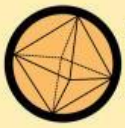

รูปเรขาคณิตต่อไปนี้เป็น รูปเรขาคณิตสองมิติ หรือ รูปเรขาคณิตสามมิติ

ข้อ	รูปเรขาคณิต	เลือกเพียงคำตอบเดียว
1	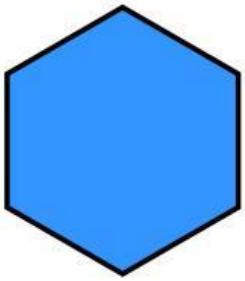	
2	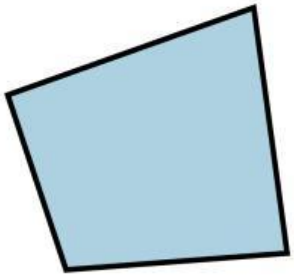	
3	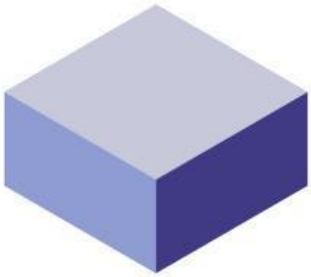	
4	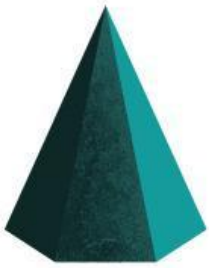	
5	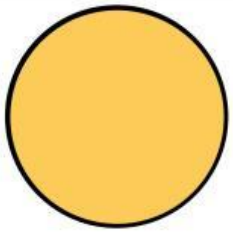	

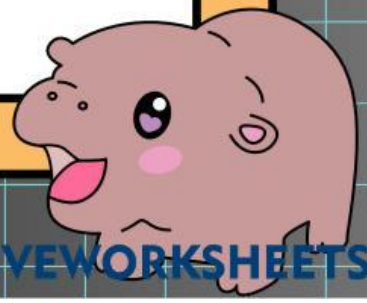

LIVEWORKSHEETS