Діагностувальна робота № 4

1.

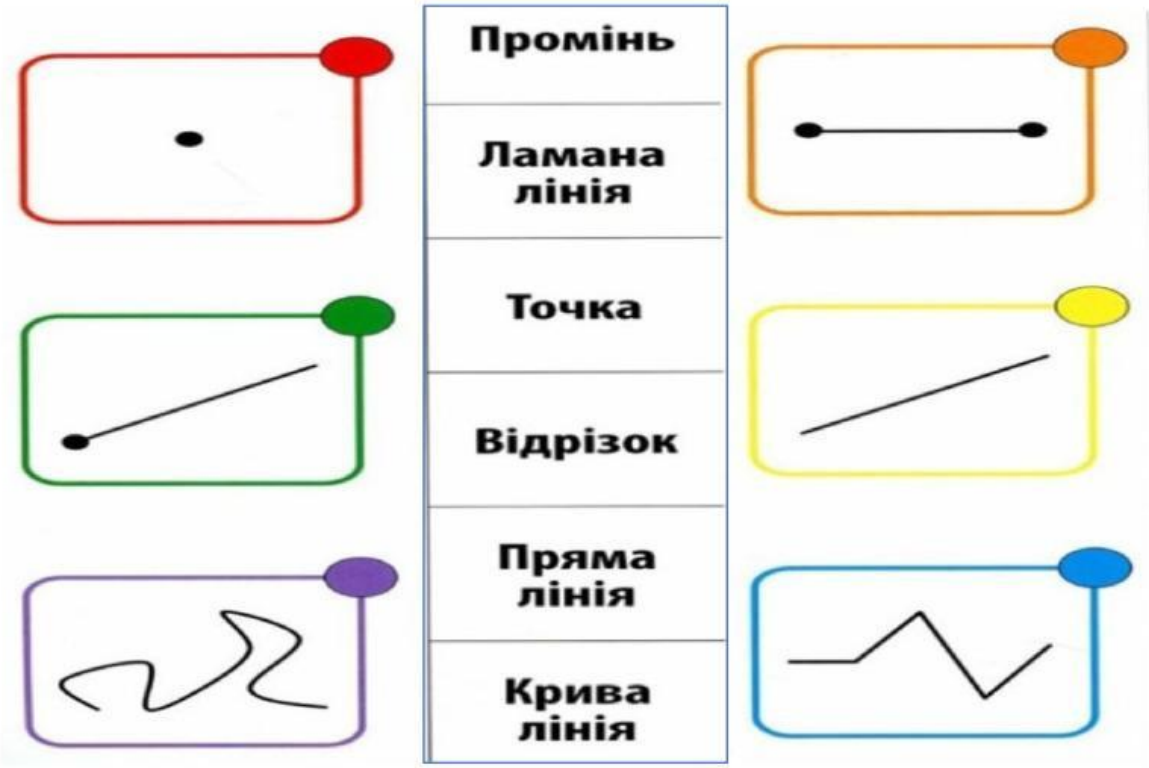

З’єднай зображення з назвою.

2.

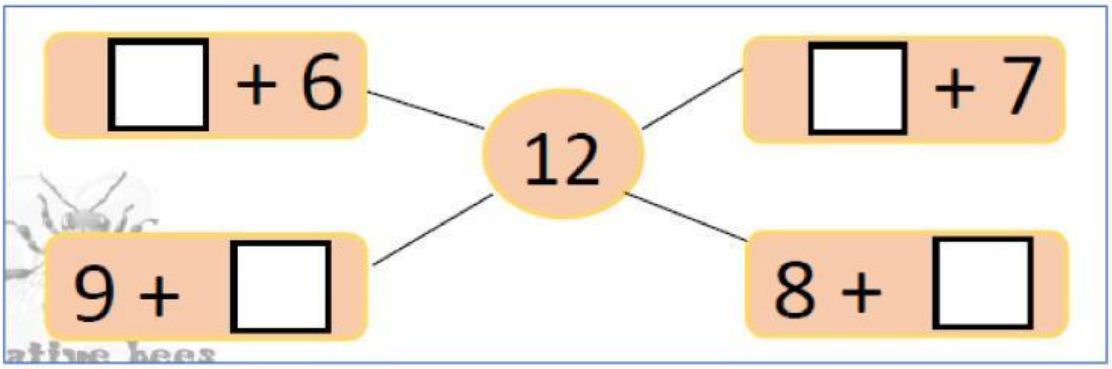

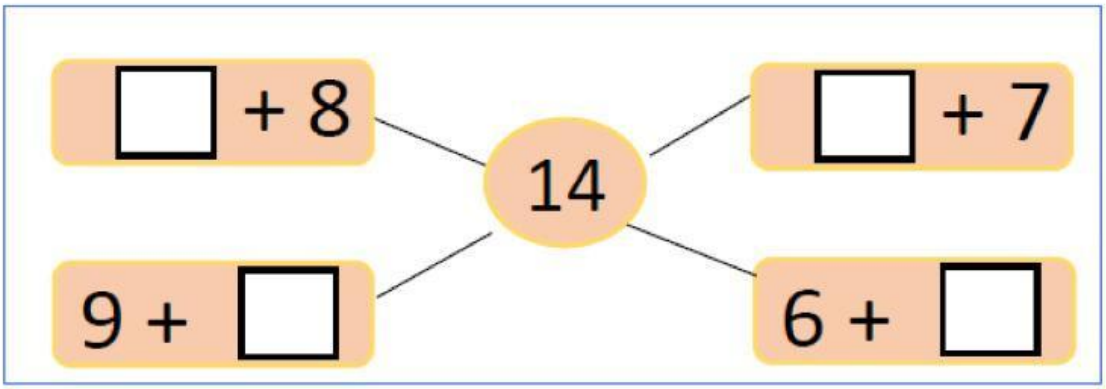

Встав пропущені числа

LIVEWORKSHEETS

3. Знайди значення виразів, записуй проміжні результати.

8 + 5 – 4 =

1 + 6 + 8 =

9 + 7 – 8 =

0 + 6 + 9 =

7 + 9 - 10 =

18 – 14 + 5 =

4. Запиши тільки віідповіді

6 + 6

збільш на 10

зменш на 10

8 + 6

7 + 7

збільш на 4

зменш на 1

9 + 9

5. Розв'яжи задачу.

На березі зібралась вся родина слонів: 1 тато слон, 3 слонихи мами і 9 слоненят. Скільки всього тварин налічується в родині слонів?

= ( )

Відповідь: в родині налічується слонів.

Мені було легко виконувати завдання (вкажи номери завдань)	
Я мав проблему із завданням	
Найскладнішим було завдання	

LIVEWORKSHEETS