Bài tập thêm trong phạm vi 5

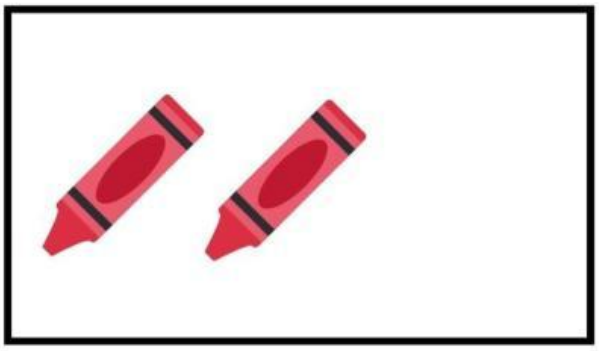

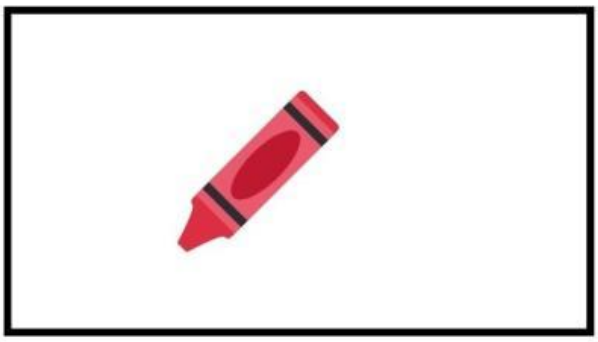

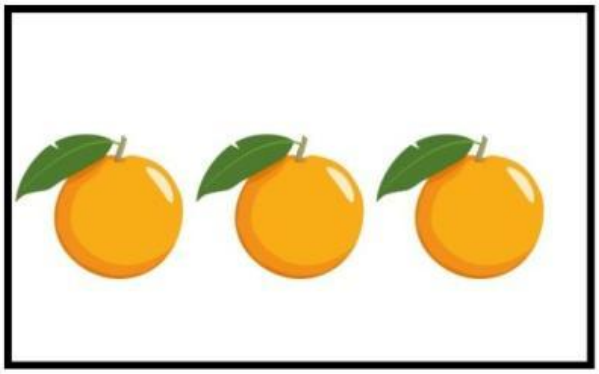

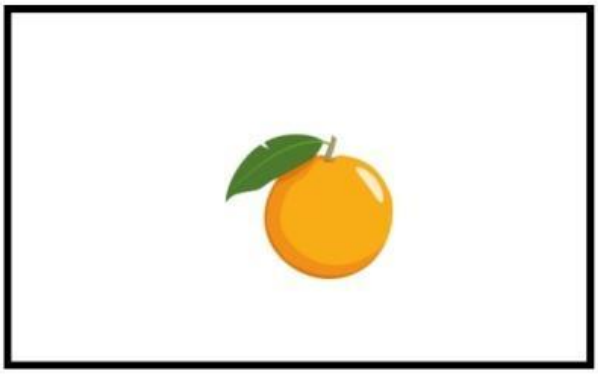

Bé hãy thêm các đối tượng ở 2 nhóm và chọn đúng các chữ số thích hợp vào ô vuông nhé!

1 2 3 4 5

LIVEWORKSHEETS