วิชาวิทยาการคำนวณ ชั้นประถมศึกษาปีที่ 1
ใบงาน เรื่อง การลองผิดลองถูก

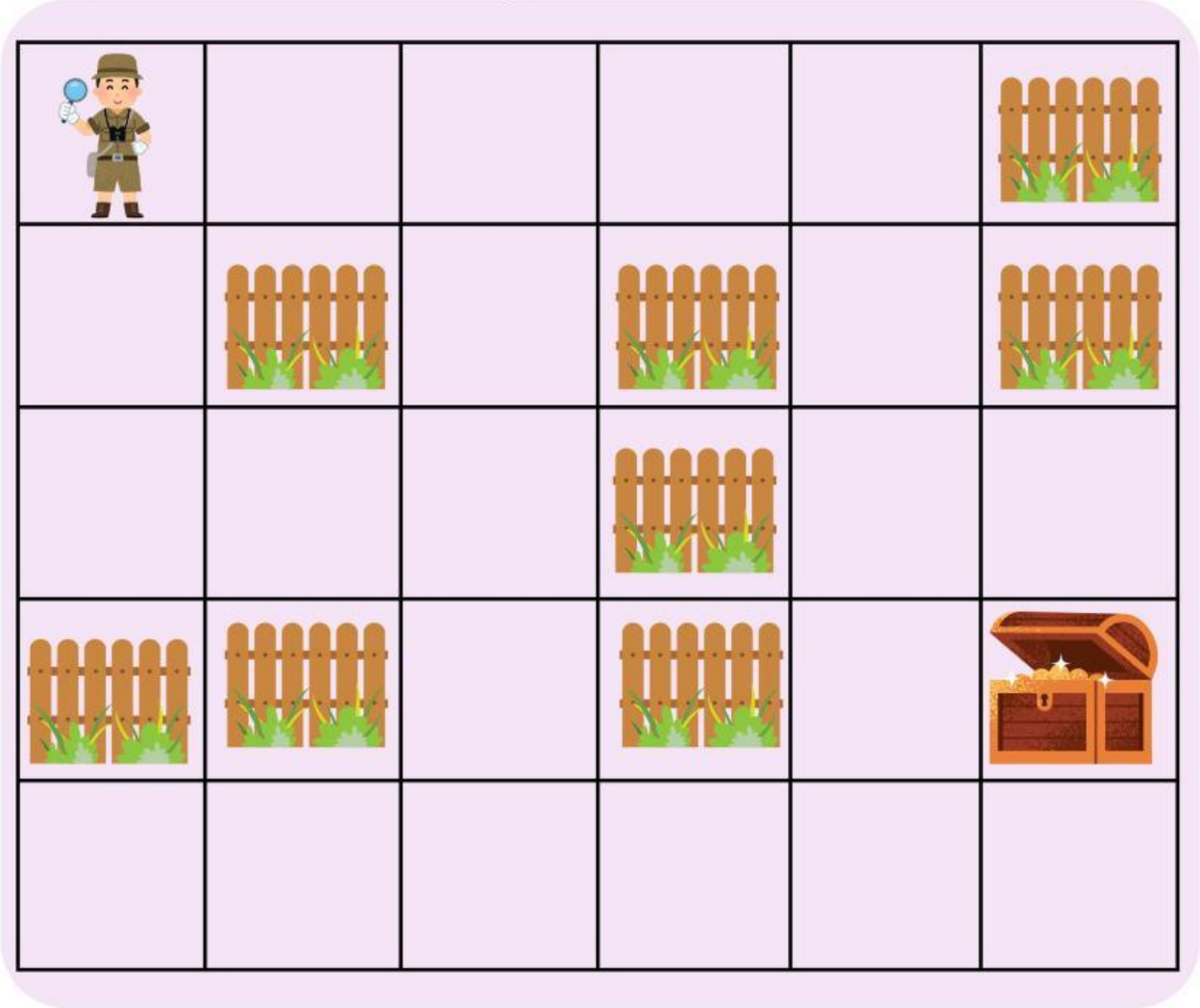

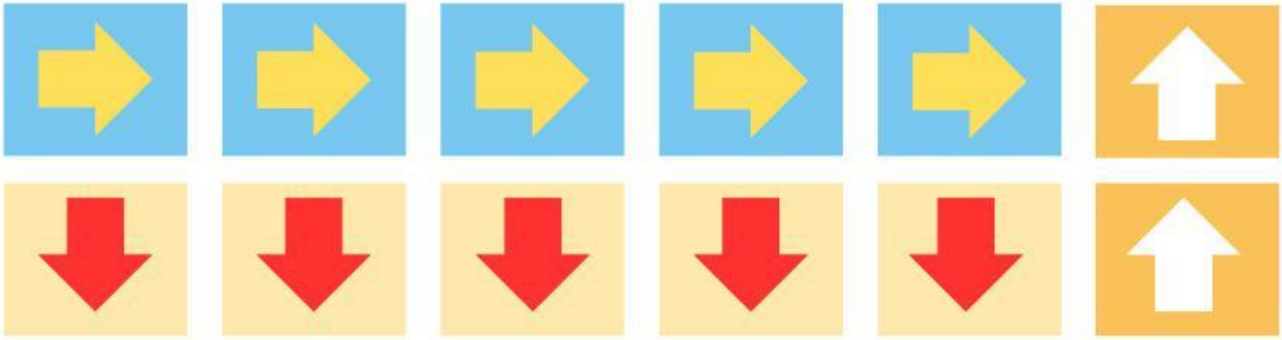

คำชี้แจง** ให้นักเรียนหาเส้นทางในการไปหาสมบัติ โดยหาเส้นทางที่สั้นที่สุด

ชื่อ-นามสกุล.....เลขที่.....ชั้น ป.1/.....

LIVEWORKSHEETS