Ejercicio1: Completa el siguiente crucigrama, haciendo uso de términos de movimiento circular uniforme.

Ejercicio 2: Clasifique los movimientos según la imagen presentada.

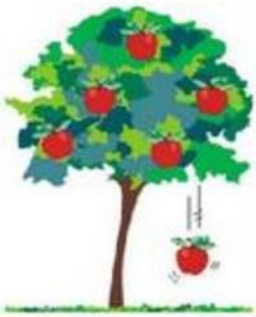

1

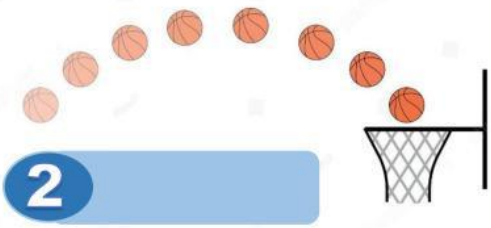

2

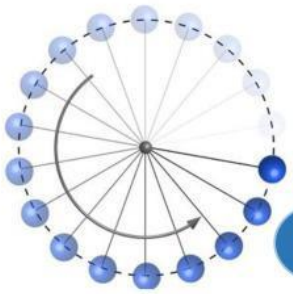

3

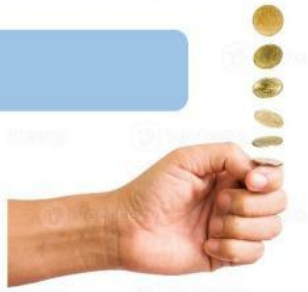

4

LIVEWORKSHEETS