ESCUELA EDUCACIÓN BÁSICA GRAL. VICENTE ANDA AGUIRRE
Recogimiento – Milagro - Atahualpa
CÓDIGO AMIE 07H00492

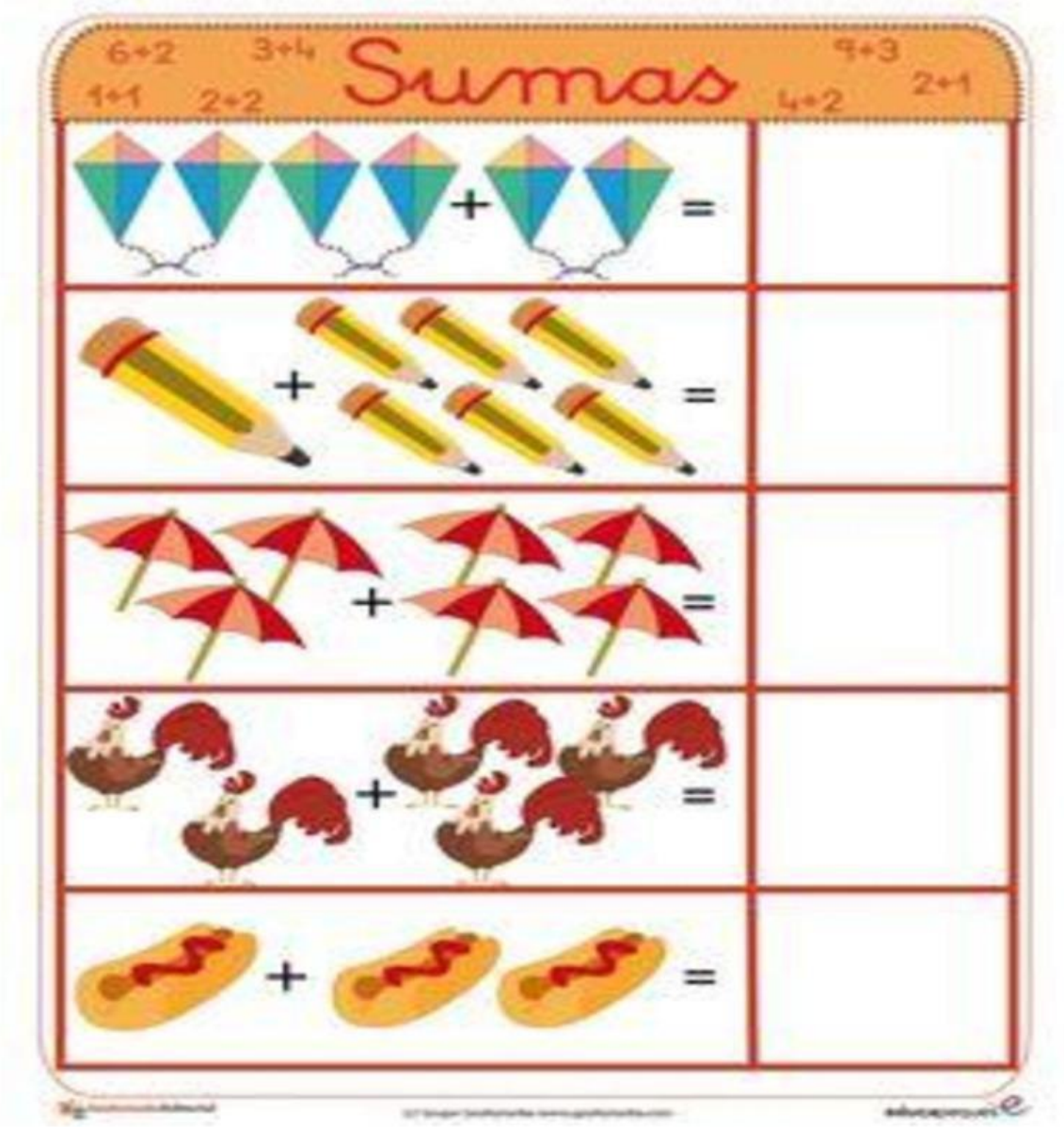

Realice las siguientes sumas y escriba el resultado

7	5	3	7	6

LIVEWORKSHEETS