Nombre:.....

Fecha:.....

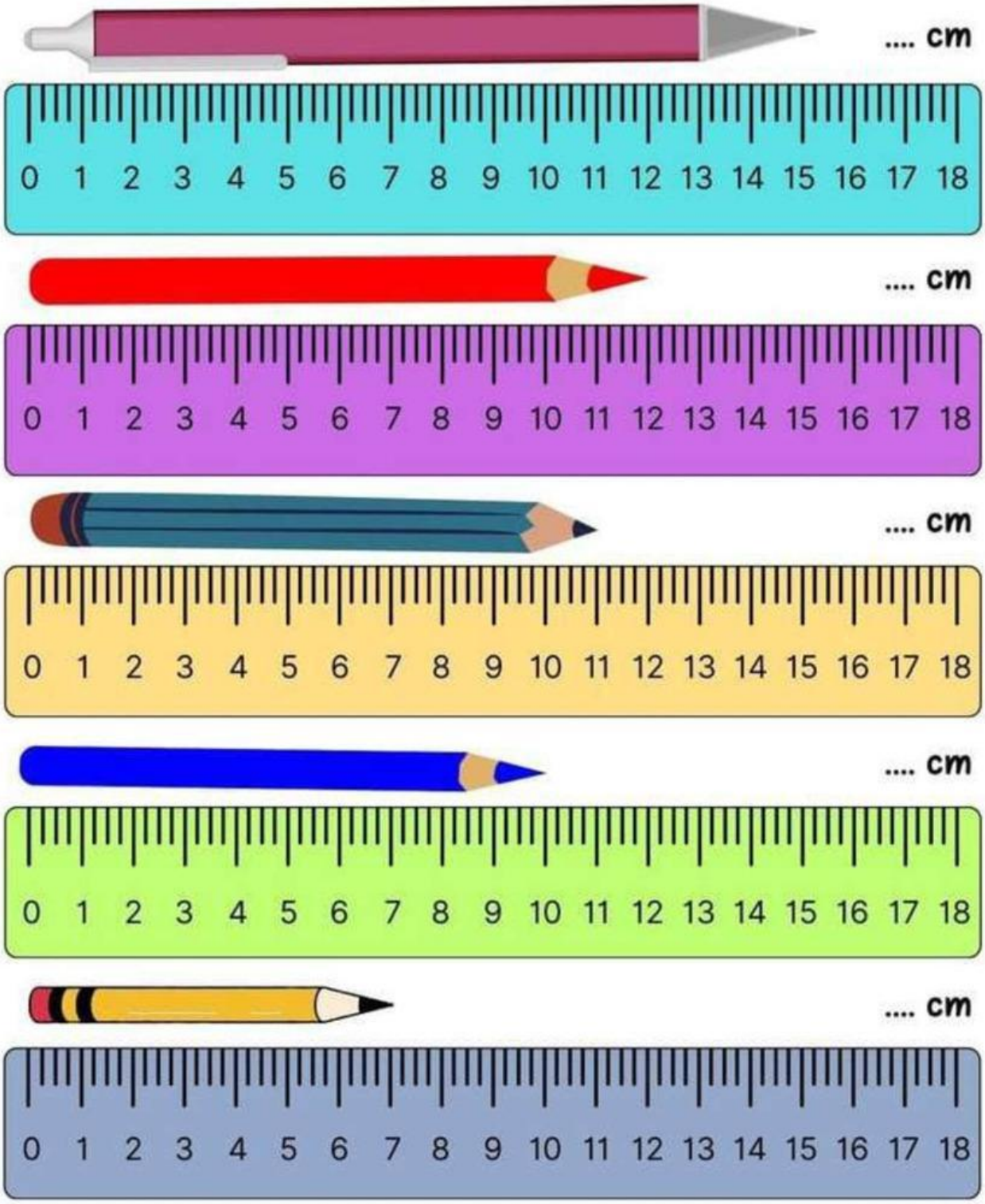

Observa los lapiceros e indica que medida tiene cada uno.

LIVEWORKSHEETS

Escribe los centimetros y milimetros que tiene cada imagen

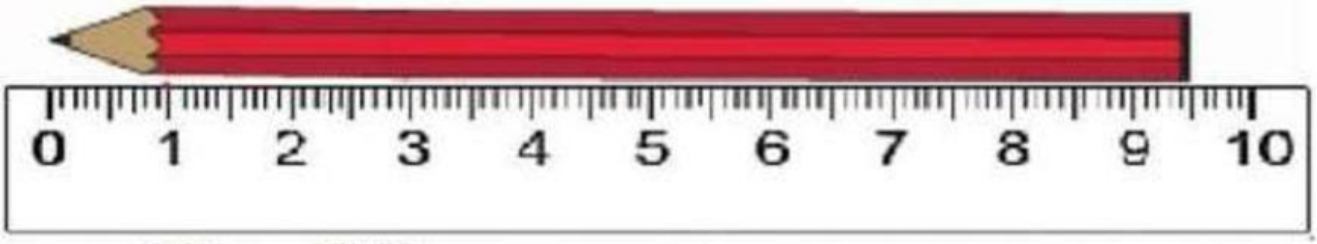

cm mm

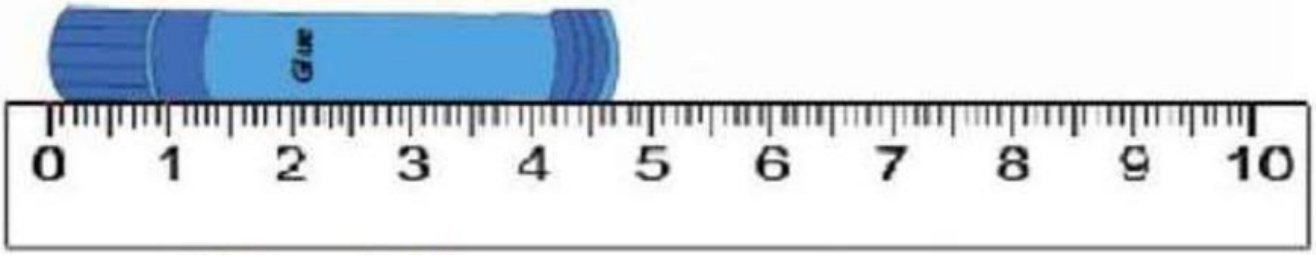

cm mm

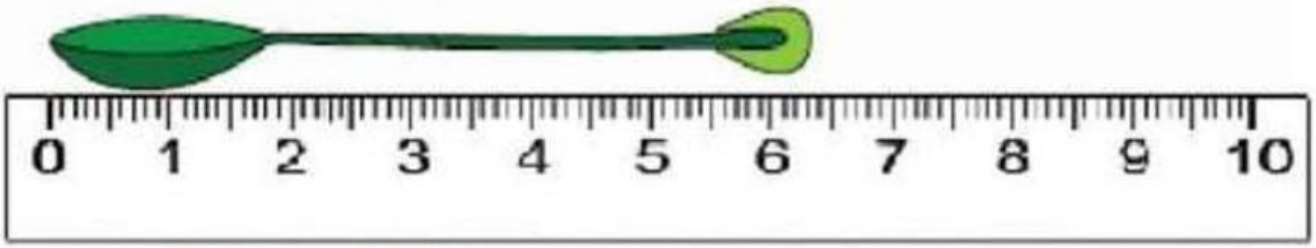

cm mm

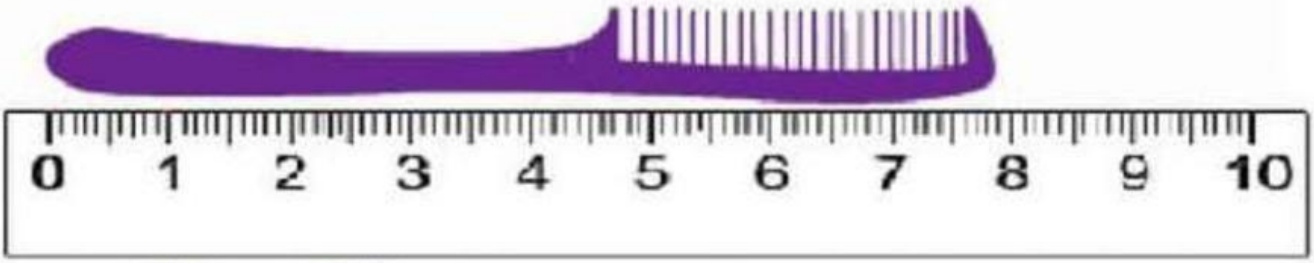

cm mm

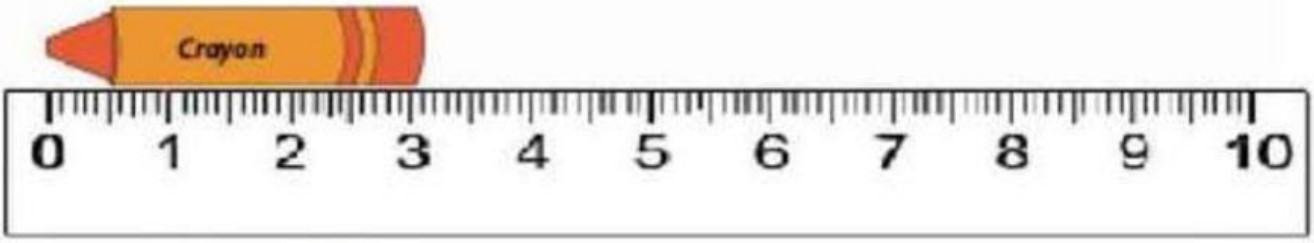

cm mm

LIVEWORKSHEETS

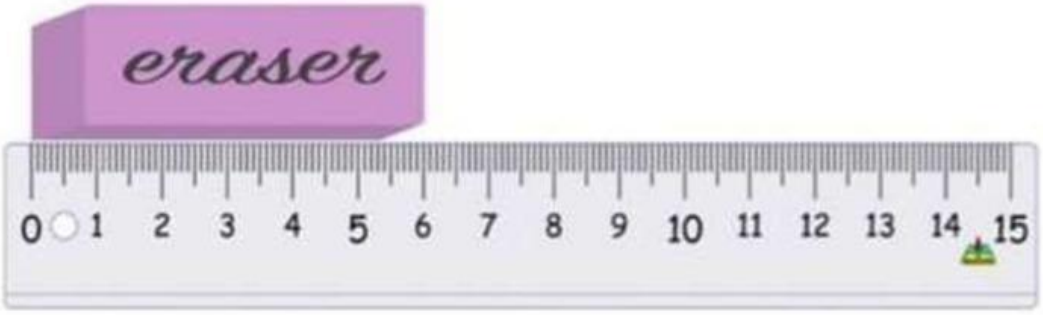

____ cm

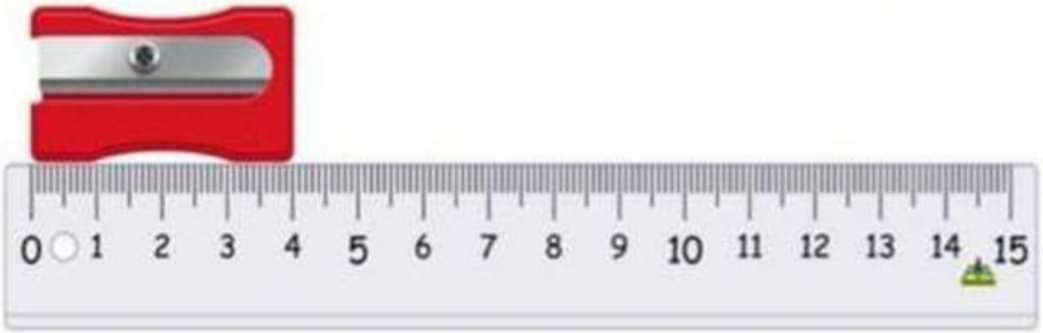

____ cm

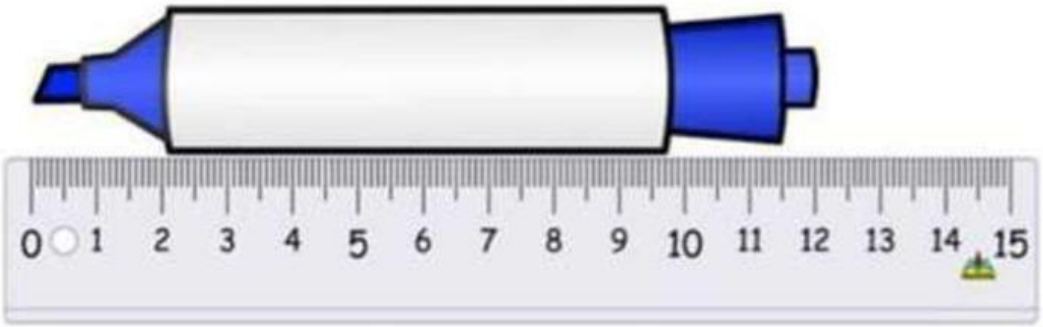

____ cm

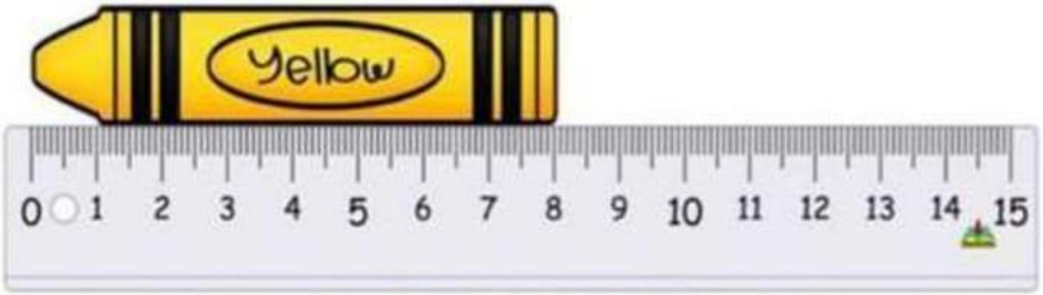

____ cm

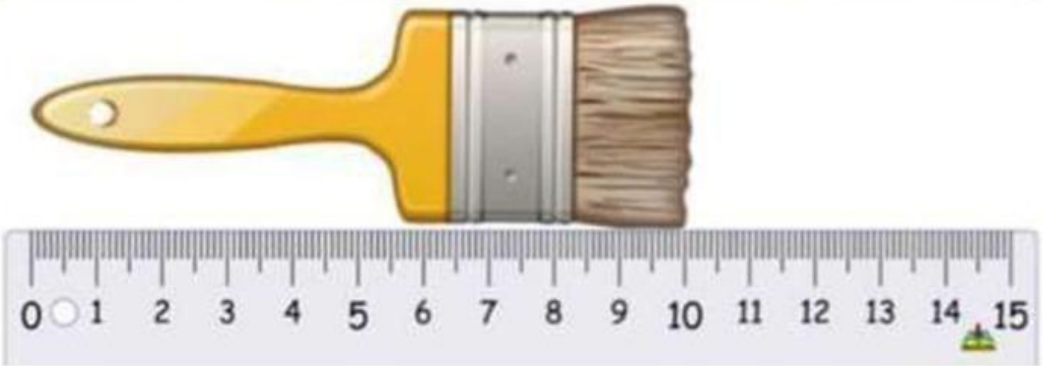

____ cm

LIVEWORKSHEETS

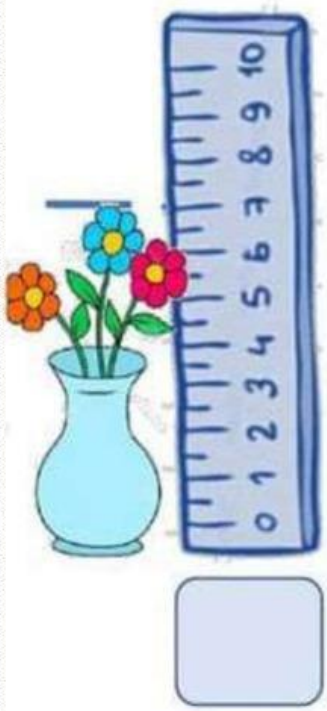

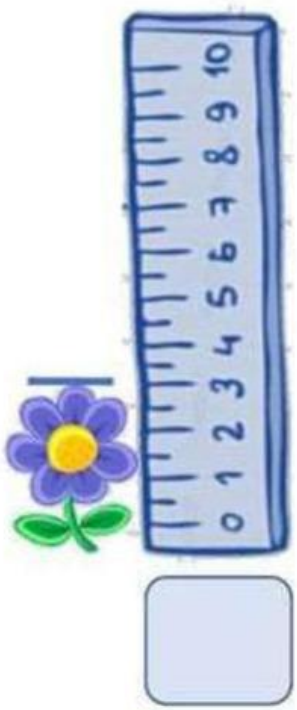

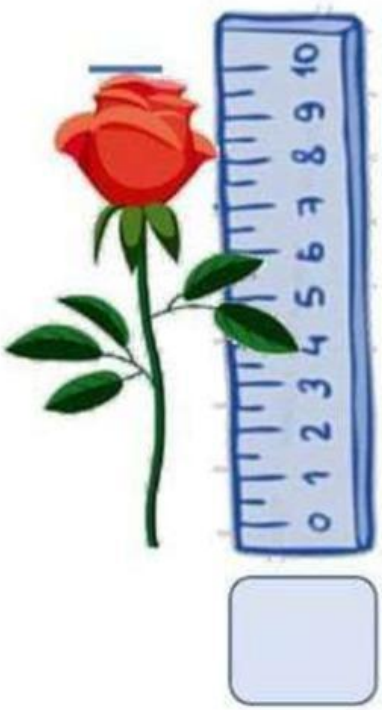

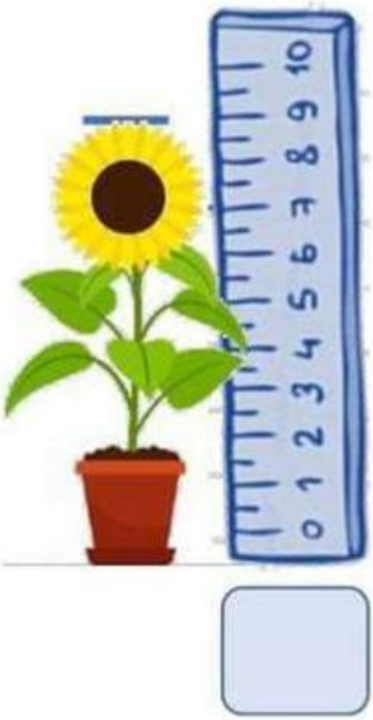

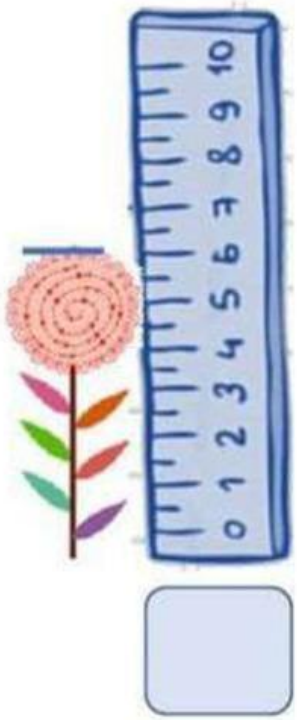

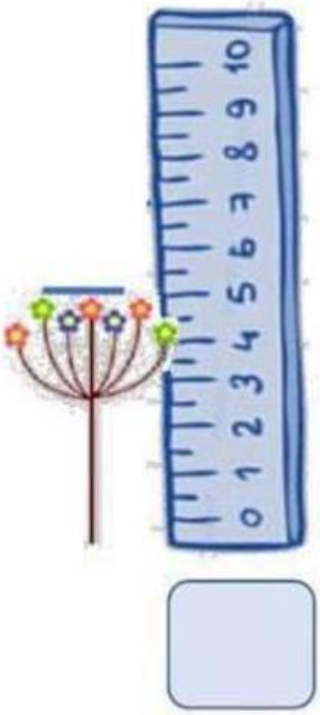

Escribe cuanto mide cada flor.

LIVEWORKSHEETS