UNIDAD EDUCATIVA BILINGÜE INTERNATIONAL SCHOOL

NOMBRE:	
ÁREA:	

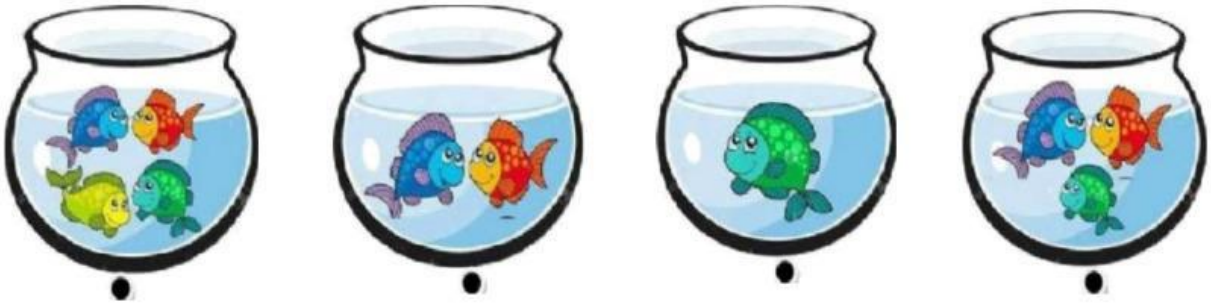

Cuenta los peces luego une cada número con la cantidad de peces correspondientes.

1 4 3 2

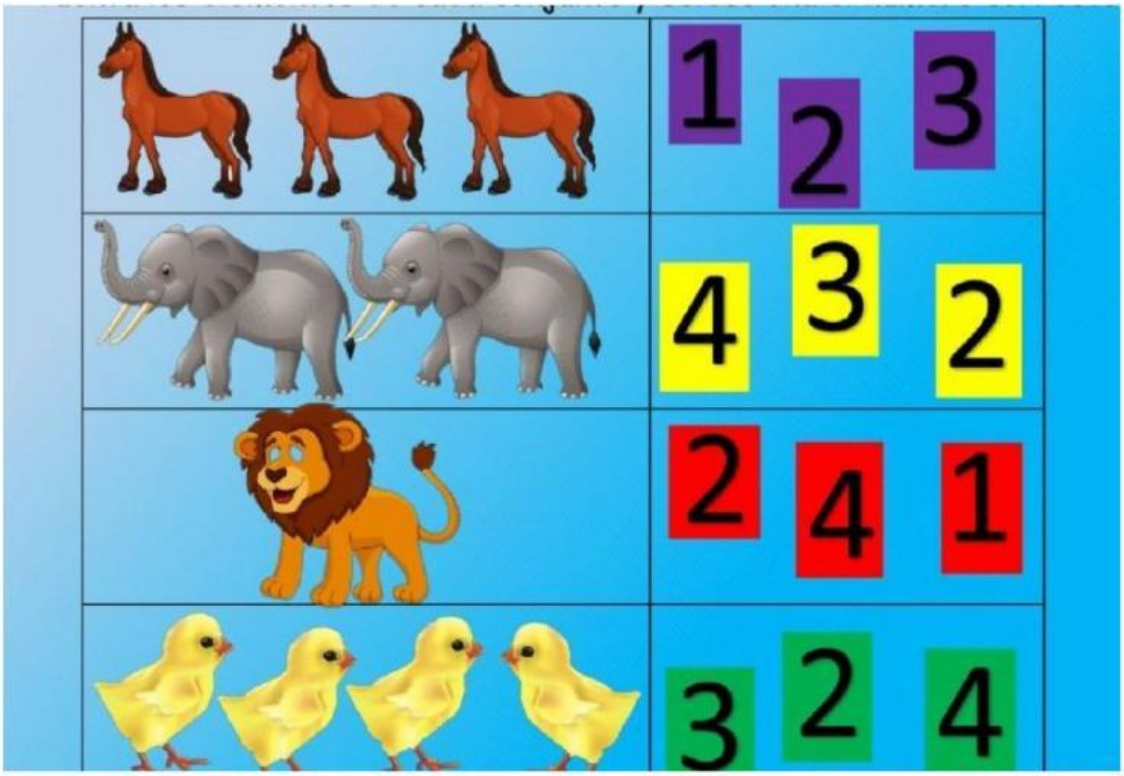

Cuenta los elementos de cada conjunto y selecciona el número correcto

LIVEWORKSHEETS

Selecciona el número que corresponde a la cantidad de puntos en cada dado.

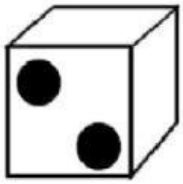

1	2	3	4

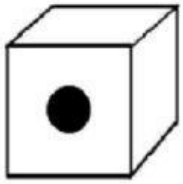

1	2	3	4

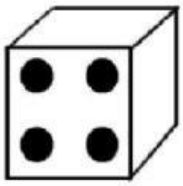

1	2	3	4

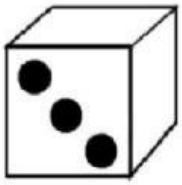

1	2	3	4

Cuenta los elementos de cada conjunto y escribe el número correspondiente.

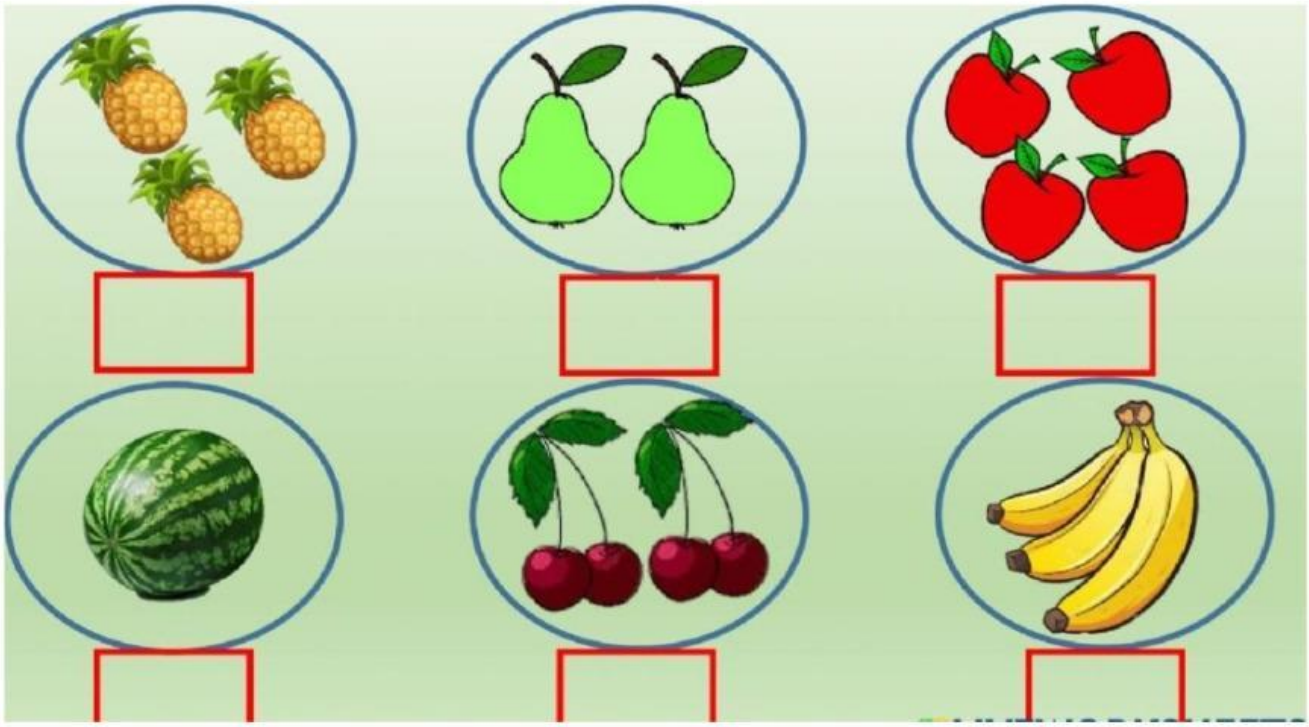

LIVEWORKSHEETS