Liceo El Rosal
Evaluación de Geometría
Segundo Periodo 2024
Grado 3A
Docente: Pilar González

Nombre: _____ **Fecha:** _____

1.

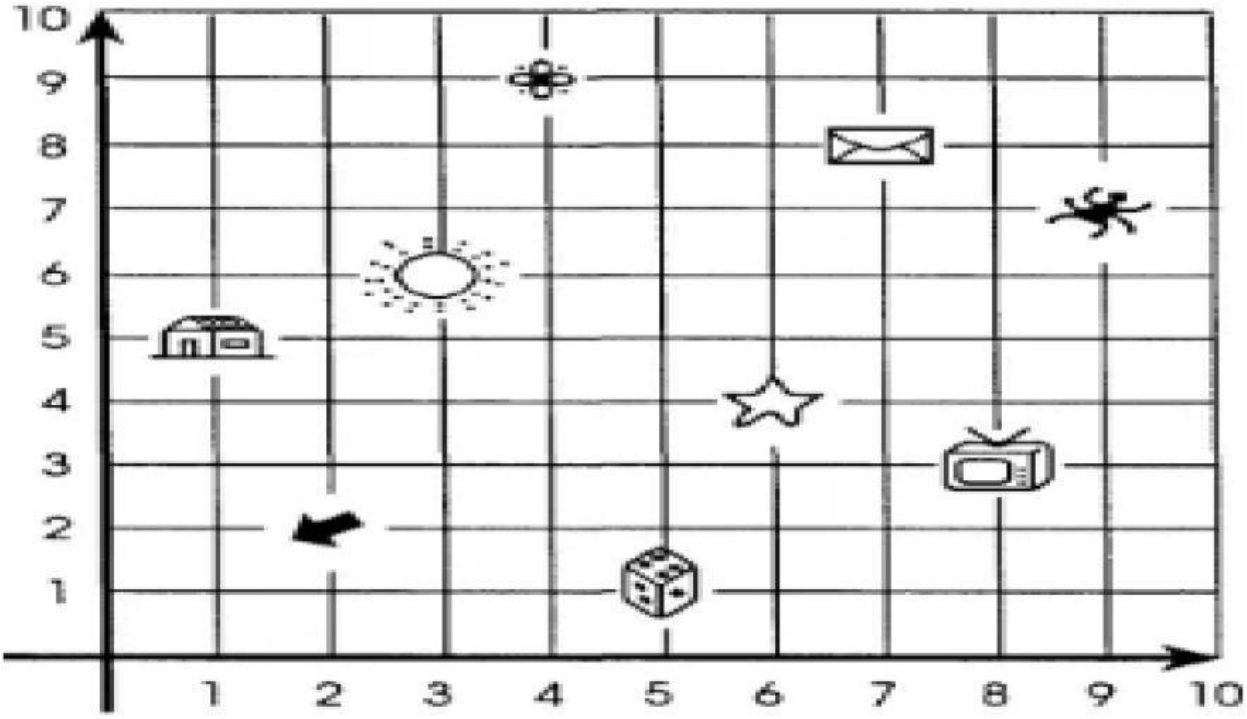

Escribe las coordenadas de las figuras que están en el plano cartesiano y colorea:

(,) (,) (,)

(,) (,) (,)

(,) (,) (,)

2.

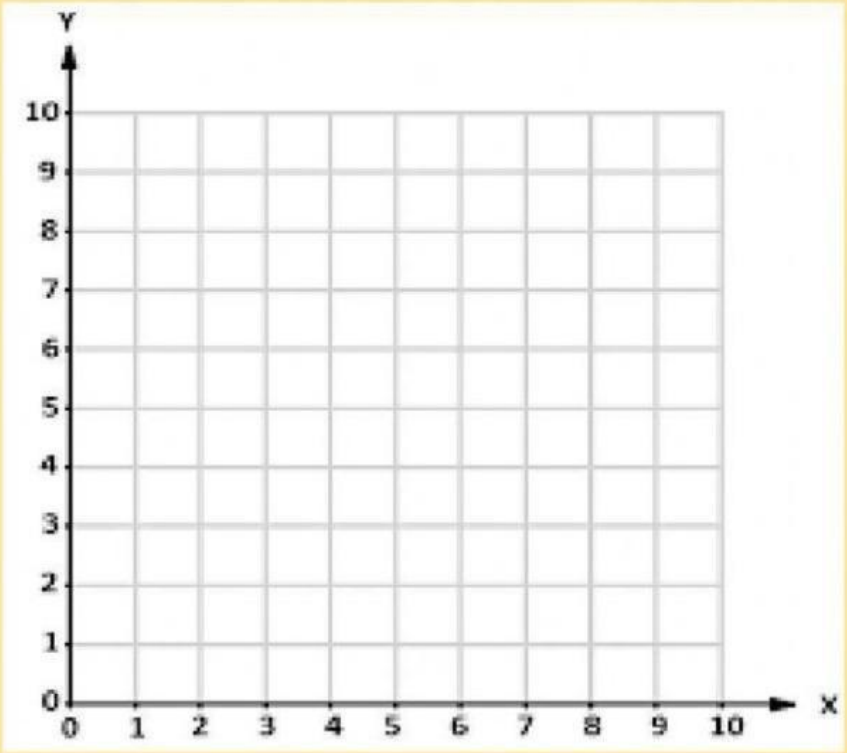

Ubica los puntos en el plano cartesiano:

LIVEWORKSHEETS

Arrastra cada esfera de color a la coordenada que corresponde y descubre la figura oculta.

- (5, 1)
- (3, 3)
- (3, 5)
- (5, 7)
- (7, 7)
- (9, 5)
- (9, 3)
- (7, 1)

3.

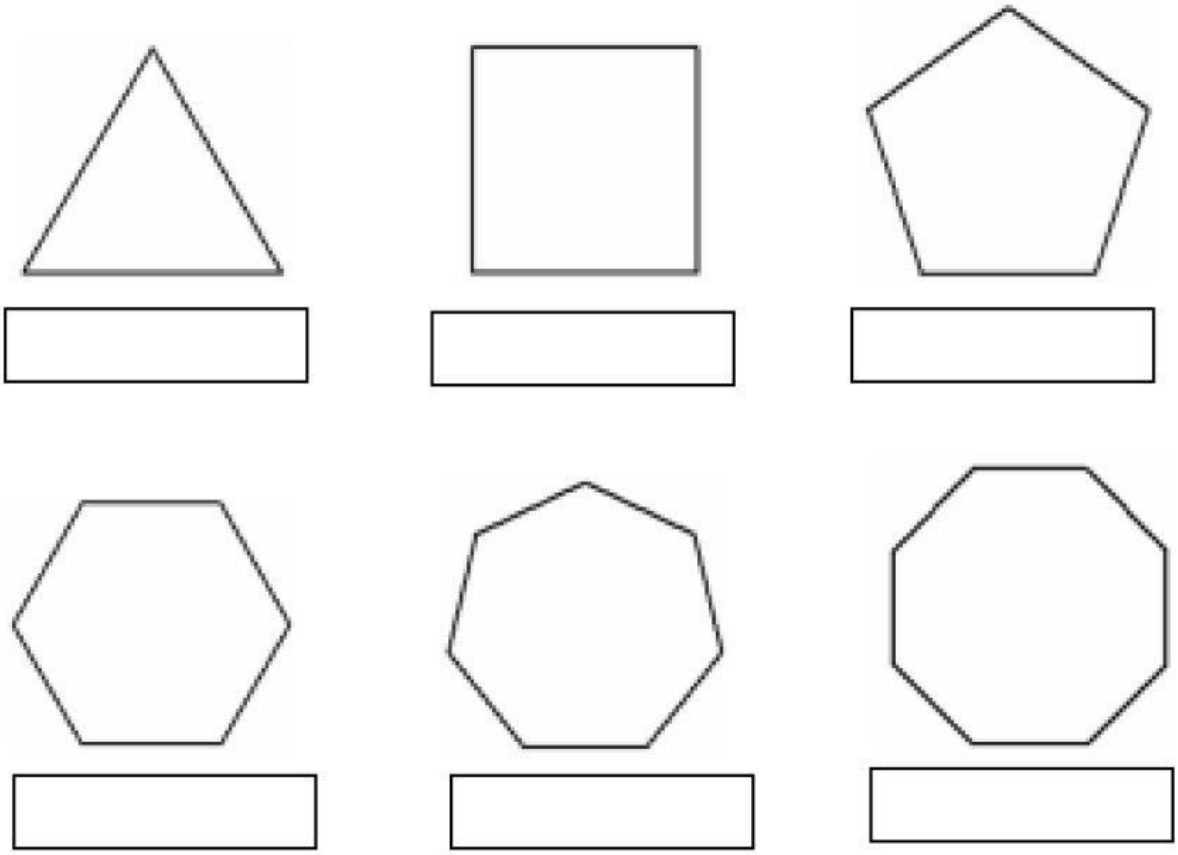

Escribe el nombre de los siguientes polígonos y coloréalos:

4. Completa, une para formar las figuras y colorea:

LIVEWORKSHEETS

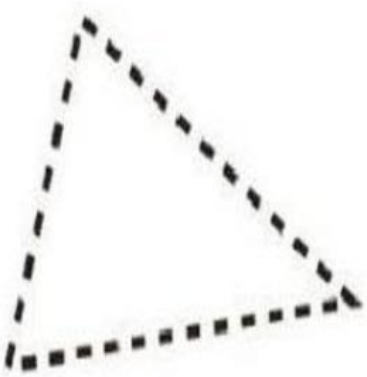

lados

vértices

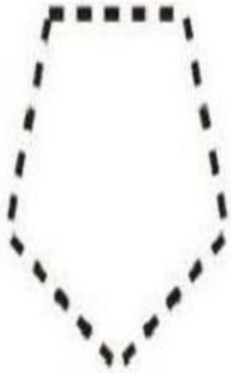

lados

vértices

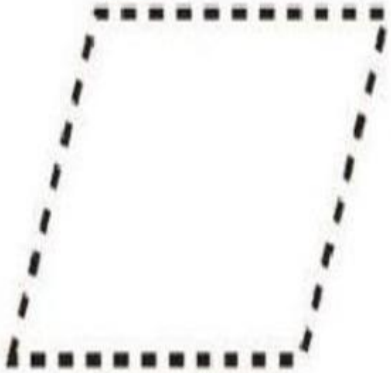

lados

vértices

LIVEWORKSHEETS