Kurikulum Merdeka

LKPD

SDN 3 KEDAWUNG/B 2024-2025

Tema : Tumbuhan, Sumber Kehidupan di Bumi

Nama : _____

Kelas : _____

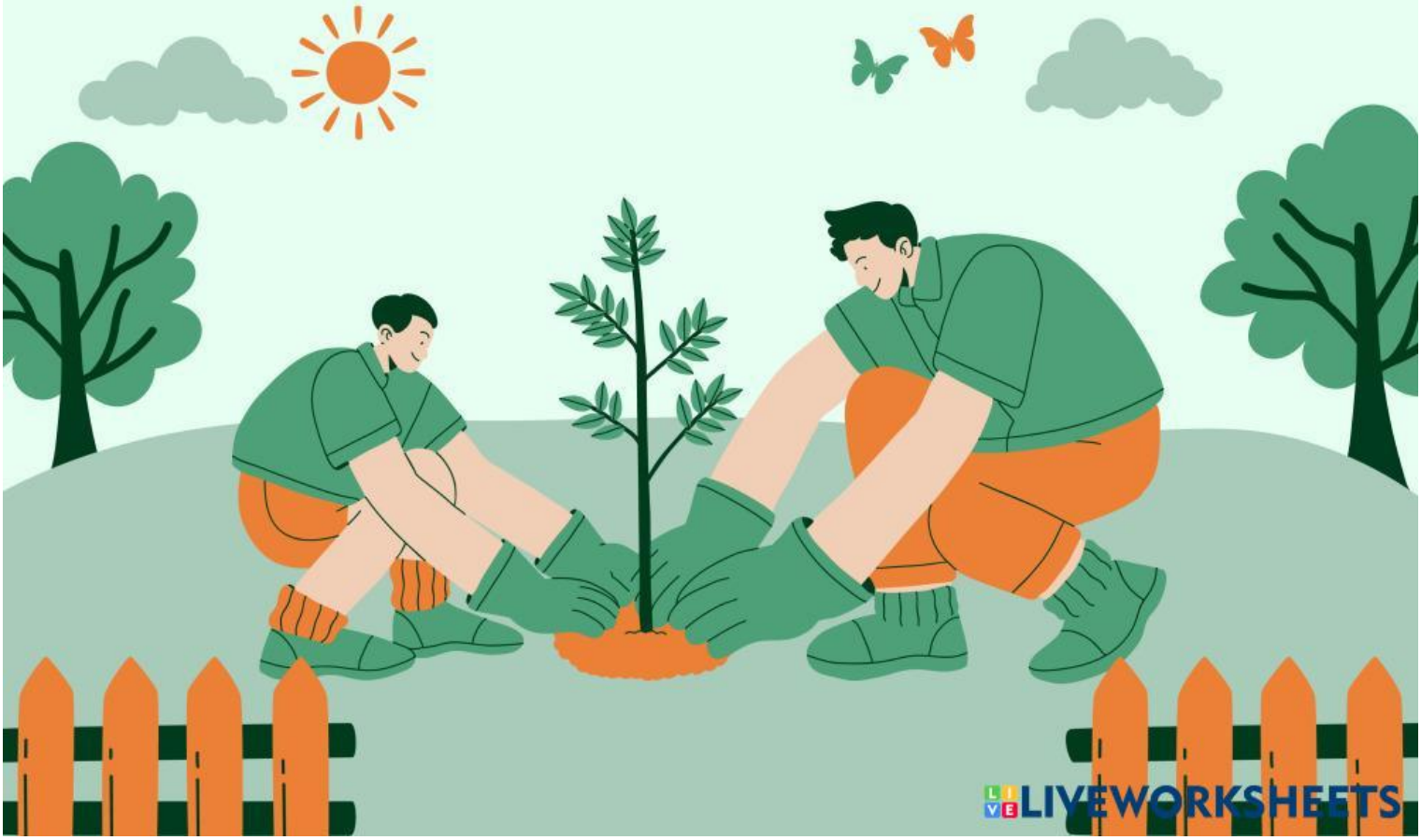

LIVEWORKSHEETS

Bagian Tumbuhan

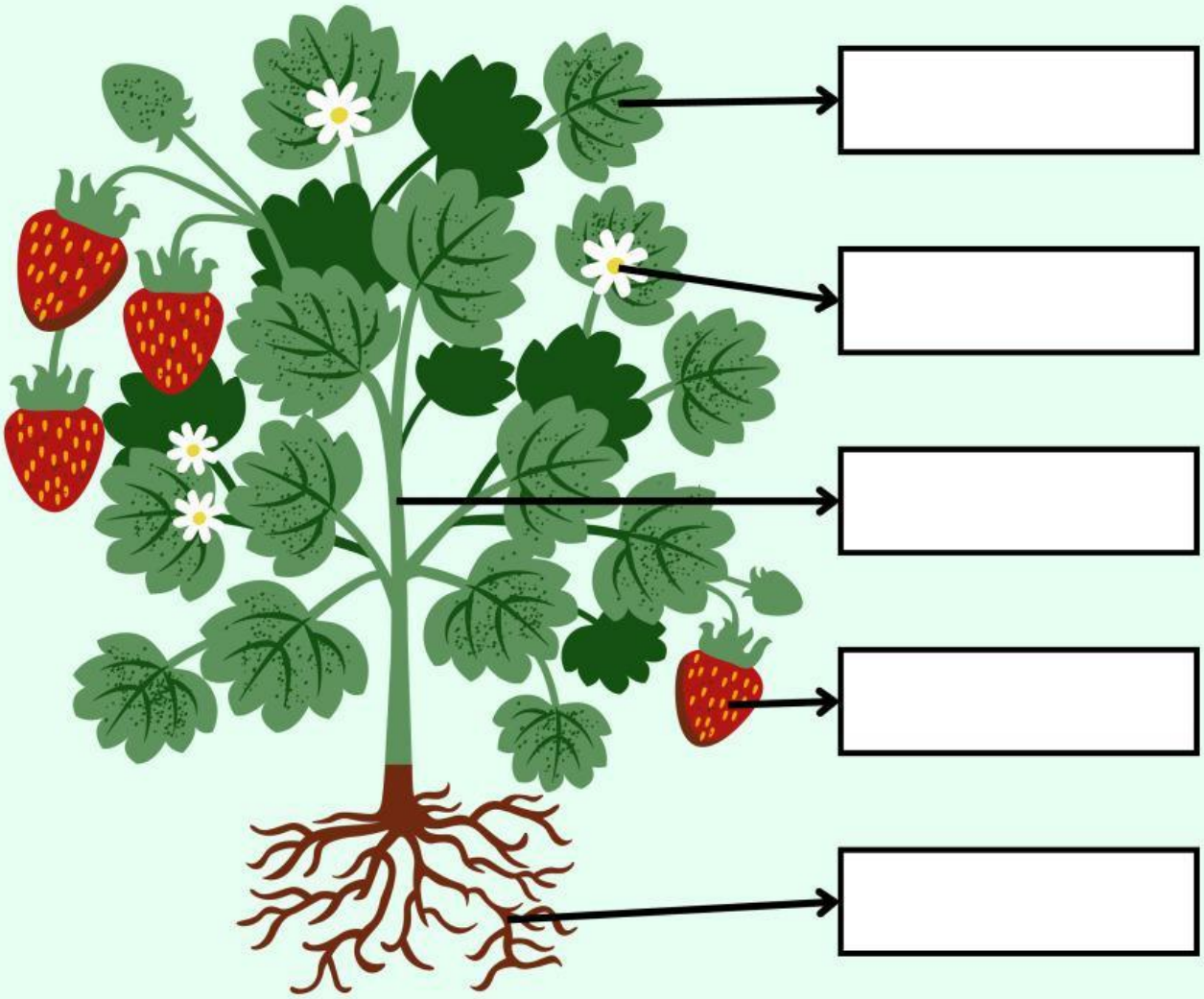

Tuliskan nama-nama bagian tumbuhan yang tepat pada kotak yang tersedia!

Daftar Kata:

akar	bunga	daun	batang	buah

LIVEWORKSHEETS

Fungsi Bagian Tumbuhan

Pasangkan bagian tumbuhan dengan fungsinya yang sesuai!

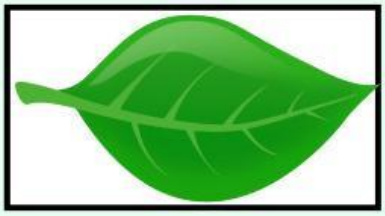

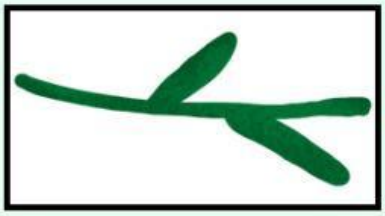

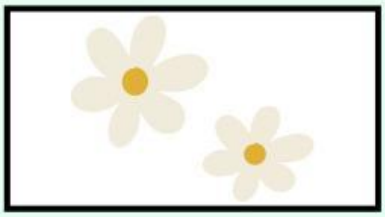

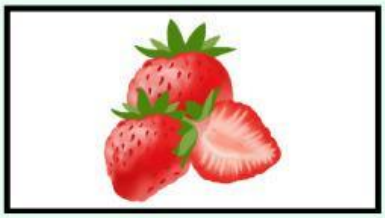

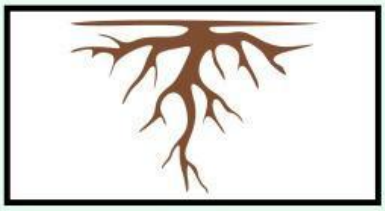

- menyerap nutrisi dan air dari dalam tanah
- menghantarkan air dari akar ke semua bagian tumbuhan lainnya
- alat bantu penyebaran biji
- tempat terjadinya fotosintesis
- tempat perkembangbiakan tumbuhan

LIVEWORKSHEETS

Fotosintesis Tumbuhan

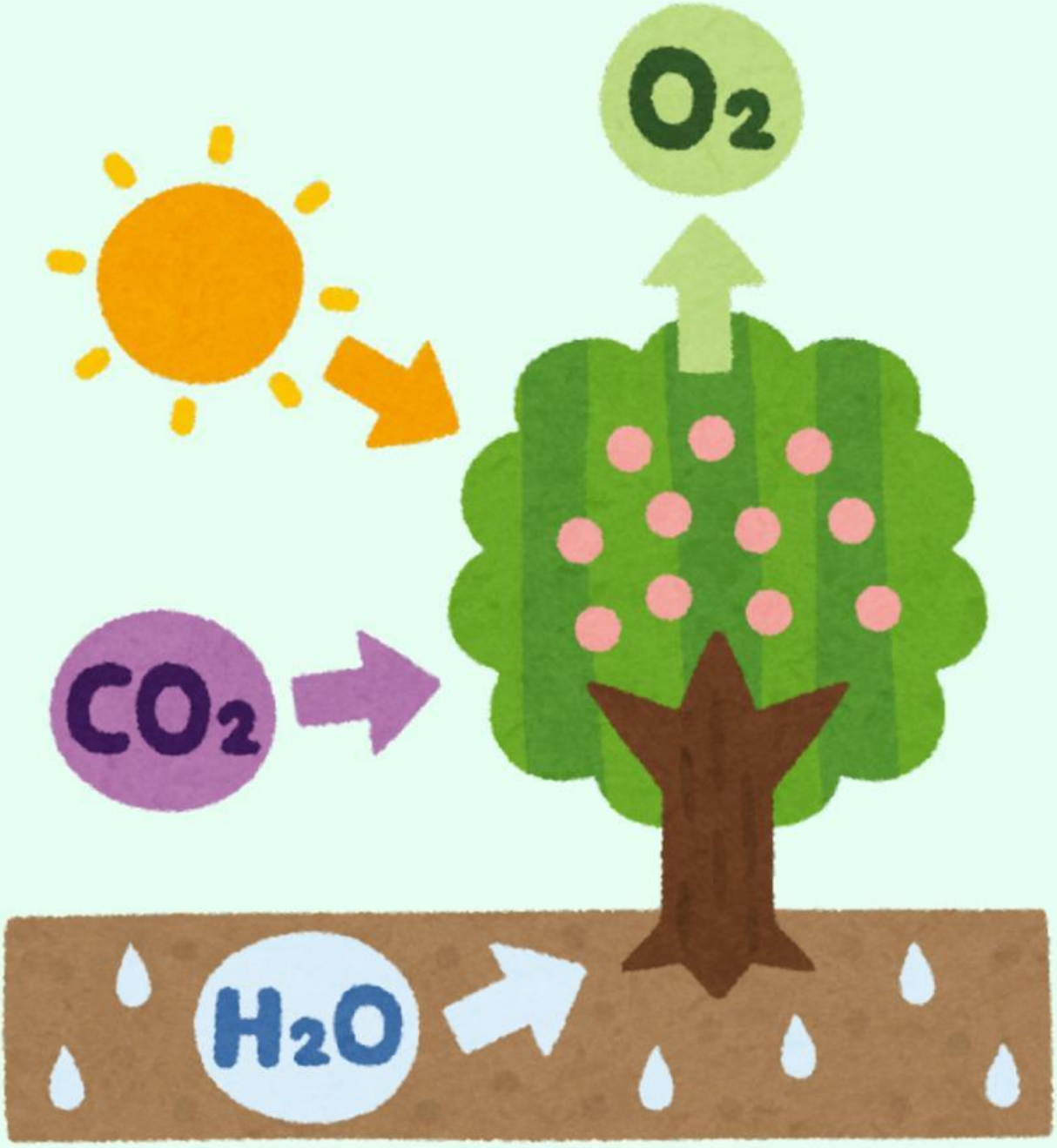

Perhatikan proses fotosintesis dibawah ini dan kerjakan soal-soalnya!

LIVEWORKSHEETS

1. Yang dibutuhkan tanaman untuk berfontosintesis

- [ ] matahari
- [ ] tanah
- [ ] bulan
- [ ] klorofil
- [ ] air
- [ ] karbon dioksida

2. Setelah semua bahan terkumpul, daun akan memasak bahan-bahan tersebut di bagian daun yang bernama

_____

3. Hasil dari proses fotosintesis yaitu

speak here

LIVEWORKSHEETS