Liceo El Rosal
Evaluación de Geometría
Primer Periodo 2024
Grado 3A y B

Nombre: _____ Fecha: _____

1.

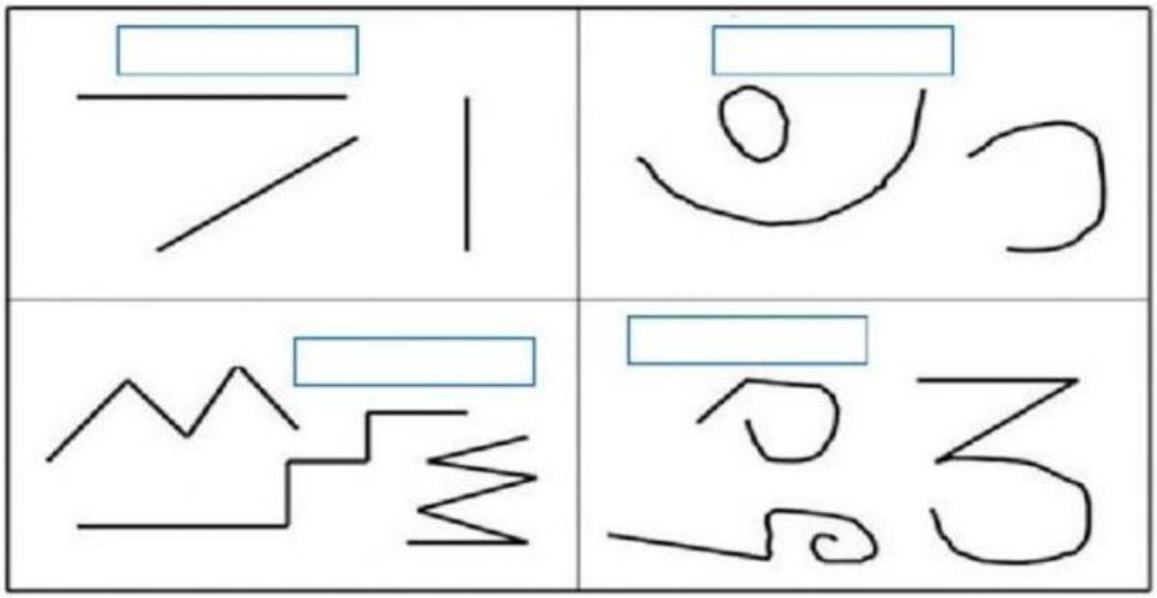

Escribe las clases de líneas y repísalas con colores:

2.

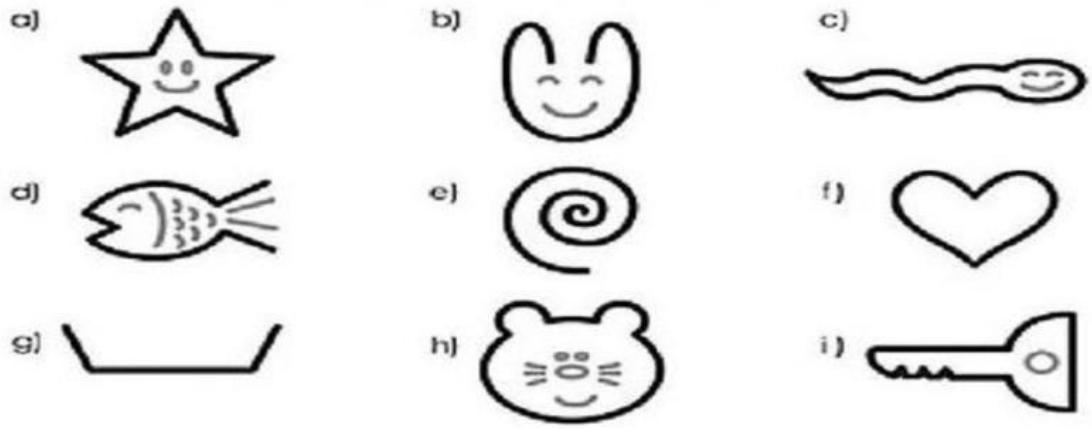

¿Cuáles son las líneas abiertas y cerradas? Selecciona las cerradas:

3.

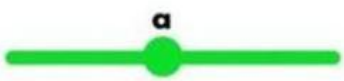

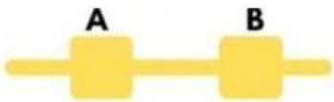

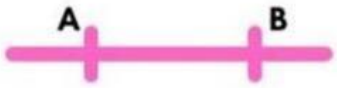

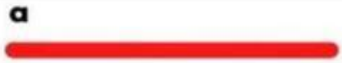

Escribe los nombres para las siguientes rectas:

LIVEWORKSHEETS

a

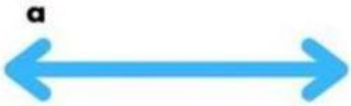

4.

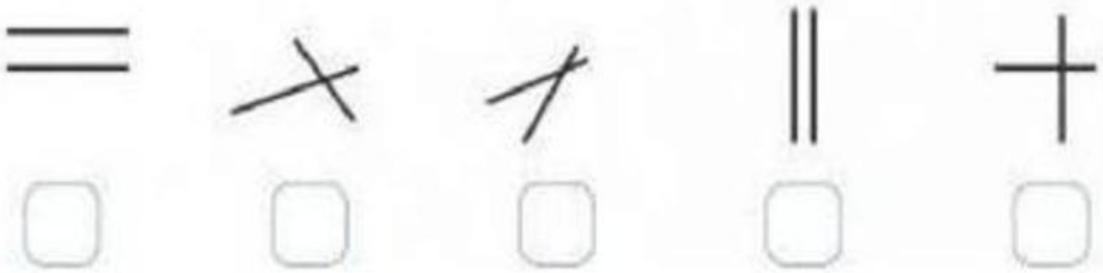

Selecciona las rectas paralelas:

5.

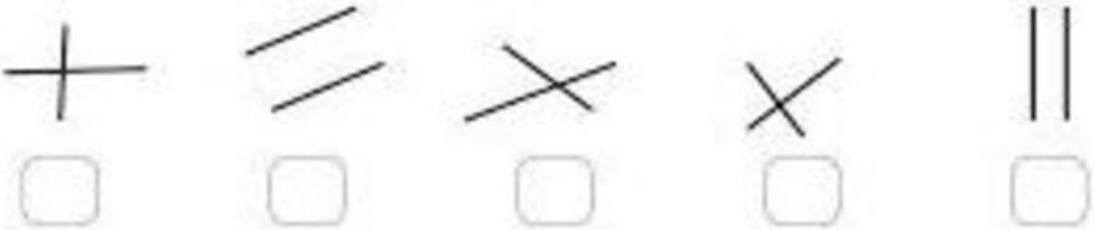

Selecciona las rectas secantes:

6.

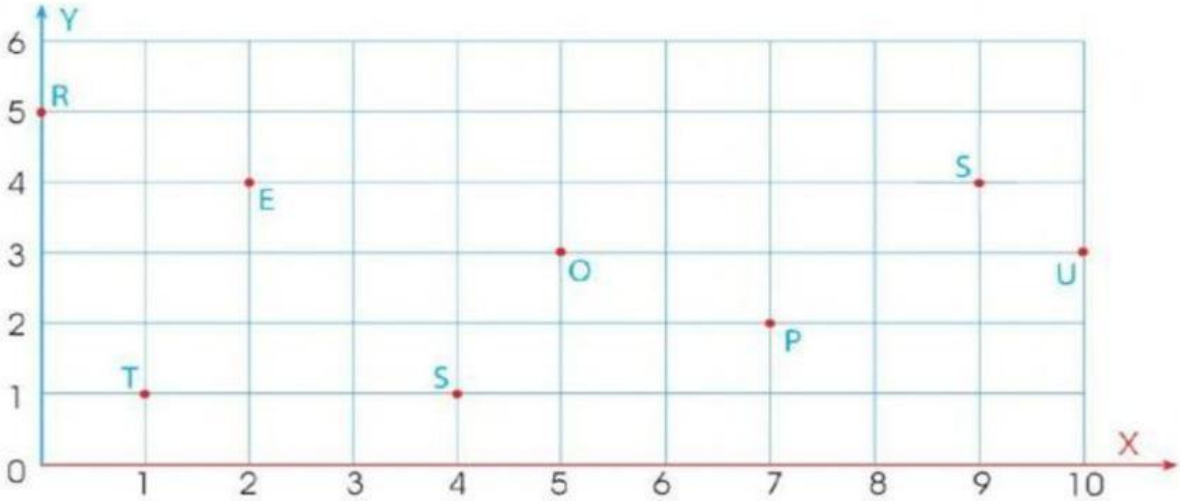

Observa las letras en el plano cartesiano y descubre el mensaje oculto, según indican las coordenadas:

(2;4)	(0;5)	(2;4)	(4;1)

(0;5)	(2;4)	(9;4)	(7;2)	(2;4)	(1;1)	(10;3)	(5;3)	(4;1)	(5;3)

LIVEWORKSHEETS