LKPD

(Lembar Kerja Peserta Didik)

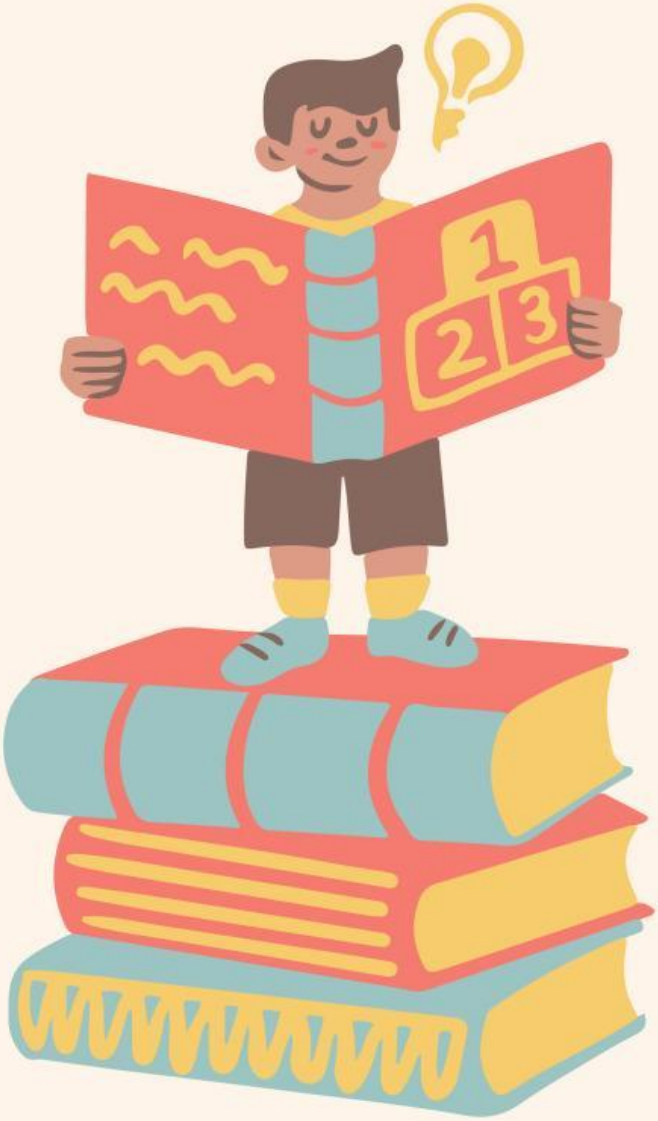

Nama :

Kelas :

No. Absen :

LIVEWORKSHEETS

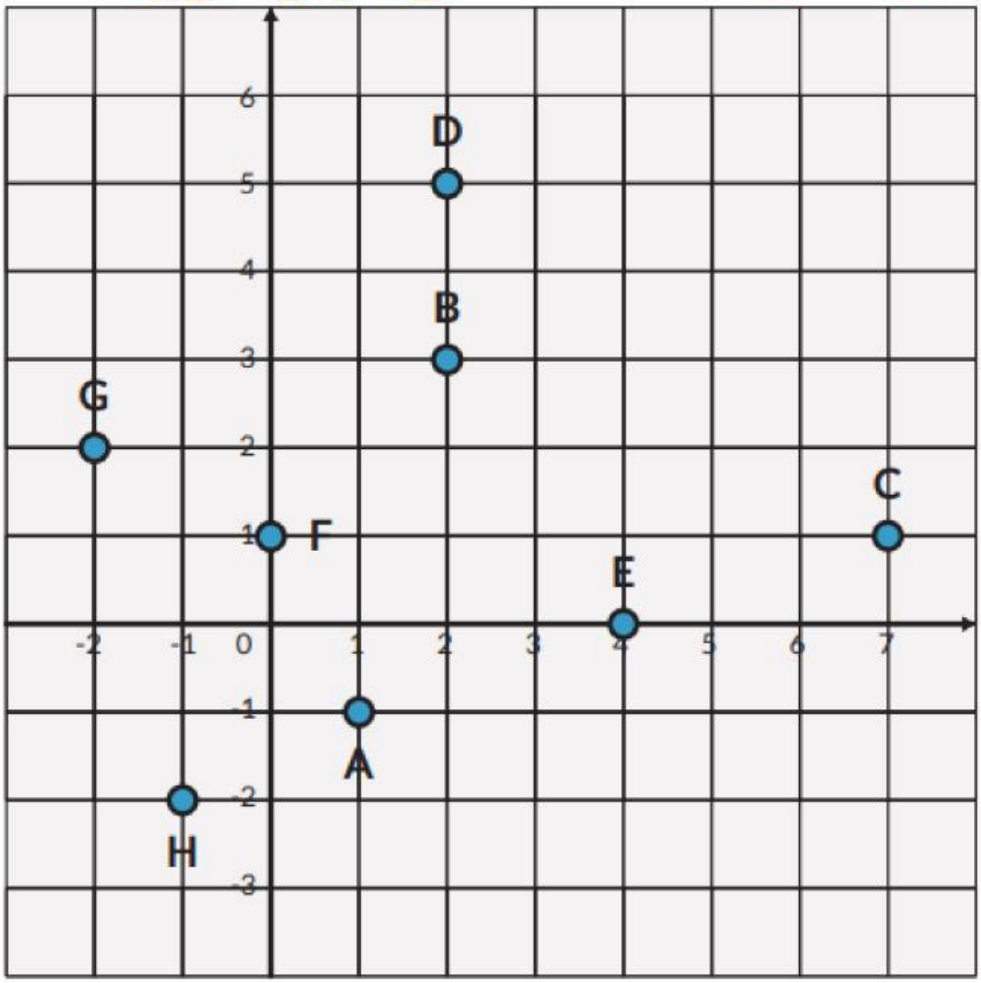

Tuliskan pasangan titik-titik koordinat yang terletak pada bidang kartesian di atas.

A (.... , ...)

B (.... , ...)

C (.... , ...)

D (.... , ...)

E (.... , ...)

F (.... , ...)

G (.... , ...)

H (.... , ...)

LIVEWORKSHEETS

Pasangkan diagram pencar berikut dengan jenis korelasi tren data yang sesuai..!

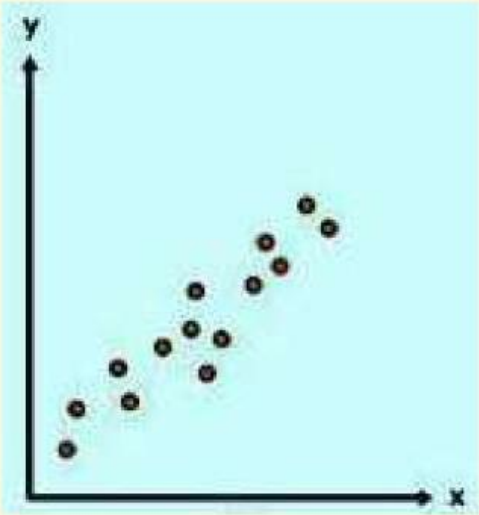

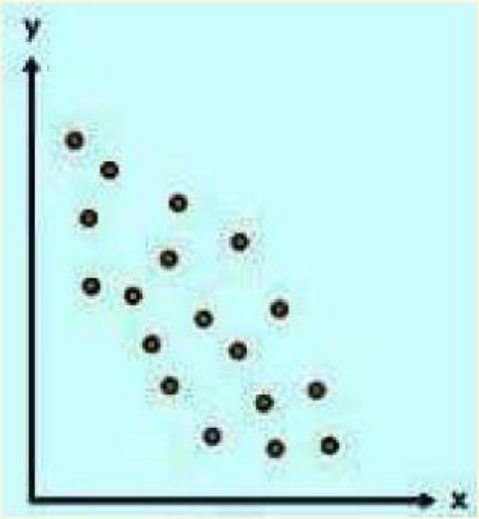

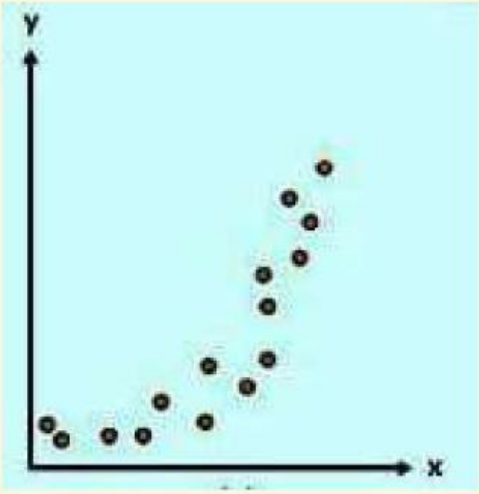

KORELASI POSITIF LINEAR

KORELASI NEGATIF NONLINEAR

KORELASI NEGATIF LINEAR

KORELASI POSITIF NONLINEAR

TIDAK BERKORELASI

LIVEWORKSHEETS

TEMUKAN 5 KATA TENTANG MATERI YANG SUDAH KITA PELAJARI

D	I	A	G	R	A	M	P	E	N	C	A	R
Y	E	Q	S	I	C	B	C	R	E	A	T	A
W	A	T	E	R	M	O	I	O	N	A	O	S
P	C	U	A	I	G	R	G	V	I	E	S	S
O	H	S	C	A	T	T	E	R	P	L	O	T
O	R	S	U	N	S	L	A	E	E	N	E	A
L	S	A	N	D	C	V	S	T	L	E	A	T
J	S	T	A	T	I	S	T	I	K	A	L	T
S	W	I	M	B	U	I	T	K	U	A	M	E

SELESAI

LIVEWORKSHEETS