1.- Asocia cada mecanismo con su nombre

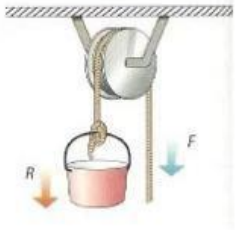	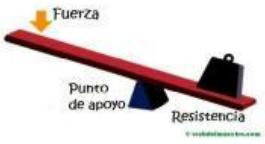	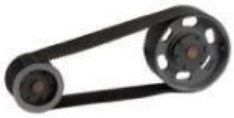	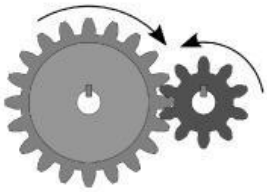

palanca **polea con correa** **polea fija** **engranajes**

2.- Indica en cada caso en que sentido gira la polea/engranaje de la derecha suponiendo que la de la izquierda lo hace en el sentido horario:

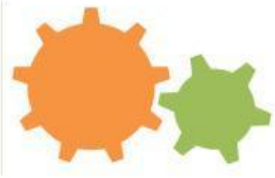	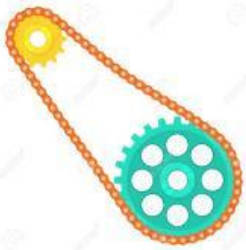	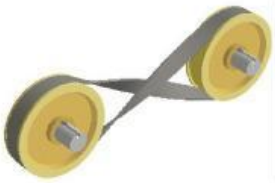	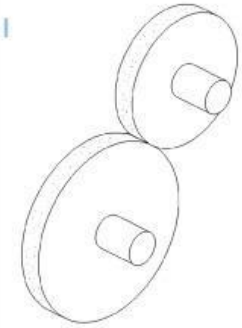

Carretera de Osuna, s/n, 41420 Fuentes de Andalucía (Sevilla)
Tfno.: 955 87 99 51 y Fax: 955 87 99 57

LIVEWORKSHEETS

3.-Los siguientes objetos están basados en el principio de la palanca. Indica en cada caso a qué tipo de palanca corresponden:

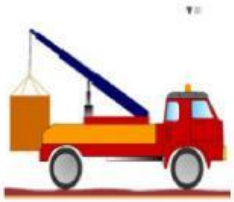	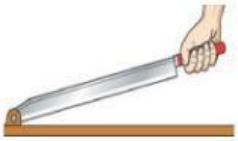	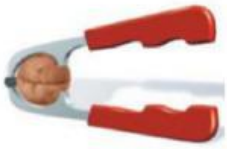
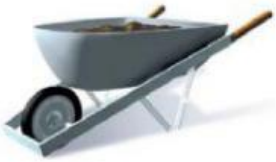	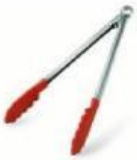	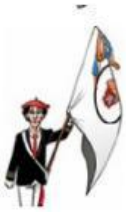
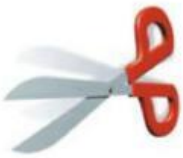	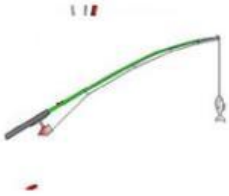	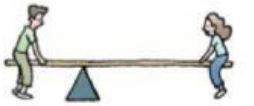

3. Indica en qué mecanismo se basa cada uno de los siguientes objetos:

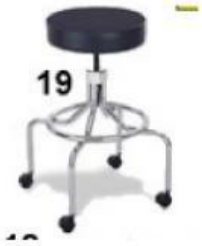	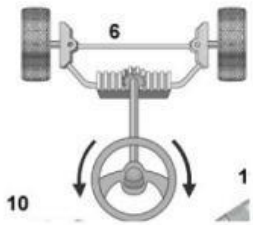	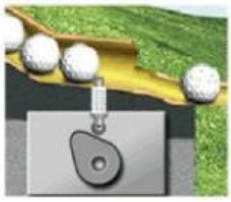	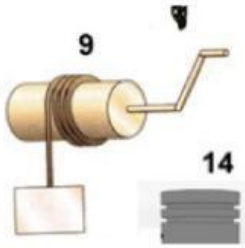

Carretera de Osuna, s/n, 41420 Fuentes de Andalucía (Sevilla)
Tfno.: 955 87 99 51 y Fax: 955 87 99 57

LIVEWORKSHEETS

3.-

Carretera de Osuna, s/n, 41420 Fuentes de Andalucía (Sevilla)
Tfno.: 955 87 99 51 y Fax: 955 87 99 57

LIVEWORKSHEETS