SUBCONJUNTOS

NOMBRES: FECHA:

1.

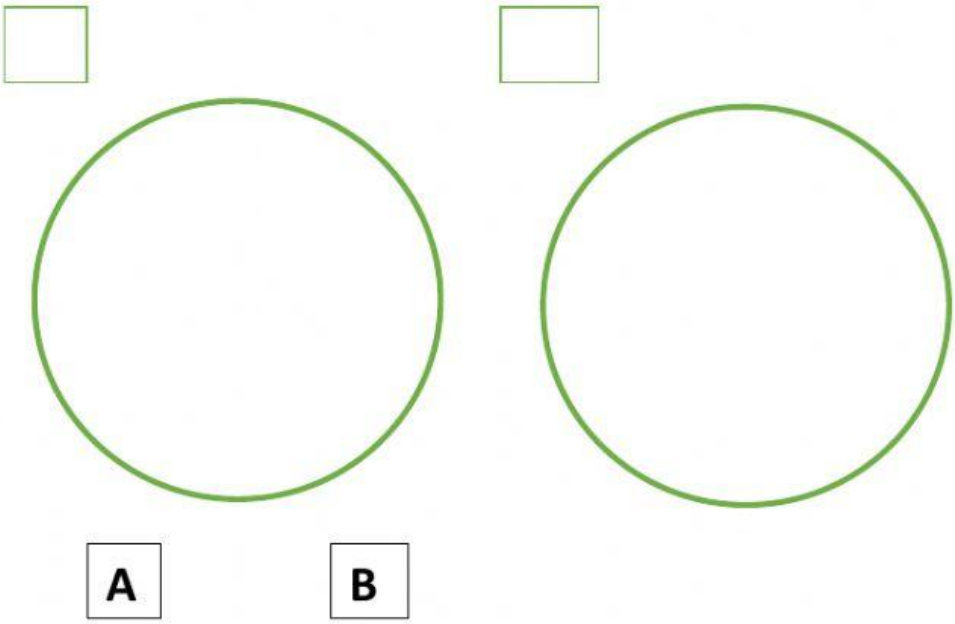

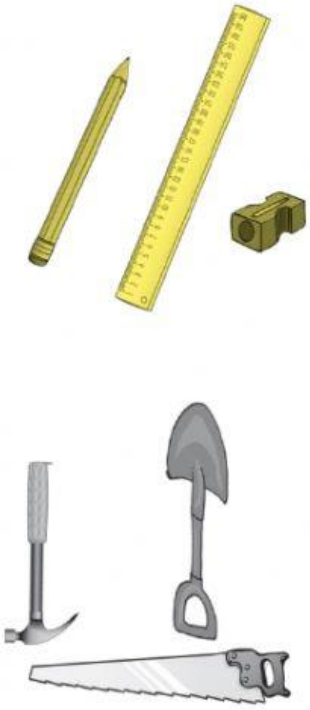

Utiliza diagramas de Venn para formar dos conjuntos.

Ahora, nómbralos.

A es el conjunto de _____

B es el conjunto de _____

2. Nombra los elementos del conjunto entre llaves.

B = {números menores que doce}

Los elementos del conjunto B son:

_____

3.

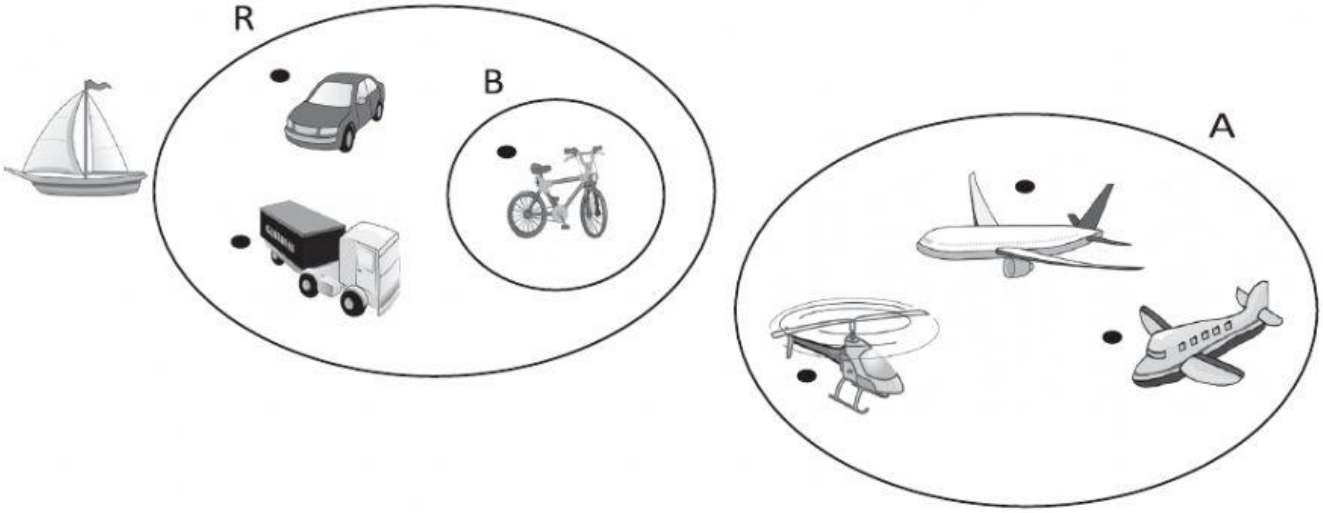

Observa los conjuntos. Luego, completa con pertenece o no pertenece

LIVEWORKSHEETS

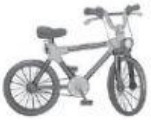 _____ B

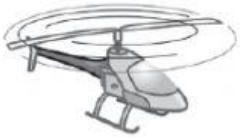 _____ A

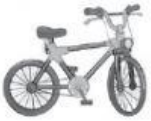 _____ R

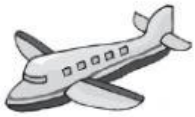 _____ A

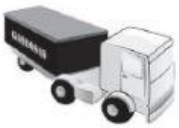 _____ B

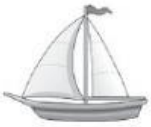 _____ B

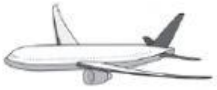 _____ B

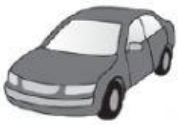 _____ R

LIVEWORKSHEETS