1. Lengkapi tabel di bawah ini dengan cara menganalisis penyakit yang terjadi pada sistem pertahanan tubuh!

Gambar	Penyakit	Penyebab
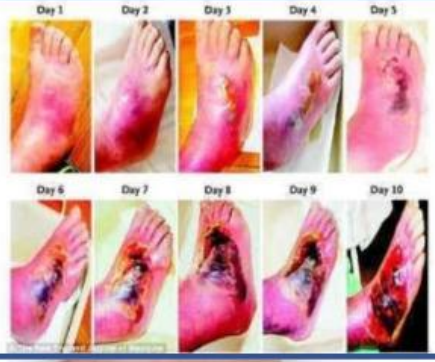		
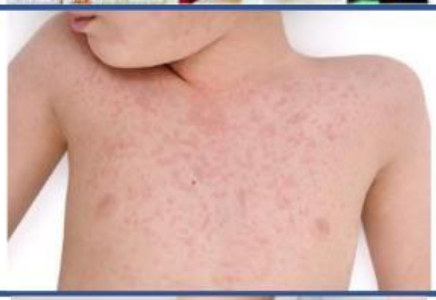		
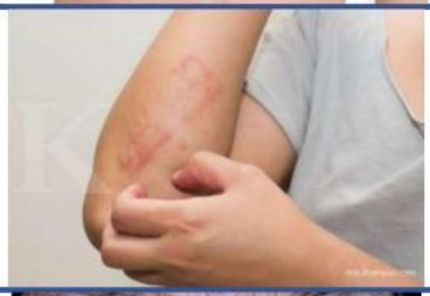		
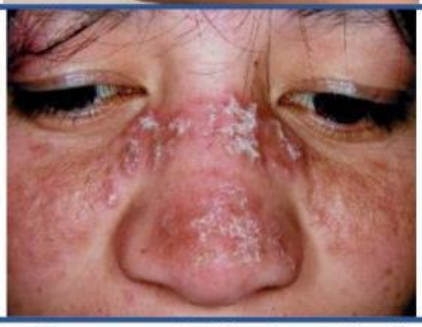		

LIVEWORKSHEETS