MATEMÁTICAS

Nombre: _____ Curso: _____

6 + 1 = ____

6 + 2 = ____

6 + 3 = ____

6 + 4 = ____

6 + 5 = ____

6 + 6 = ____

6 + 7 = ____

6 + 8 = ____

6 + 9 = ____

6 + 10 = ____

6 + 11 = ____

6 + 12 = ____

LIVEWORKSHEETS