REKA BENTUK DAN TEKNOLOGI TAHUN 5

UNIT 2: APLIKASI REKA BENTUK TEKNOLOGI KEJUTERAAN

Jawab semua soalan di bawah.

Soalan	Jawapan
Apakah yang dimaksudkan dengan tenaga boleh baharu?	
Senaraikan contoh sumber tenaga yang boleh baharu.	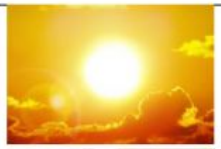 a. …… 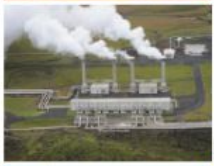 b. …… 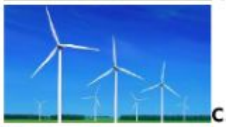 c. …… 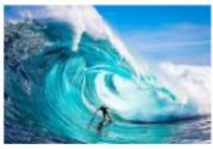 d. …… 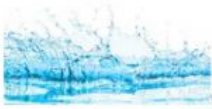 e. …… 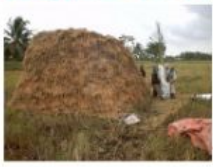 f. ……
Mengapakah tenaga boleh baharu penting dalam kehidupan kita?	a. …… b. …… c. …… d. ……

LIVEWORKSHEETS