


Nama : _____

Kelas : _____

Labelkan bahagian-bahagian tubuh badan haiwan berikut.



kaki

ekor

mata

telinga

mulut

kuku


tanduk

hidung

Nama : _____

Kelas : _____

Labelkan bahagian-bahagian tubuh badan haiwan berikut.



mata

tanduk

kaki

ekor


telinga

mulut

Nama : _____

Kelas : _____

Labelkan bahagian-bahagian tubuh badan haiwan berikut.



mata

sirip

ekor

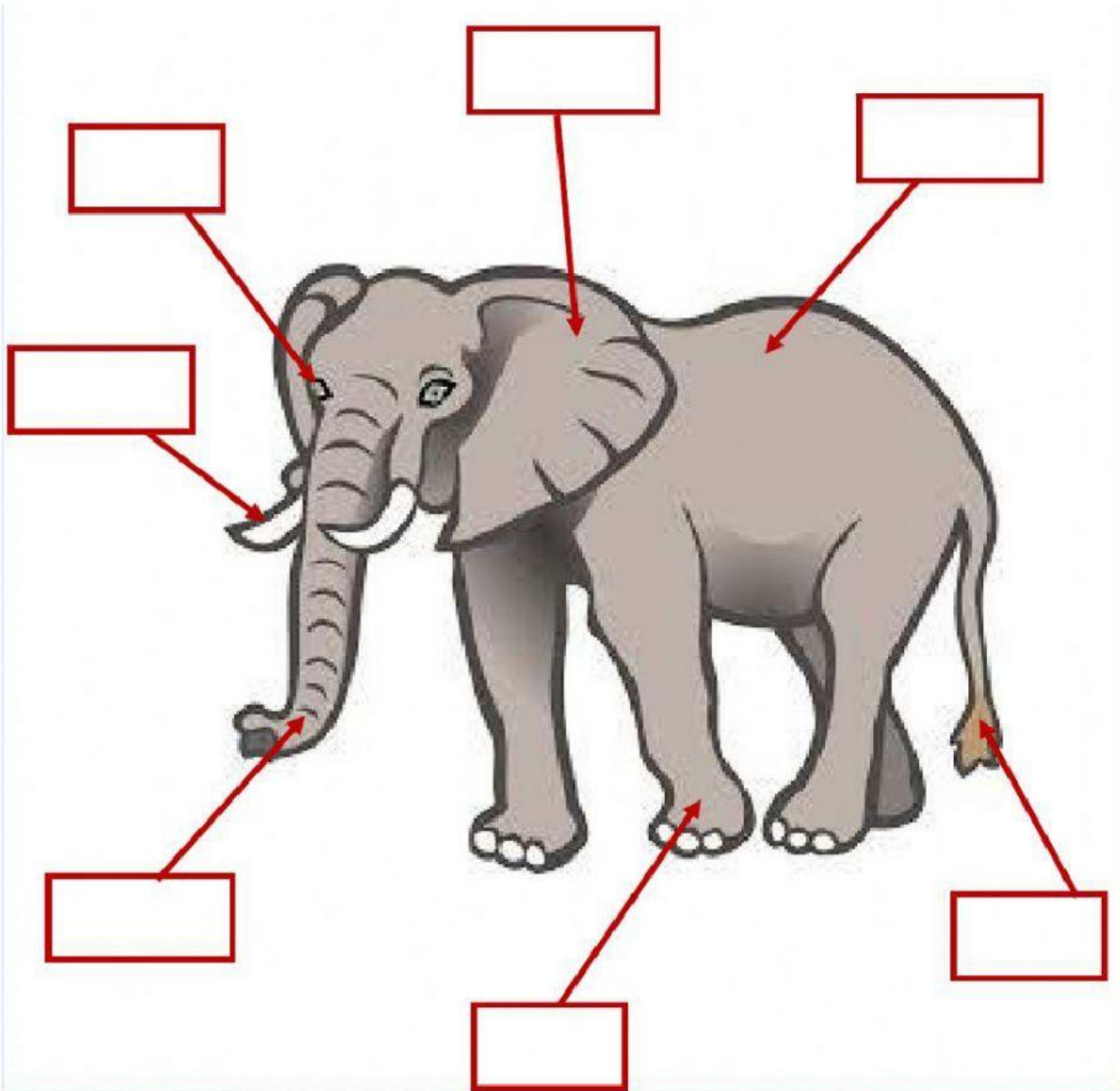
sisik

mulut

Nama : _____

Kelas : _____

Labelkan bahagian-bahagian tubuh badan haiwan berikut.



kaki

ekor

mata

badan

telinga


gading

belalai

Nama : _____

Kelas : _____

Labelkan bahagian-bahagian tubuh badan haiwan berikut.



Kepak

Kepala

sesungut

ekor