PRESCHOOL NUMERACY WORKBOOK

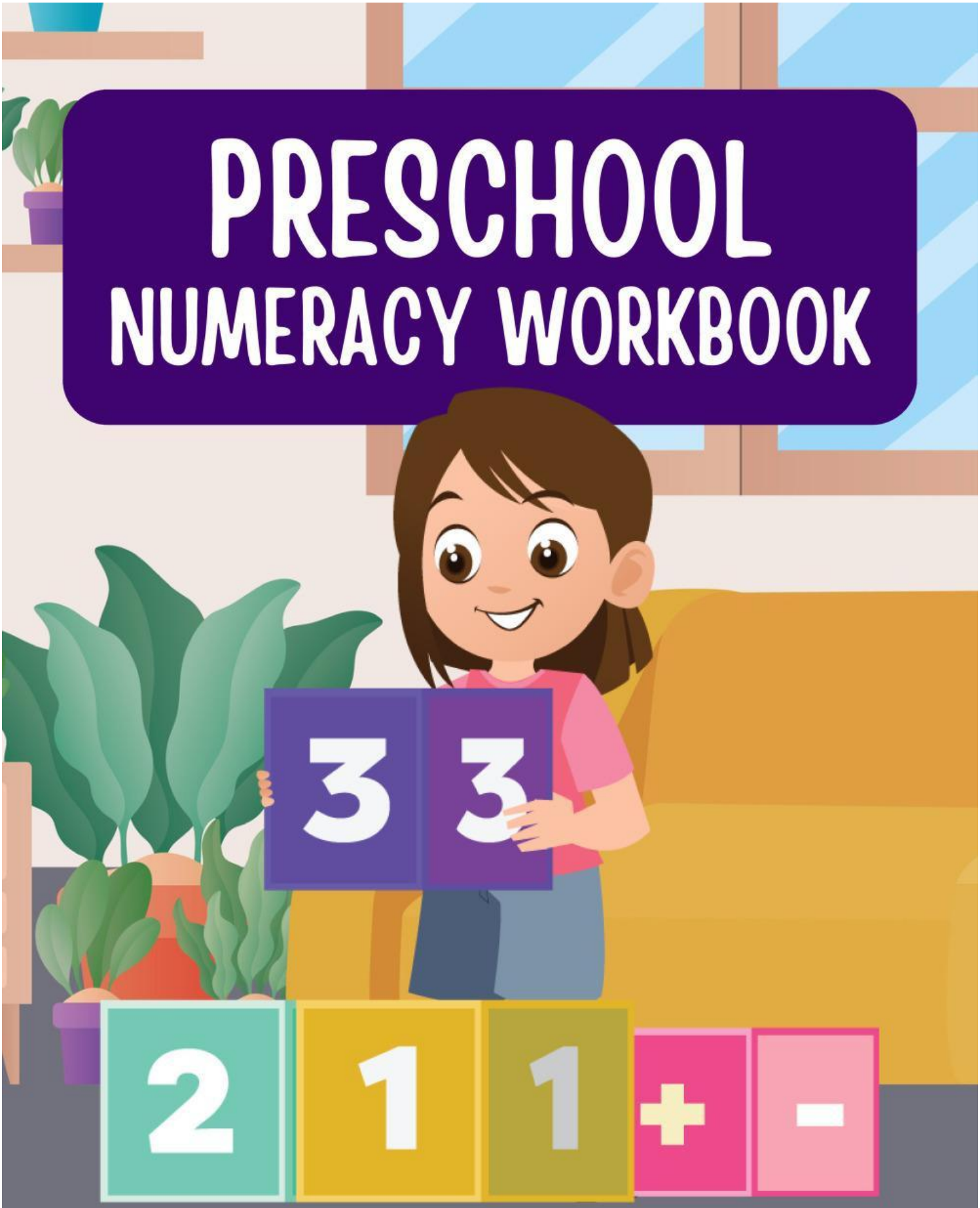

Name:_____

LIVEWORKSHEETS

MENGHITUNG JUMLAH JARI

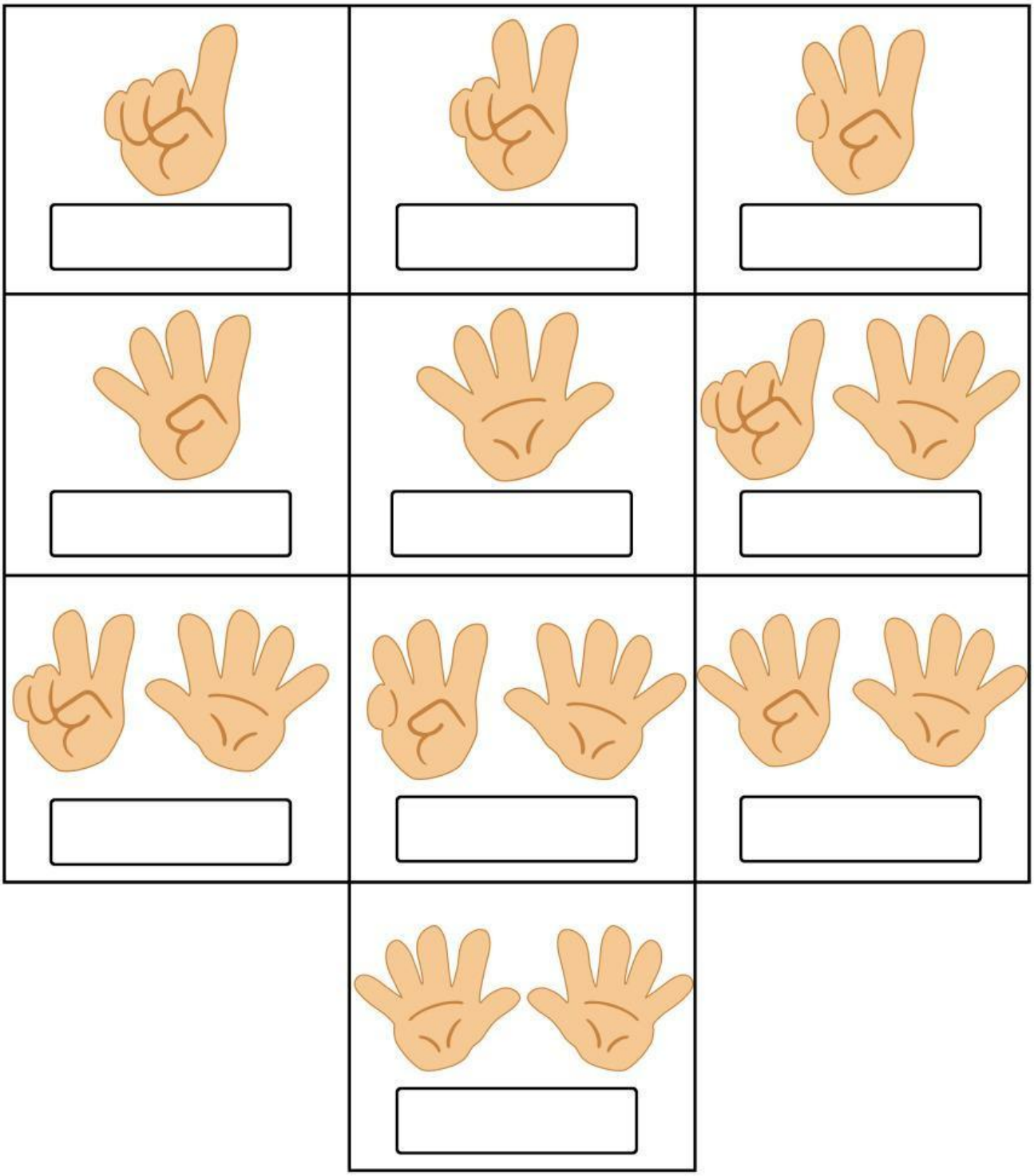

Tulislah bilangan yang sesuai dengan jumlah jari

EMPAT	DUA BELAS	SATU	SEMBILAN
TIGA	DELAPAN	ENAM	LIMA
TUJUH	SEBELAS	DUA	SEPULUH

LIVEWORKSHEETS

BILANGAN

Tulislah bilangan yang sesuai dengan lambang bilangan

EMPAT	DUA BELAS	SATU	SEMBILAN
TIGA	DELAPAN	ENAM	LIMA
TUJUH	SEBELAS	DUA	SEPULUH

1	2	3
4	5	6
7	8	9
10	11	12

LIVEWORKSHEETS

HITUNG DAN COCOKKAN

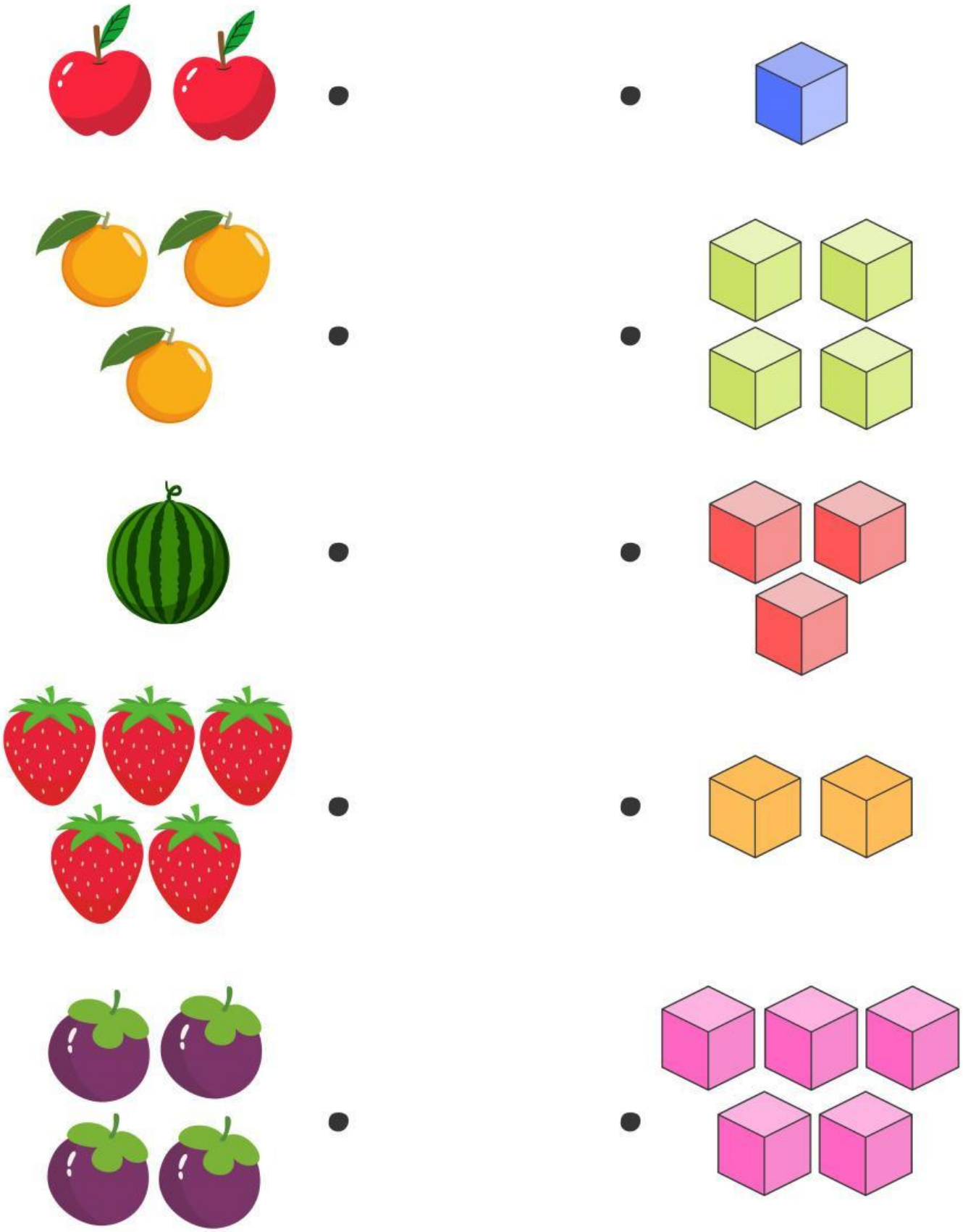

Tarik garis antara buah yang jumlahnya sama dengan kubus

LIVEWORKSHEETS

HITUNG DAN WARNAI

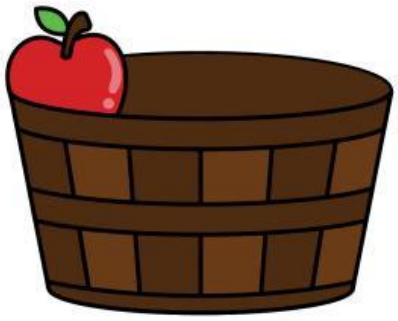

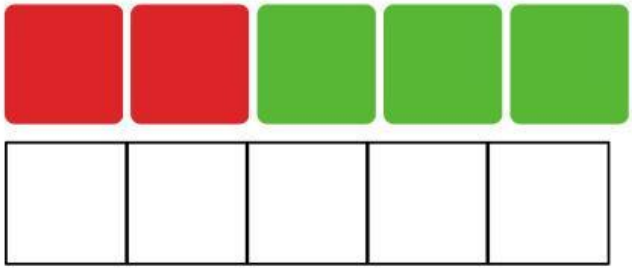

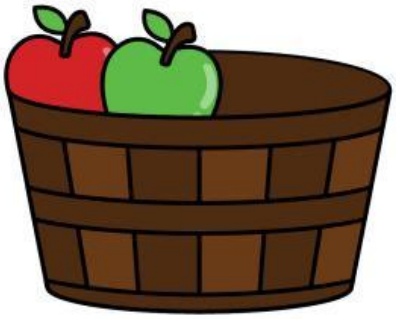

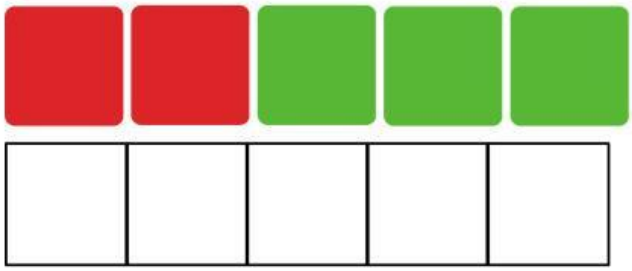

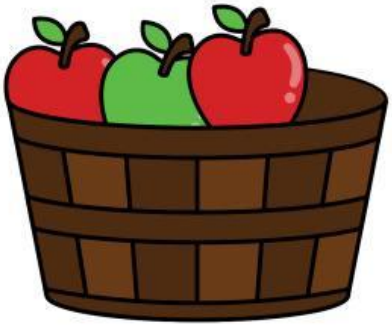

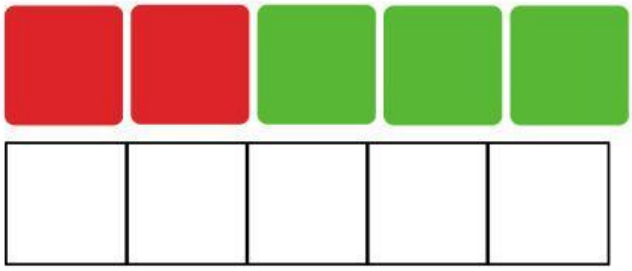

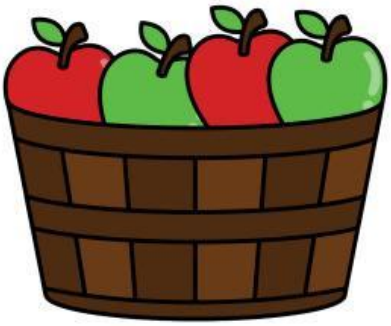

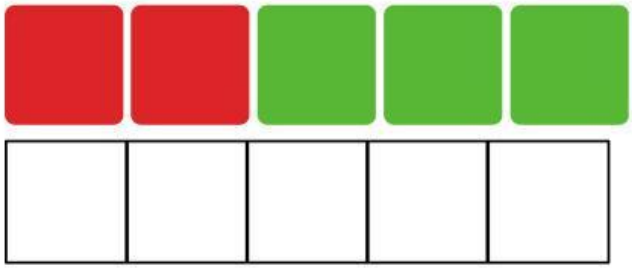

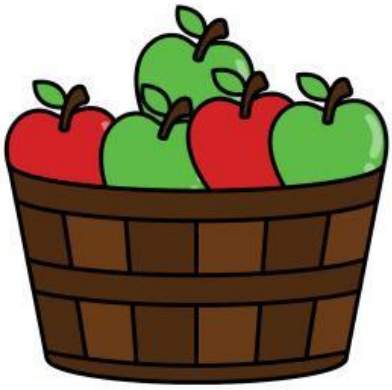

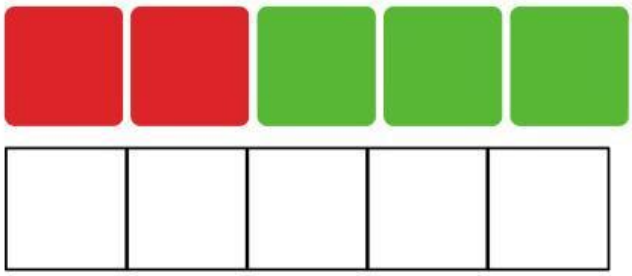

Tarik warna ke dalam kotak sesuai jumlah apel pada keranjang

LIVEWORKSHEETS

HITUNG DAN PILIH

Pilihlah angka yang sesuai dengan jumlah pada gambar

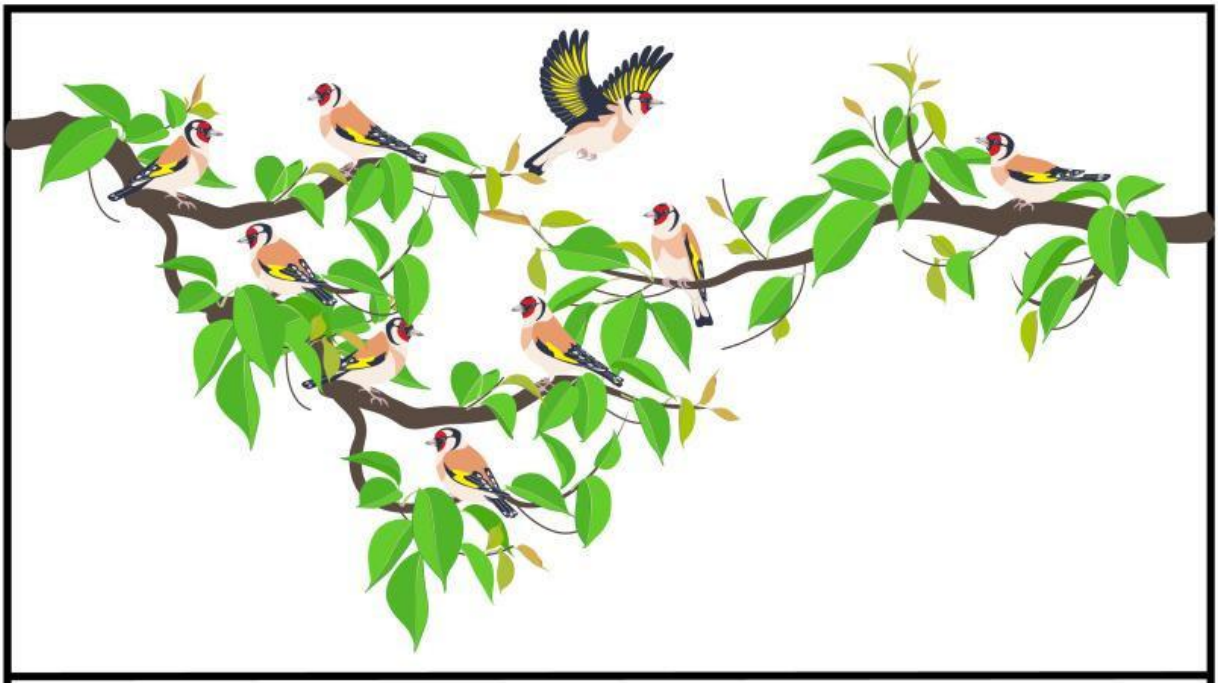

9 7 8 6

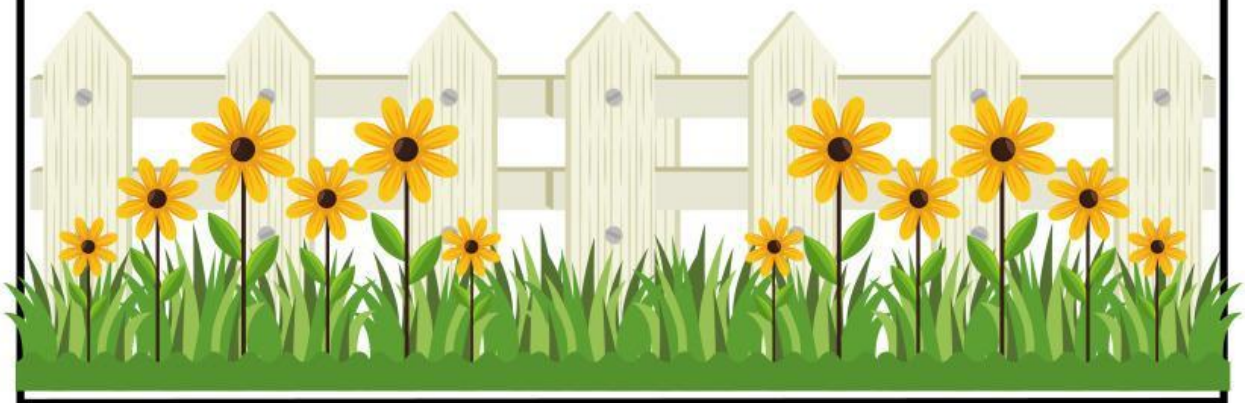

14 15 12 11

LIVEWORKSHEETS

HITUNG DAN TULIS

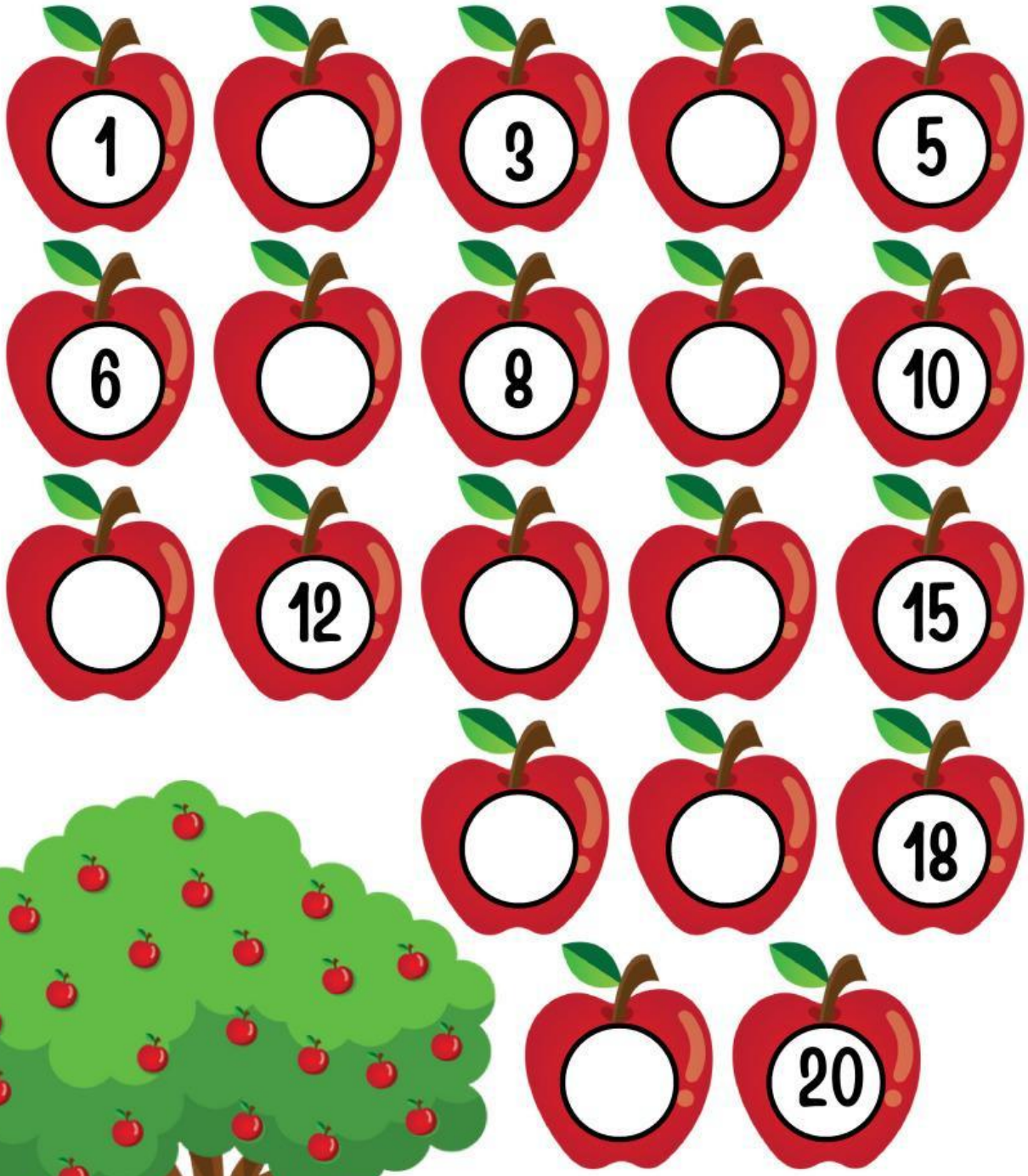

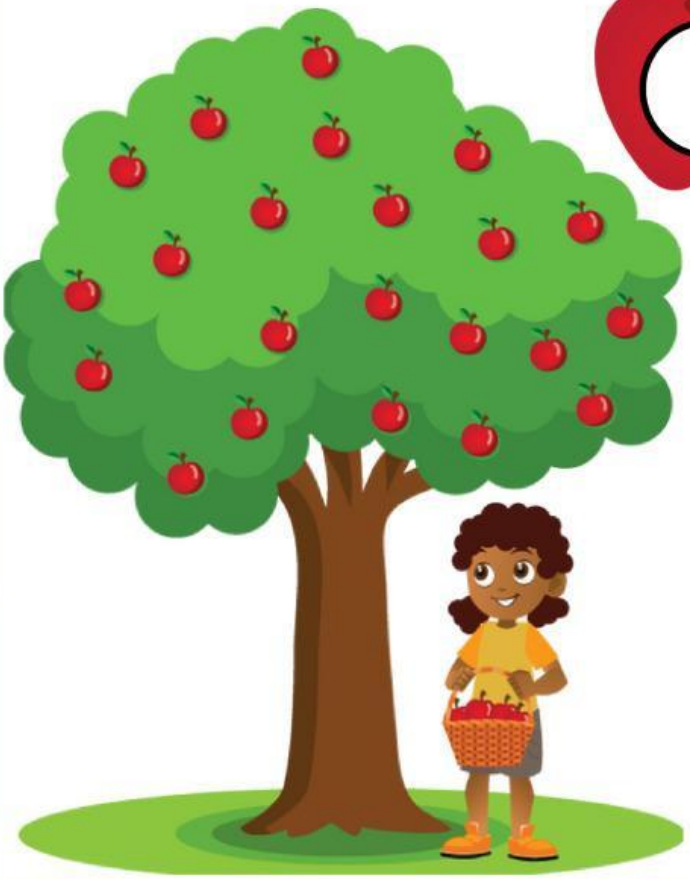

Tulislah angka yang sesuai dengan urutan pada apel

LIVEWORKSHEETS

HITUNG DAN TULIS

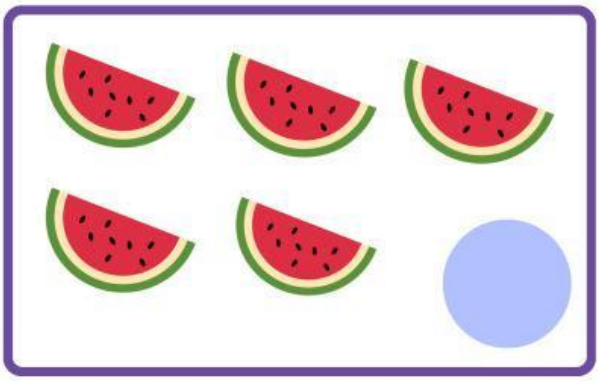

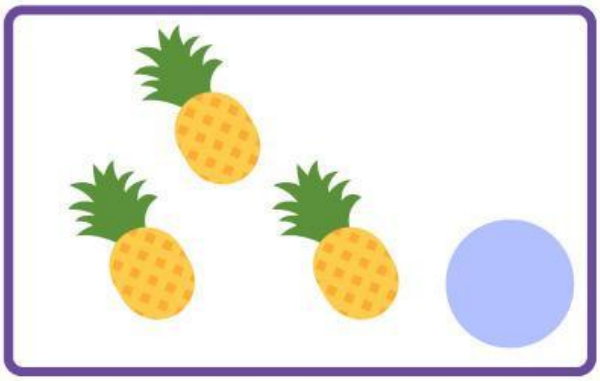

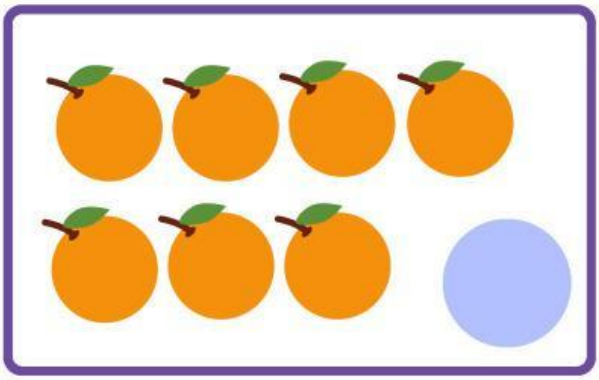

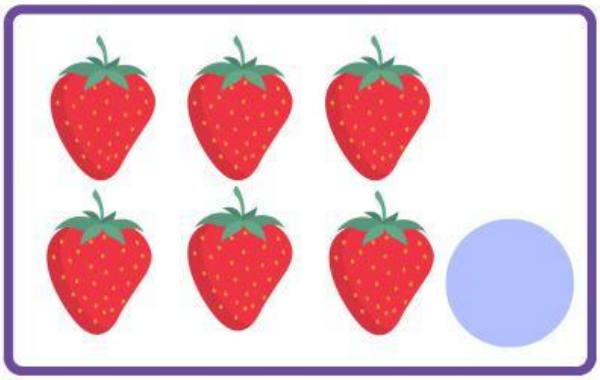

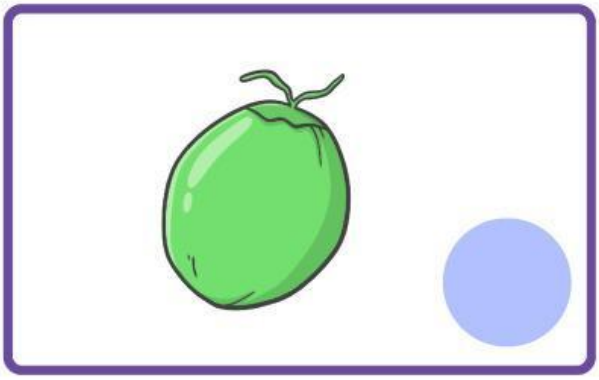

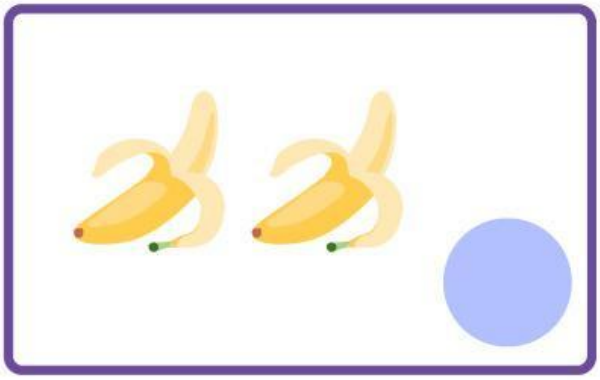

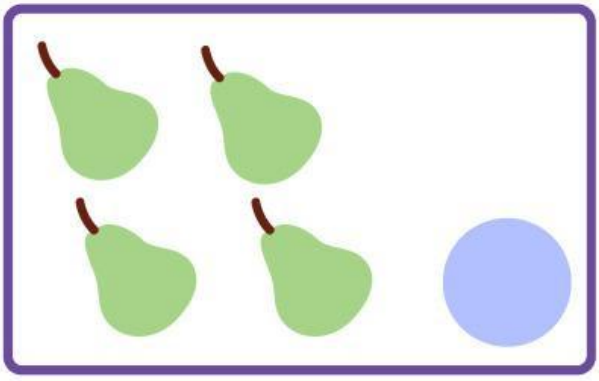

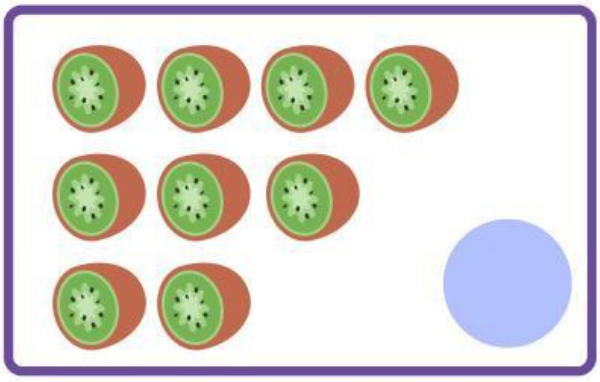

Tulislah angka yang sesuai dengan gambar buah-buahan berikut

LIVEWORKSHEETS

ANGKA DIANTARA

Isikan angka yang berada diantara kedua angka berikut.

1		3
6		8
11		13
14		16
17		19

LIVEWORKSHEETS

MANA YANG LEBIH BANYAK ?

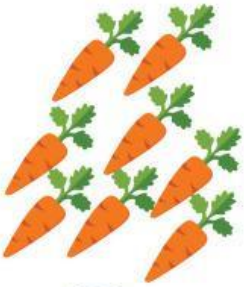

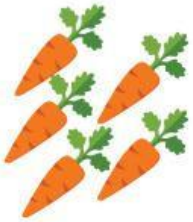

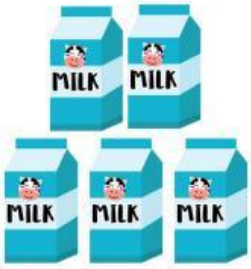

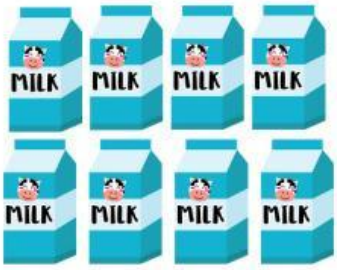

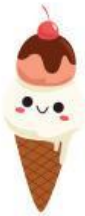

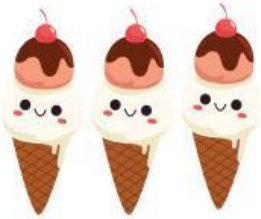

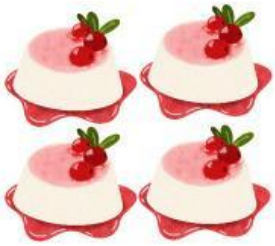

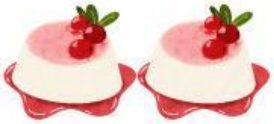

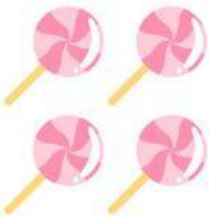

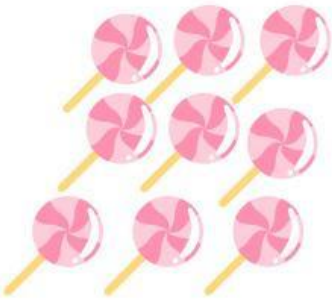

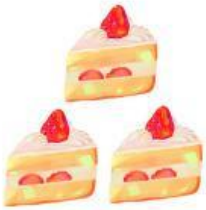

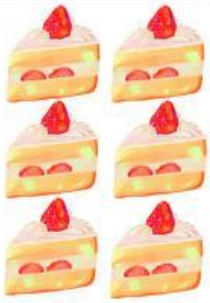

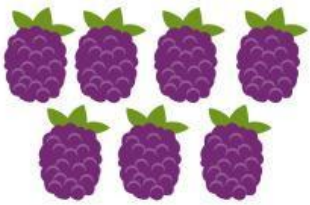

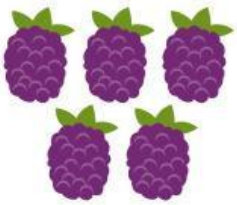

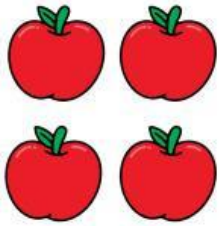

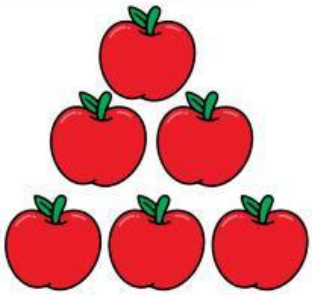

Pilihlah lingkaran yang menunjukkan jumlah lebih banyak

LIVEWORKSHEETS

LEBIH BANYAK & LEBIH SEDIKIT

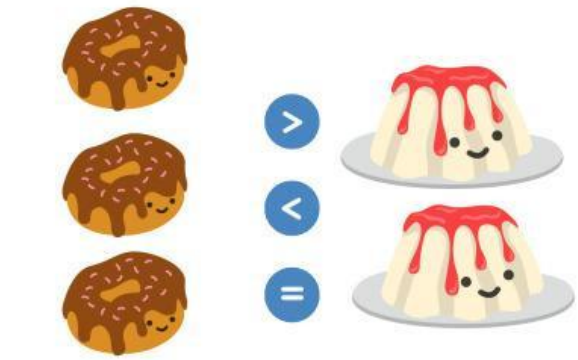

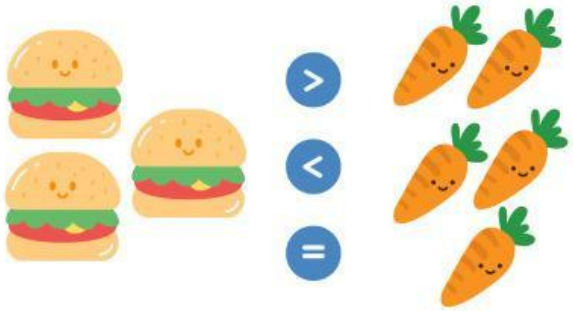

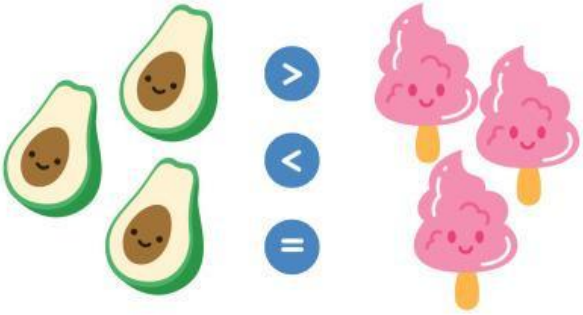

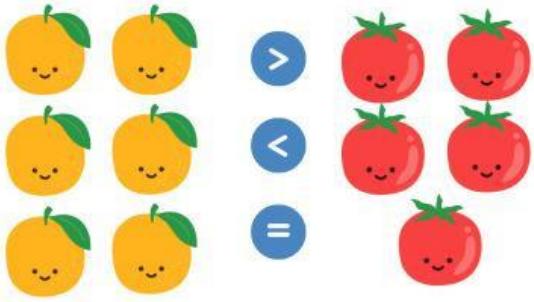

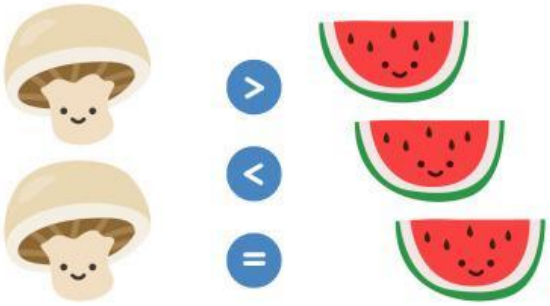

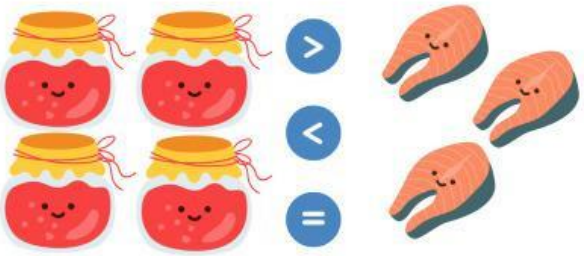

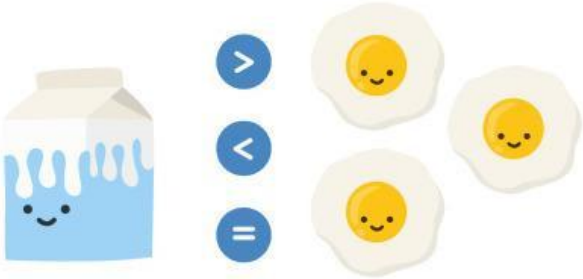

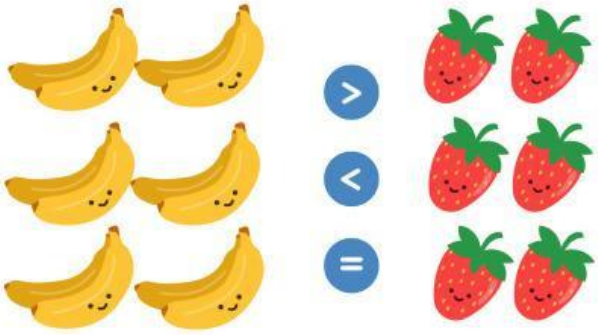

Bandingkan setiap kelompok dan pilihlah tanda yang tepat

> Lebih banyak < Lebih sedikit = Sama dengan

LIVEWORKSHEETS