Unidad Educativa Particular Cristiana John Osteen
Evaluación de Aplicación de Conocimientos

Nombre del estudiante:

Área: Matemáticas

1. Completa el cuadro.

Representación	Número	Se escribe
a. 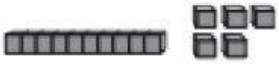	15	quince
b. 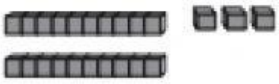		
c. 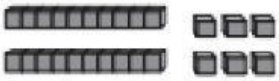		
d. 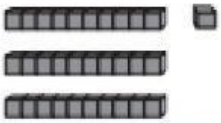		
e. 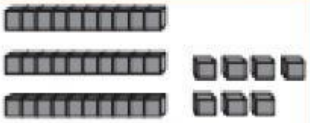		
f. 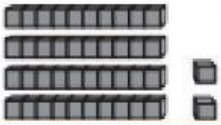		
g. 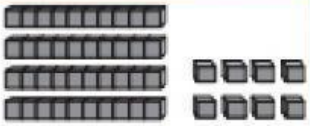		

Act
Ve a

2. Observa y escribe el número que corresponde (en números).

LIVEWORKSHEETS

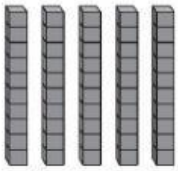	
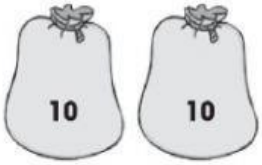	
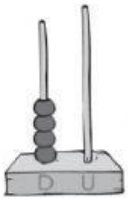	
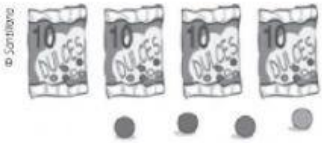	
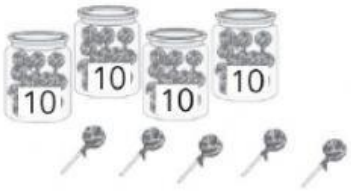	
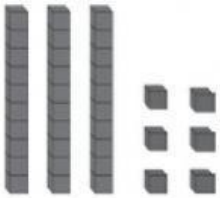	

3.

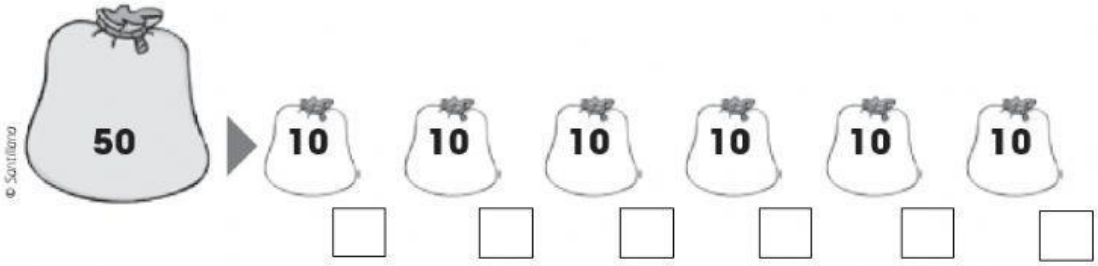

Selecciona las bolsas que equivalen al peso de la bolsa grande.

LIVEWORKSHEETS

4. Escribe los números en letras y números.

En números	En letras	En letras	En números
21		veintitrés	
18		cincuenta	
42		Treinta y seis	
35		dieciséis	

5. Lee y completa la tabla con los números que corresponden:

3 decenas y 6 unidades	36
2 decenas y 5 unidades	
1 decena y 4 unidades	
4 decenas y 3 unidades	
5 decenas y 0 unidades	
1 decena y 9 unidades	
2 decenas y 8 unidades	
4 decenas y 7 unidades	
3 decenas y 4 unidades	
4 decenas y 1 unidad	

6. Escucha y une correctamente.

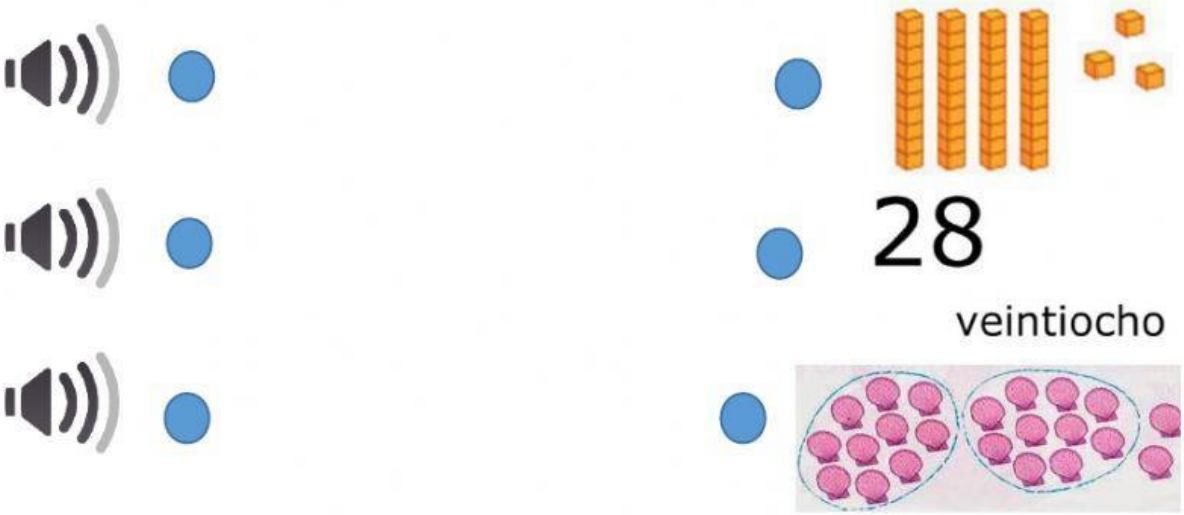

LIVEWORKSHEETS

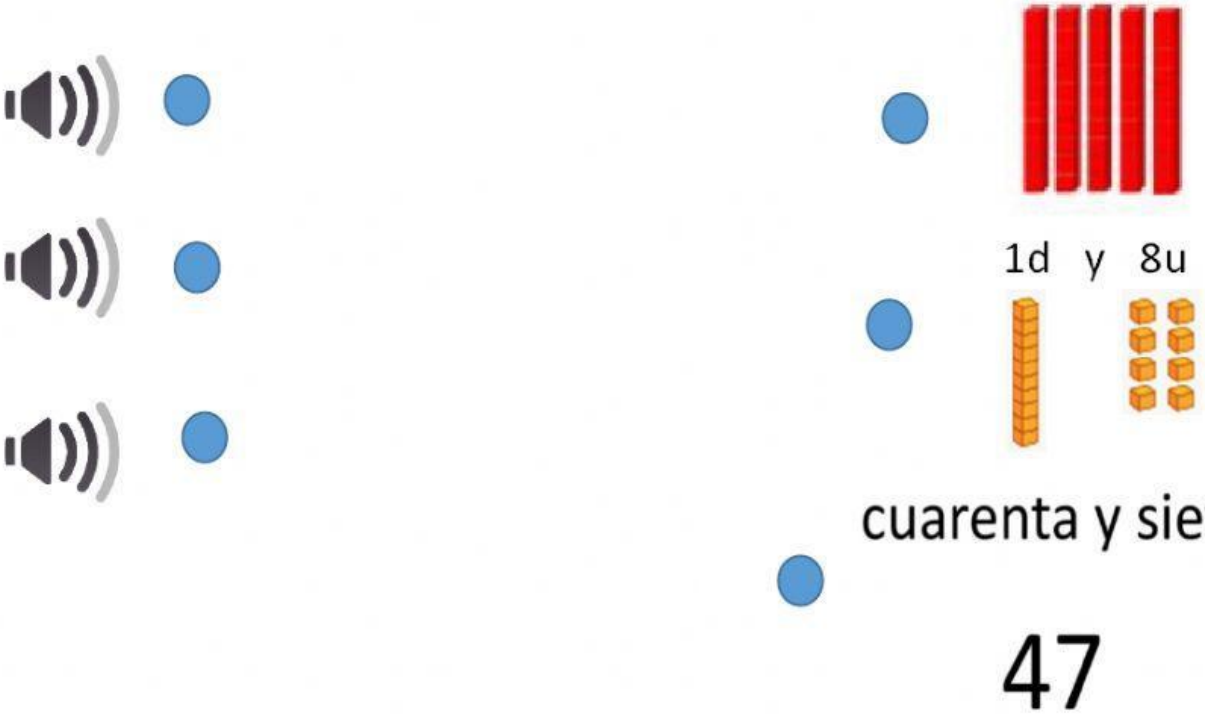

LIVEWORKSHEETS