NOME: DATA:

QUESTÃO 1: CLIQUE NOS NUMERAIS QUE VOCÊ CONHECE:

4	10	1	7	3	6	9	8	2	5

QUESTÃO 2: COMPLETE A SEQUENCIA NUMÉRICA:

1			4		6		8		

QUESTÃO 3:

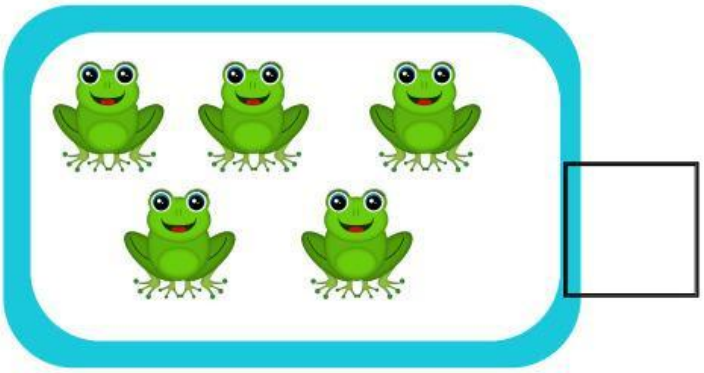

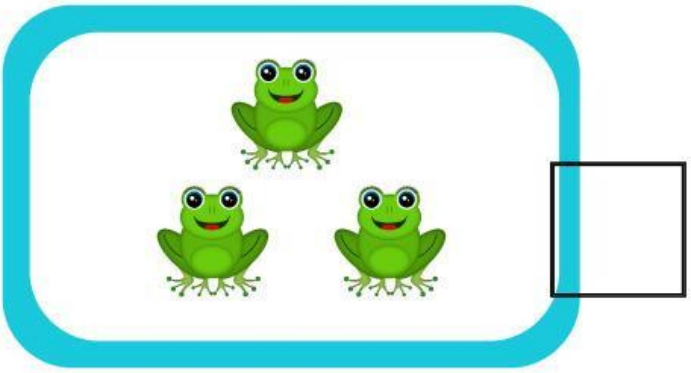

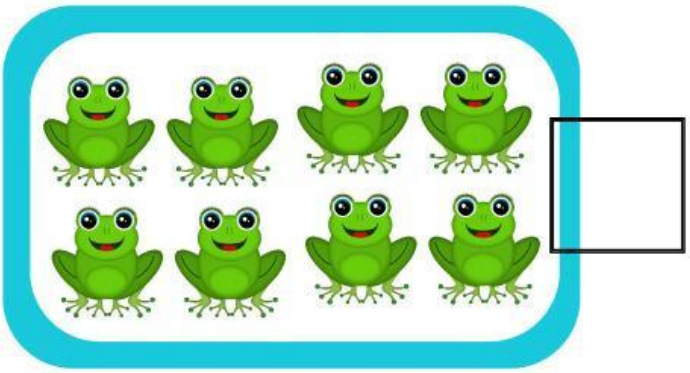

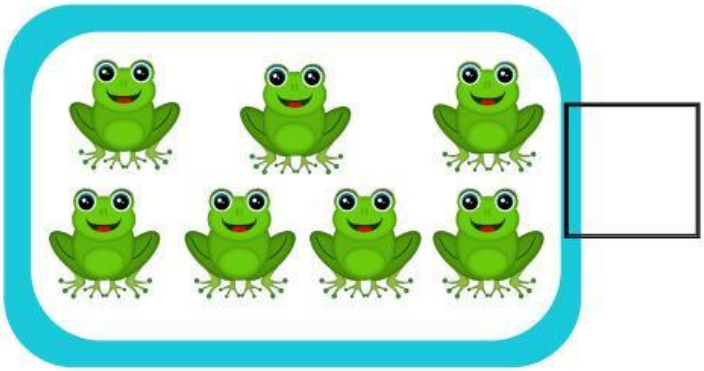

ESCREVA AS QUANTIDADES CORRESPONDENTES:

LIVEWORKSHEETS

QUESTÃO 4:

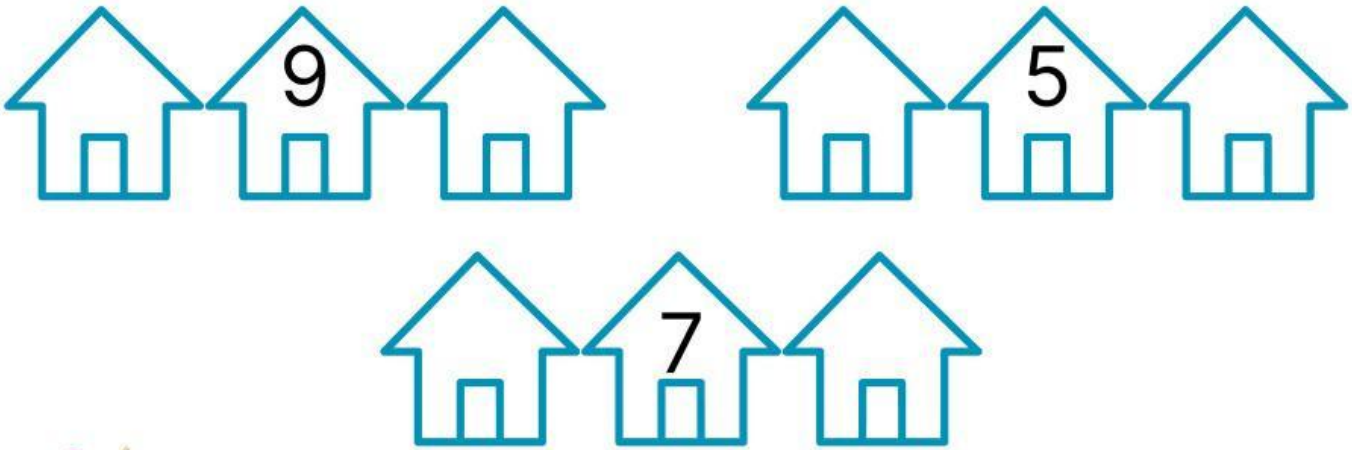

ESCREVA OS NUMERAIS SUCESSORES E ANTECESSORES

QUESTÃO 5:

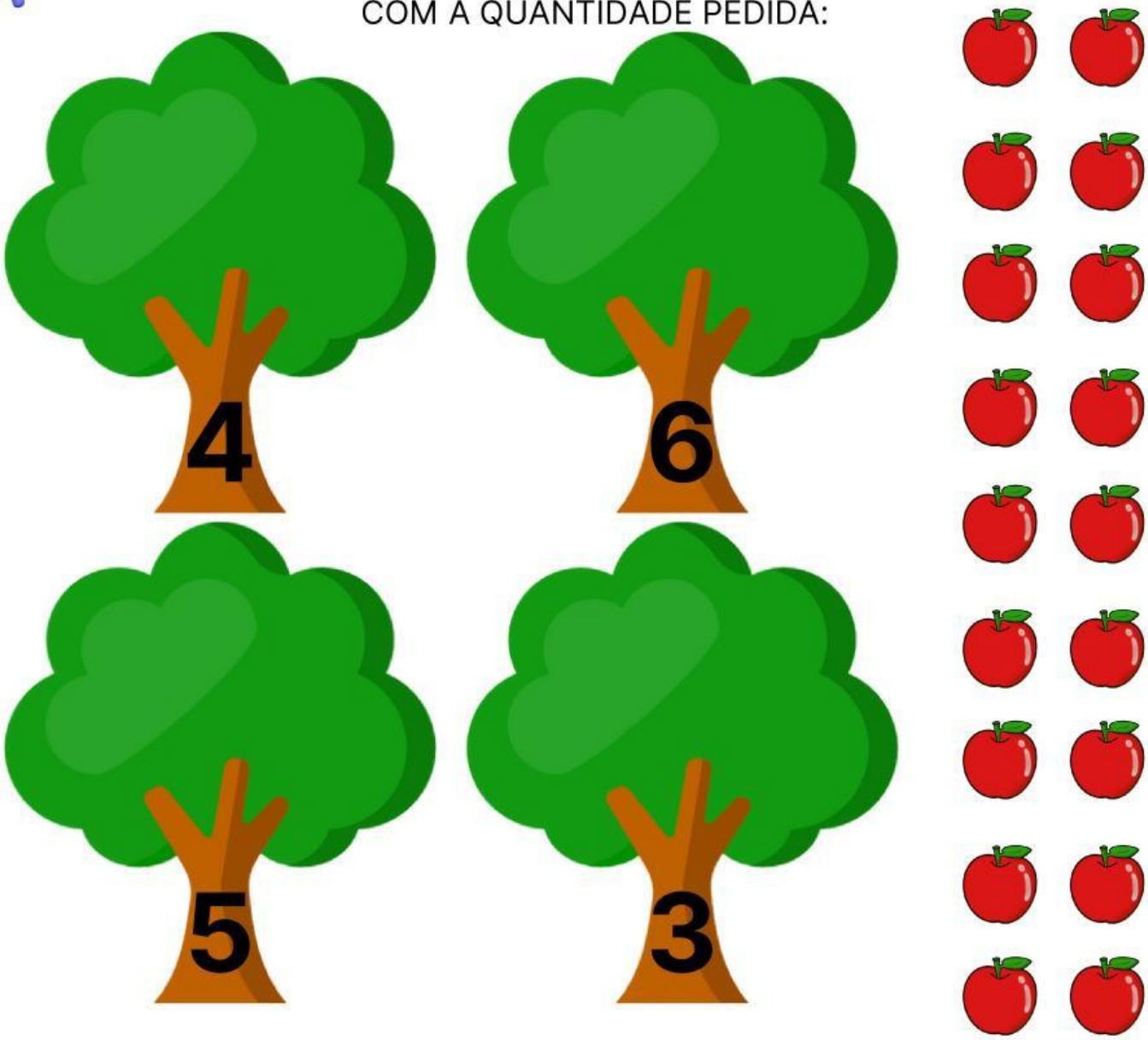

COLOQUE OS FRUTOS NAS ÁRVORES DE ACORDO COM A QUANTIDADE PEDIDA:

LIVEWORKSHEETS