PRACTICA DE MATEMÁTICA

GRADO Y SECCIÒN: 1º "A" PROFESORA: ANA ZORRILLA JULCA

1. MARCA LA RESPUESTA CORRECTA:

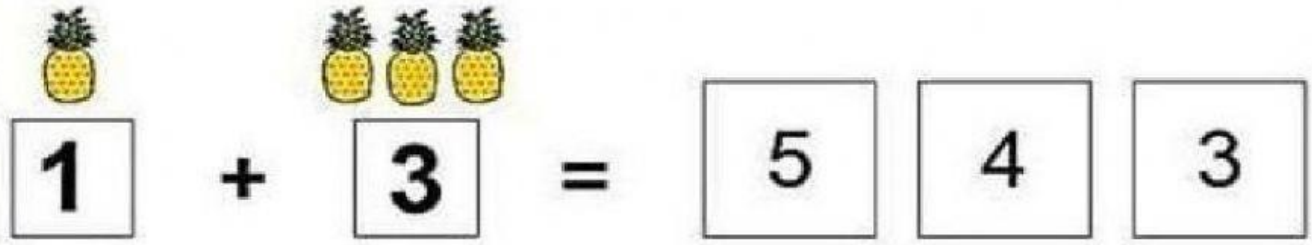

1 + 3 = 5 4 3

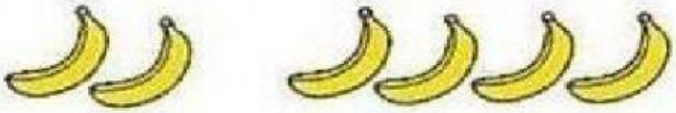

2 + 4 = 6 5 2

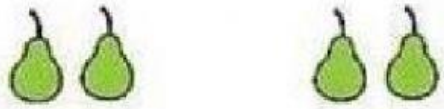

2 + 2 = 4 6 9

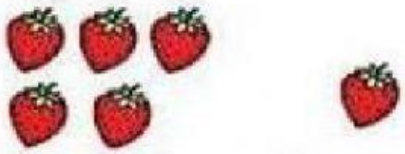

5 + 1 = 3 6 8

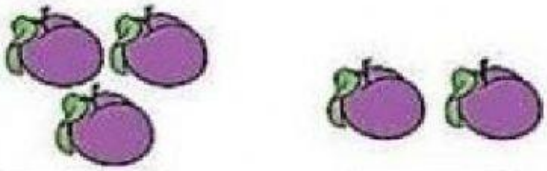

3 + 2 = 1 9 5

LIVEWORKSHEETS