1.-

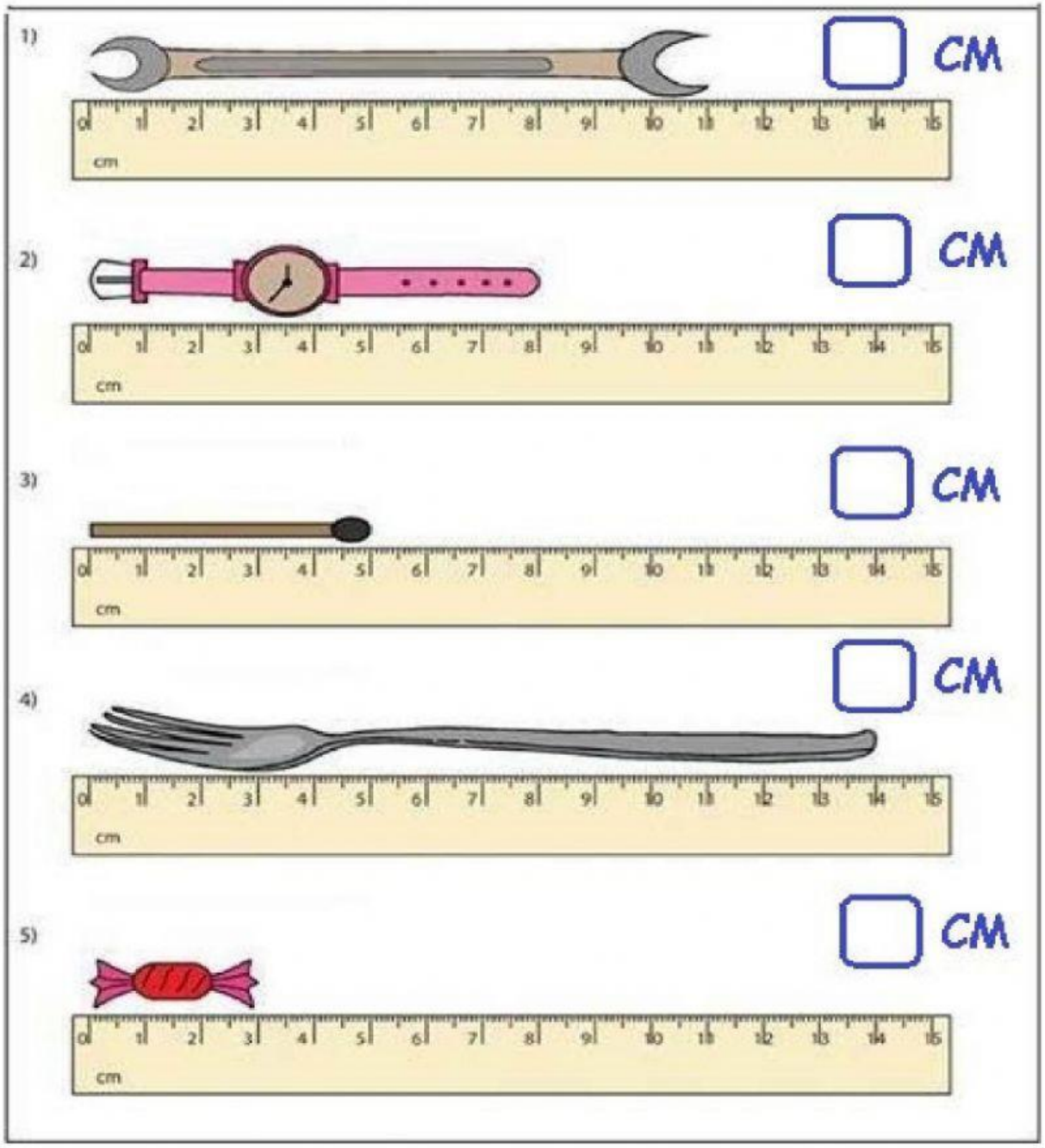

Escribe cuánto miden estos objetos.

2.-

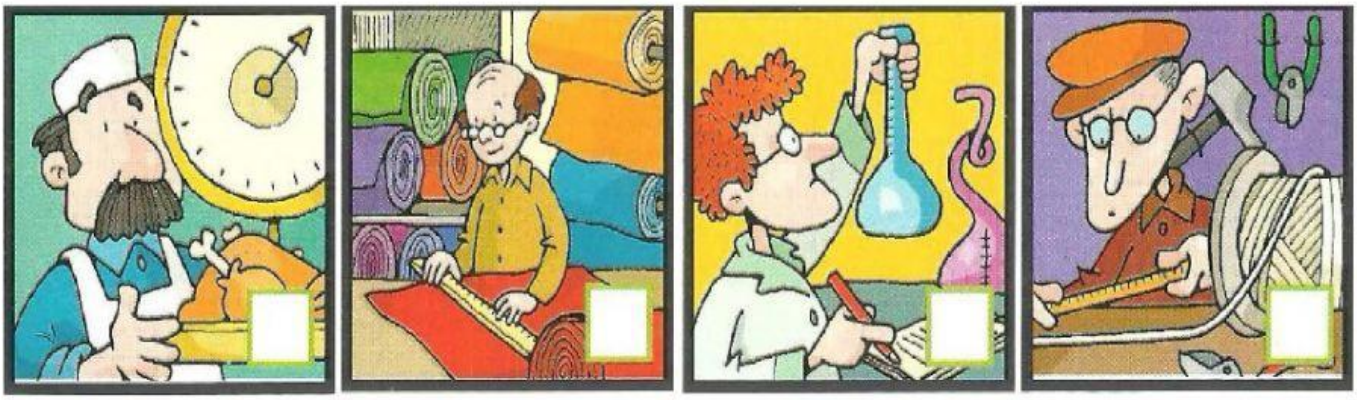

Señala cuál de estas cosas se venden por metro.

LIVEWORKSHEETS