CENTRO EDUCATIVO *Jaime Torres Bodet*

Nombre del alumno(a)_____

Fecha:_____

Series numéricas.

Realiza las siguientes sumas en las series numéricas.

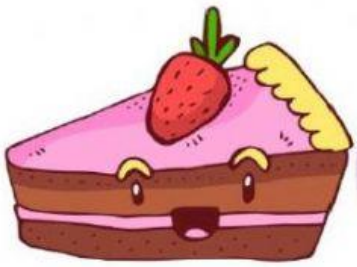

5 +2 +4 +6 +8

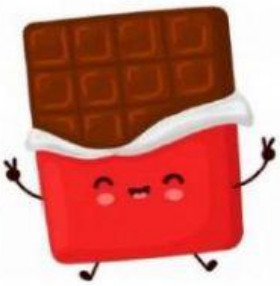

8 +5 +4 +2 +3

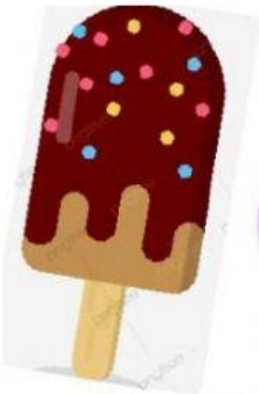

6 +9 +4 +5 +6

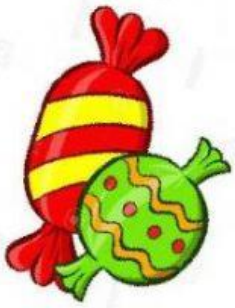

9 1+ +6 +4 +5

LIVEWORKSHEETS

CENTRO EDUCATIVO *Jaime Torres Bodet*

Marca el objeto más pesado en cada caso.

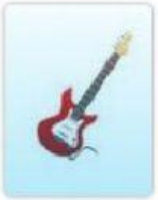
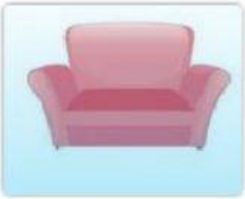

b.

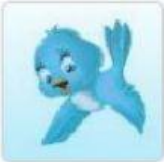
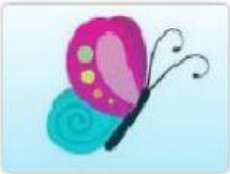

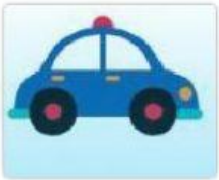
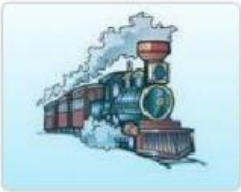

d.

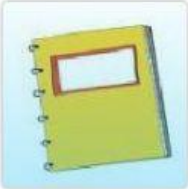
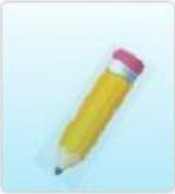

Completa los textos de las palabras mas, menos o igual.

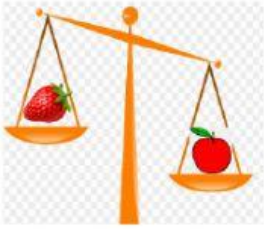

La manzana pesa_____que la fresa.

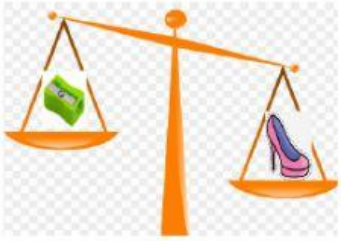

El sacapuntas pesa _____ que la zapatilla.

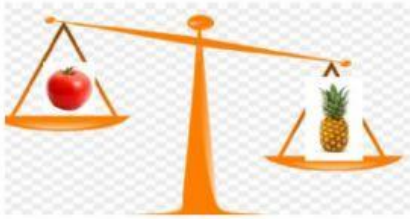

La piña pesa_____ que la manzana.

LIVEWORKSHEETS