COLEGIO SAN PEDRO CLAVER
LIC. PAULA ANDREA ARCE BETANCOURT

ACTIVIDAD DE FRACCIONES EN LA RECTA NUMÉRICA

1.- Observa las siguientes rectas y escribe la fracción que indique la flecha.

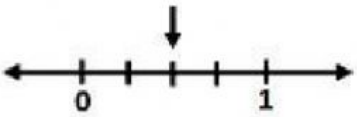

Fracción _____

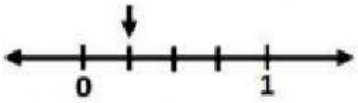

Fracción _____

2.-Ubica cada fracción hacia el lugar que corresponda en la recta numérica.

$\frac{3}{7}$

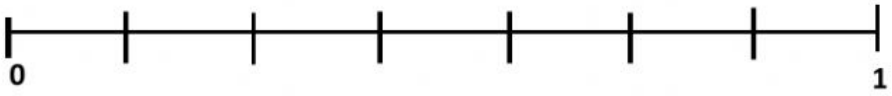

$\frac{10}{11}$

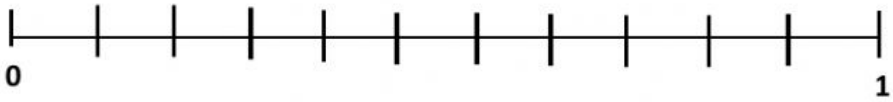

$\frac{4}{6}$

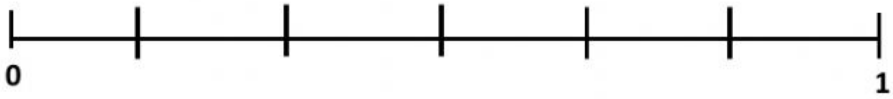

$\frac{1}{5}$

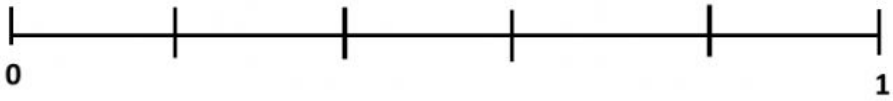

LIVEWORKSHEETS

COLEGIO SAN PEDRO CLAVER
LIC. PAULA ANDREA ARCE BETANCOURT

3. Escribe la fracción señalada en las siguientes rectas numéricas

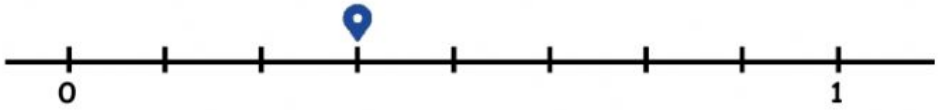

$\frac{\square}{\square}$

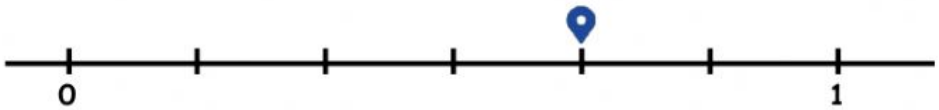

$\frac{\square}{\square}$

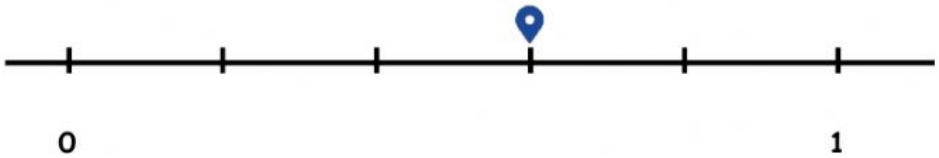

$\frac{\square}{\square}$

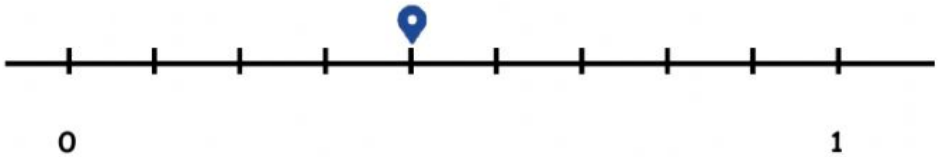

$\frac{\square}{\square}$

LIVEWORKSHEETS