Ejercicio de Matemática

Valor: /40

Familia del 40.

1.

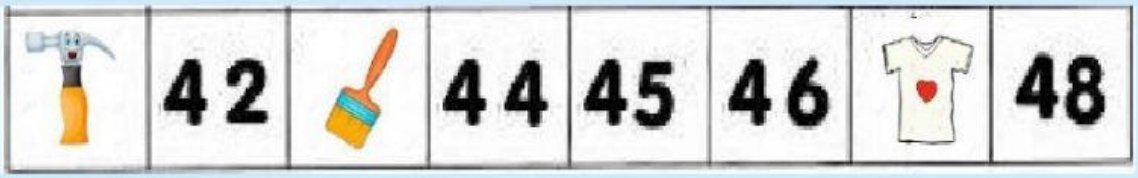

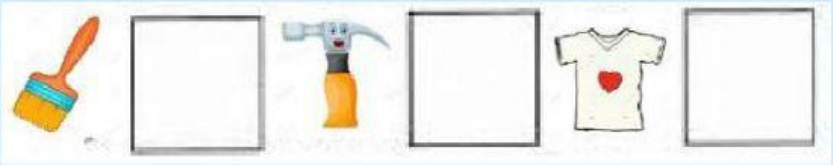

Descubre el número que hace falta y escribe. 3 puntos

LIVEWORKSHEETS

10 puntos

3.

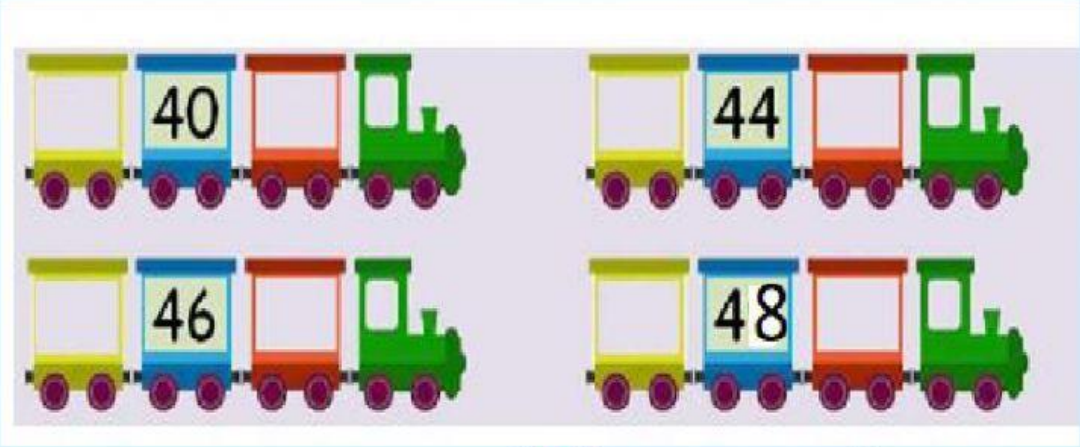

Escriba el número que va antes y después. 8 puntos.

4 Realiza las siguientes sumas.

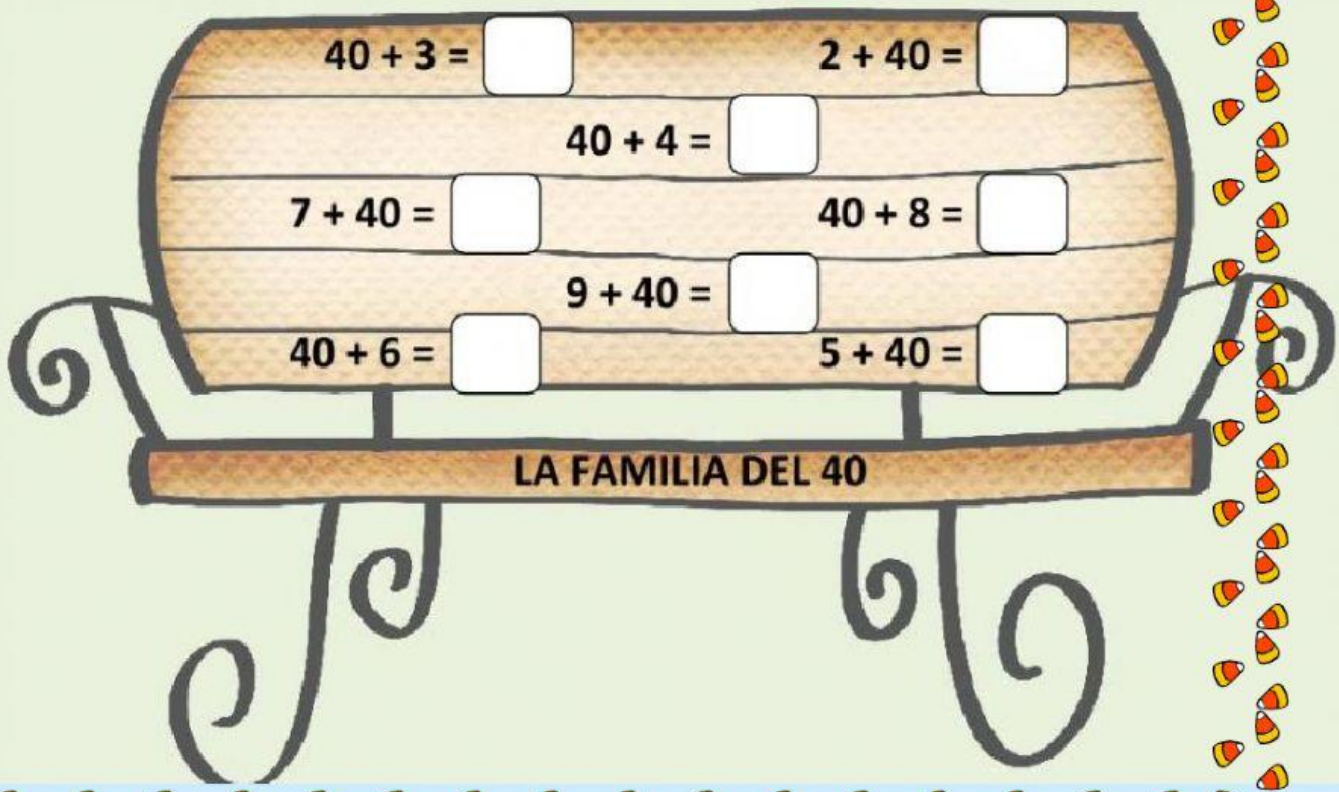

LIVEWORKSHEETS

4.

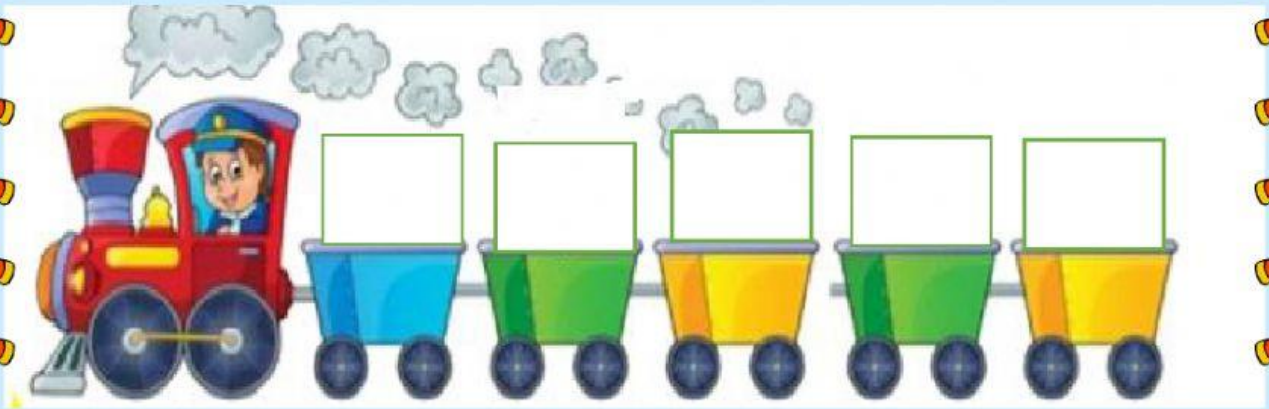

Escribe los números de mayor a menor. 5 puntos.

47 40 45 41 43

Marca el número de la familia del 40. 7 puntos

47 34 42 45 44 64 48 41 40

LIVEWORKSHEETS

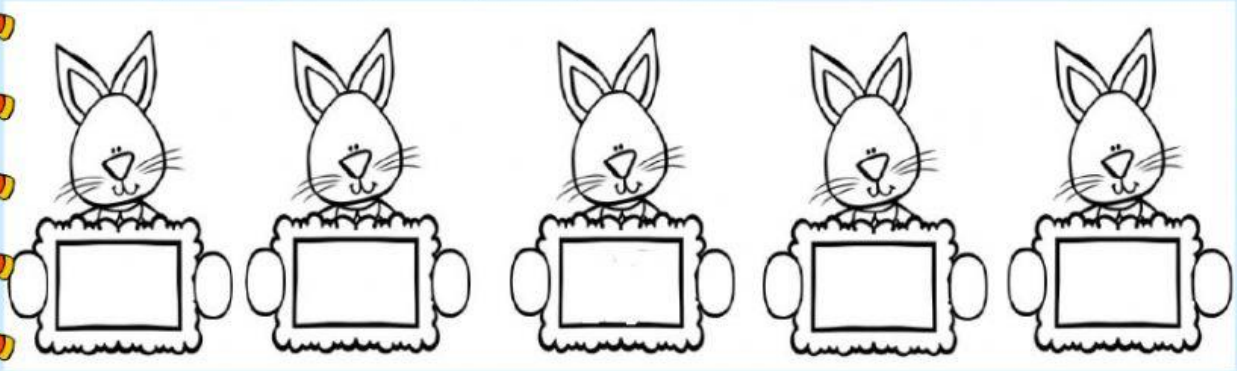

Escribe los números de menor a mayor. 5 puntos

48 45 47 49 46

5.

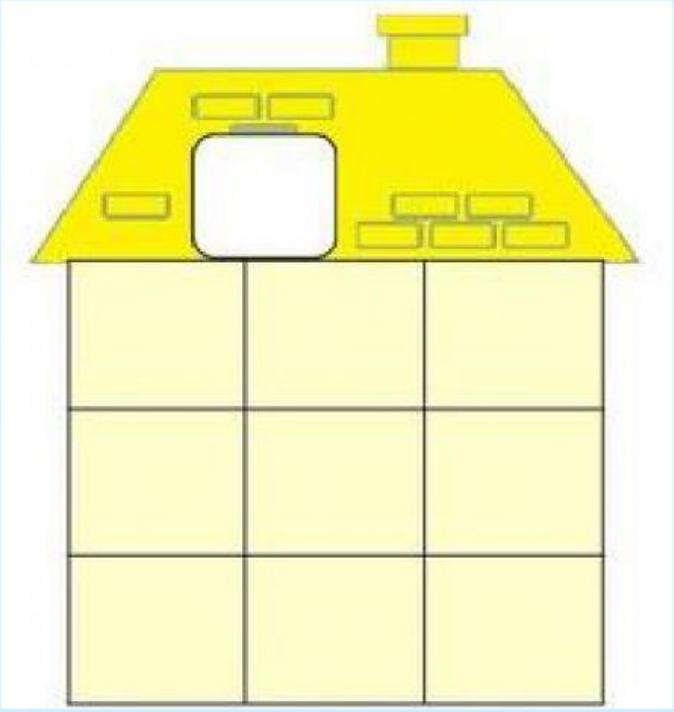

Dictado. 9 puntos

LIVEWORKSHEETS

LIVEWORKSHEETS