CHỦ ĐỀ 10. THỂ TÍCH CỦA HÌNH HỘP

Đề bài. Tính thể tích của mỗi hình sau:

STT	Đề bài	Đáp án (không cần ghi đơn vị)
1)	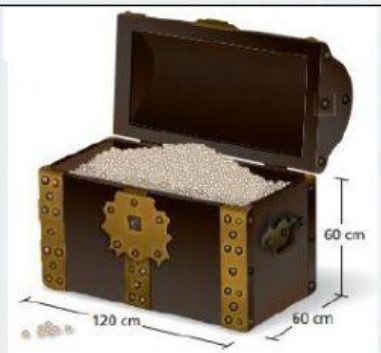	----------
2)	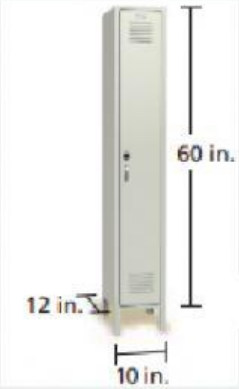	----------
3)	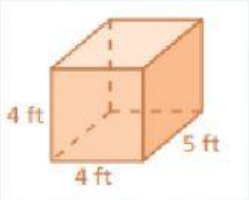	----------
4)	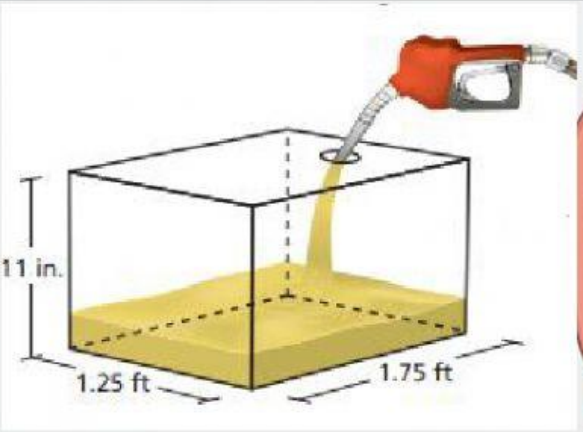	(Thể tích khi đầy bình) ----------