Name:

Mixed Coins Count

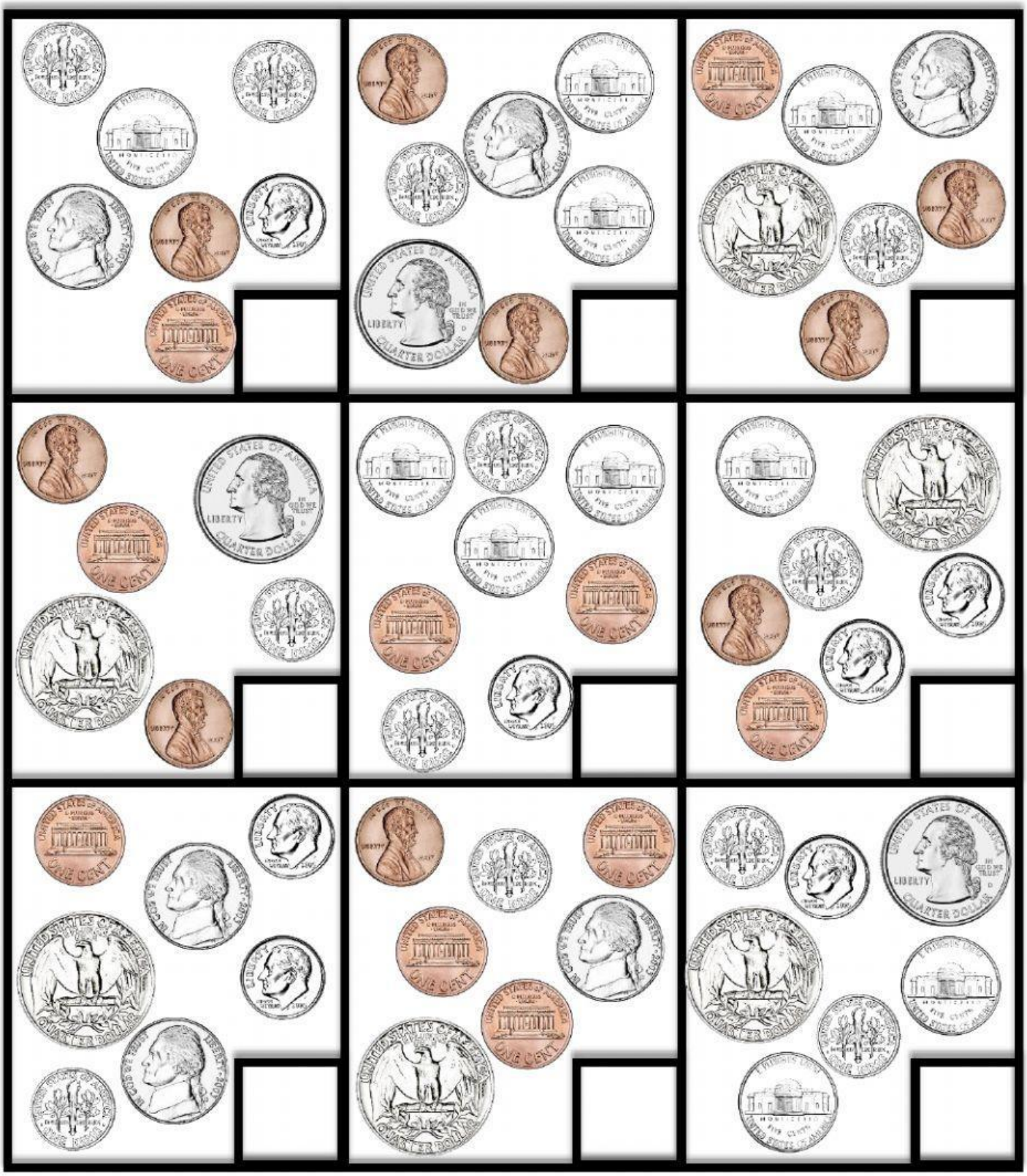

Find the value of the coins.