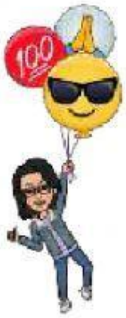

CLASIFICACIÓN DE TRIÁNGULOS POR EL TIPO DE LADOS

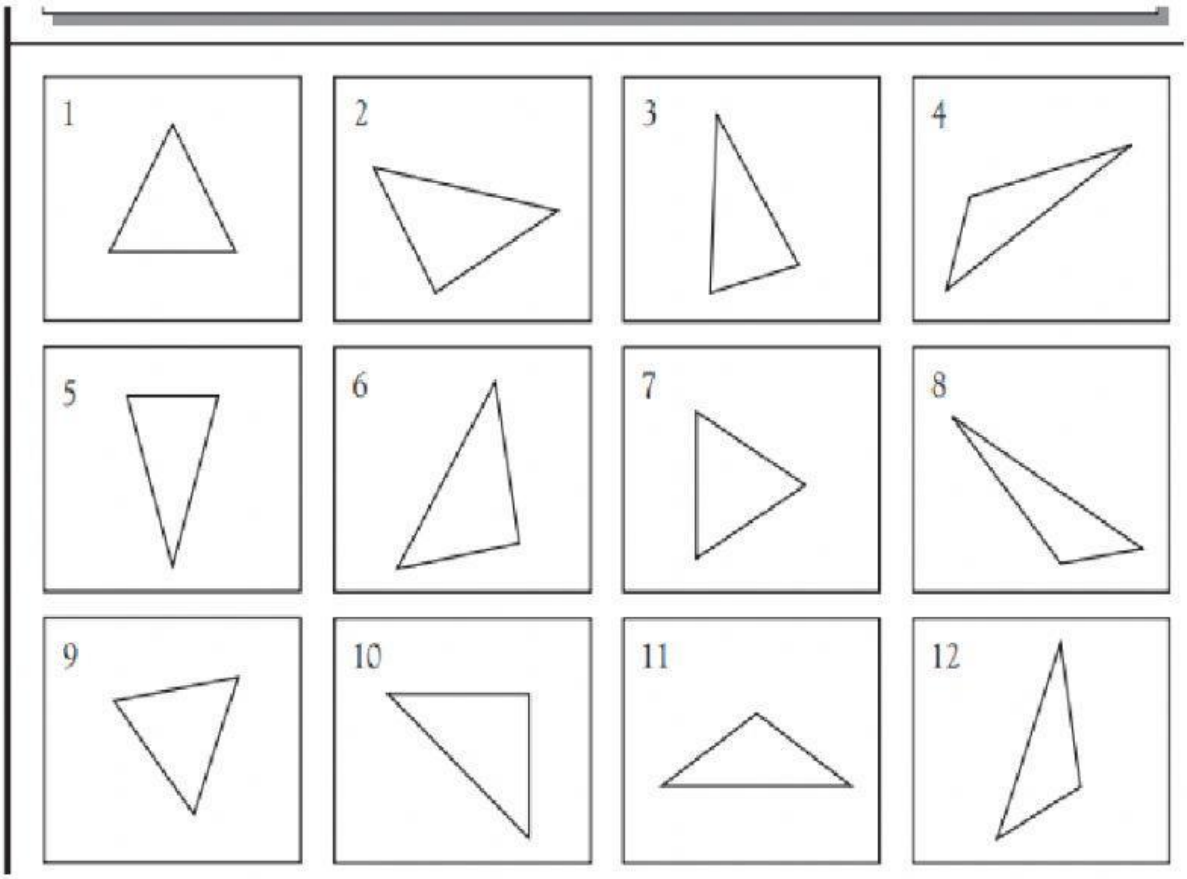

COLOCA DEBAJO DE CADA TRIÁNGULO: EQUILÁTERO, ESCALENO O ISÓSCELES, SEGÚN SEA EL NOMBRE DEL TRIÁNGULO