MEDIDAS DE CAPACIDAD

Ordena los recipientes del más pequeño al más grande.

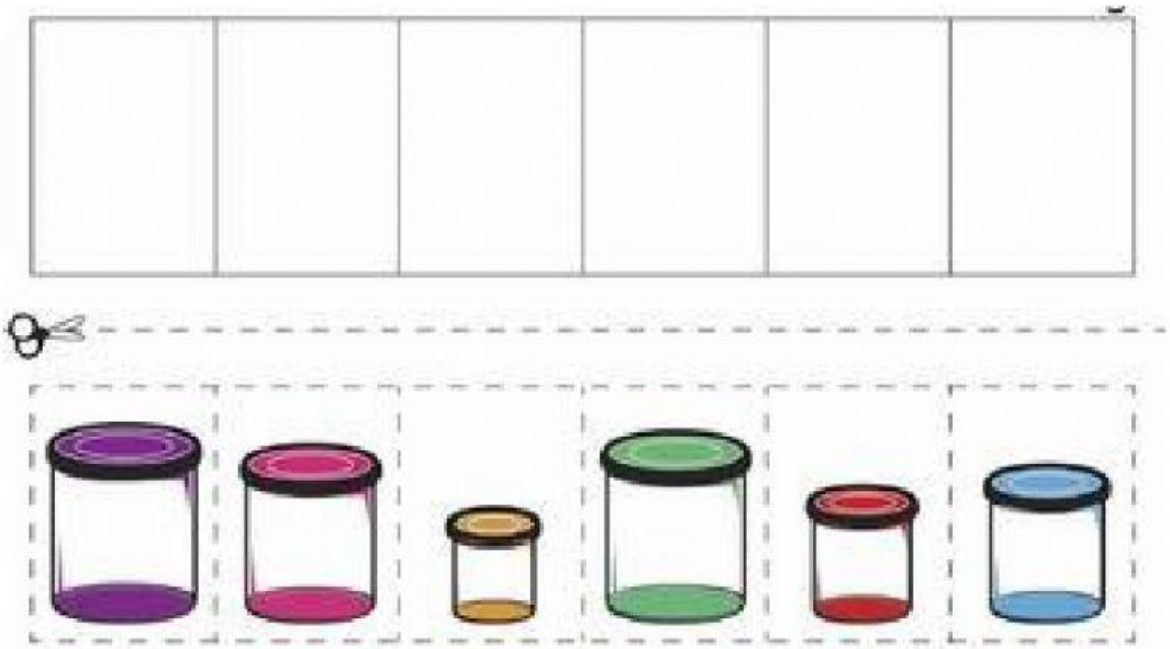

Ordena del más grande al más pequeño.

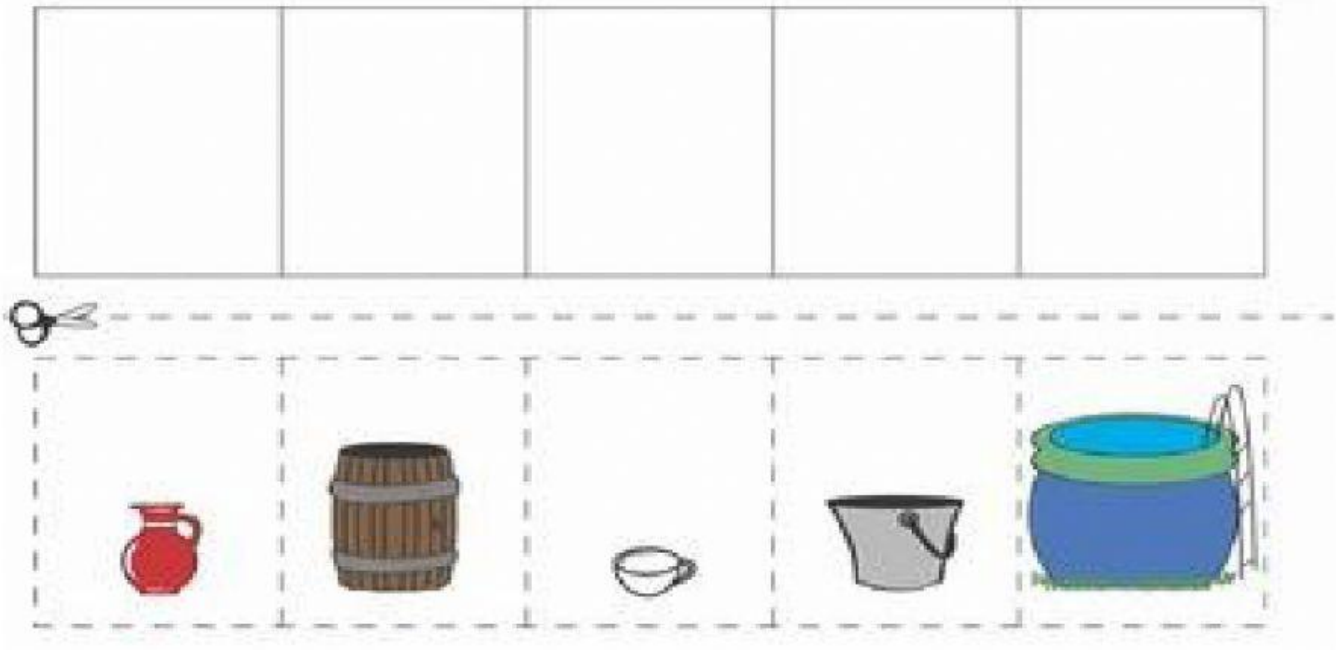

Selecciona los objetos que tienen mayor capacidad.

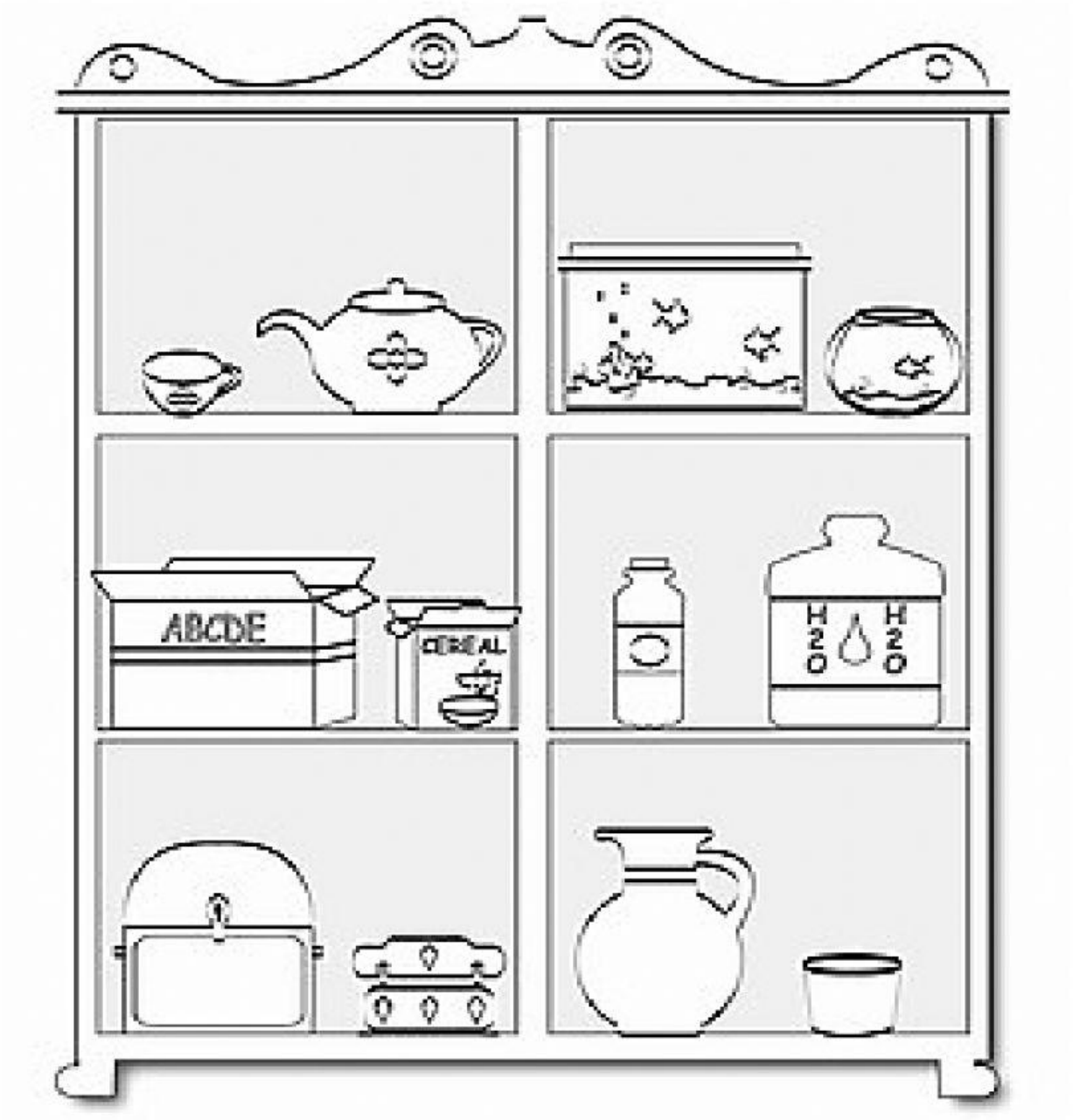

LA CAPACIDAD

Escribe tú 4 cosas que no tengan capacidad:

---------- ----------

---------- ----------

Escribe tú 4 cosas que sí tengan capacidad:

---------- ----------

---------- ----------

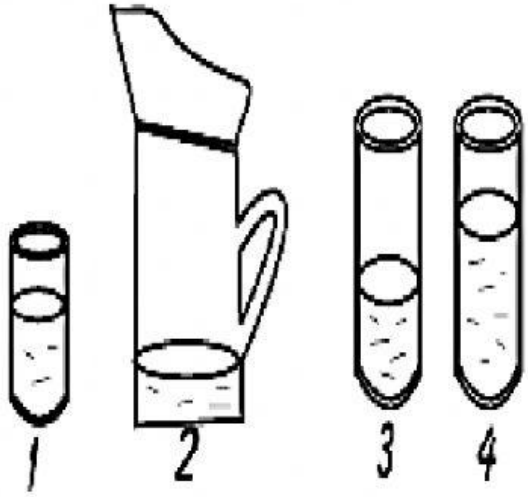

Observa estos recipientes y completa :

- El recipiente de mayor capacidad es el nº .....

- El recipiente de menor capacidad es el nº .....

- ¿ Tienen la misma capacidad los recipientes nº 3 y nº 4 ? .....

¿ Por qué ? .....