Lee con atención y resuelve el ejercicio

Carlos vende helados, por cada helado que vende obsequia al comprador 4 caramelos.

Tomando en cuenta esta información completa la siguiente tabla con la cantidad de caramelos que obsequia en cada caso:

HELADOS	CARAMELOS
1	4
3	
	20
9	
11	
	52
15	
	80